1.

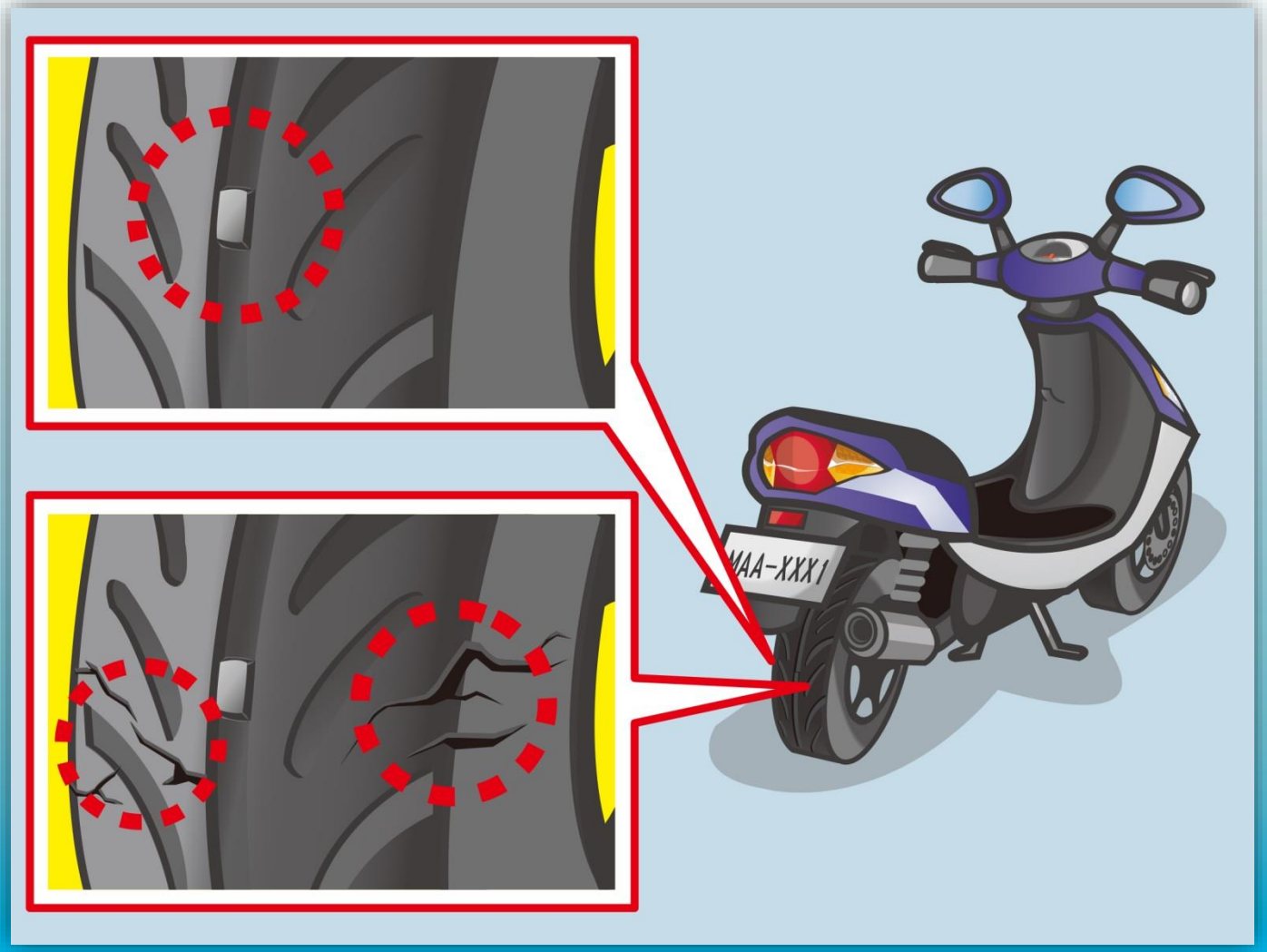

依據圖示，行車前的輪胎檢查內容為何？

（1）檢查輪胎是否有低於磨耗指示平台。
（2）檢查輪胎外觀是否龜裂、損傷 。
（3）以上皆是。

答案：3

2.

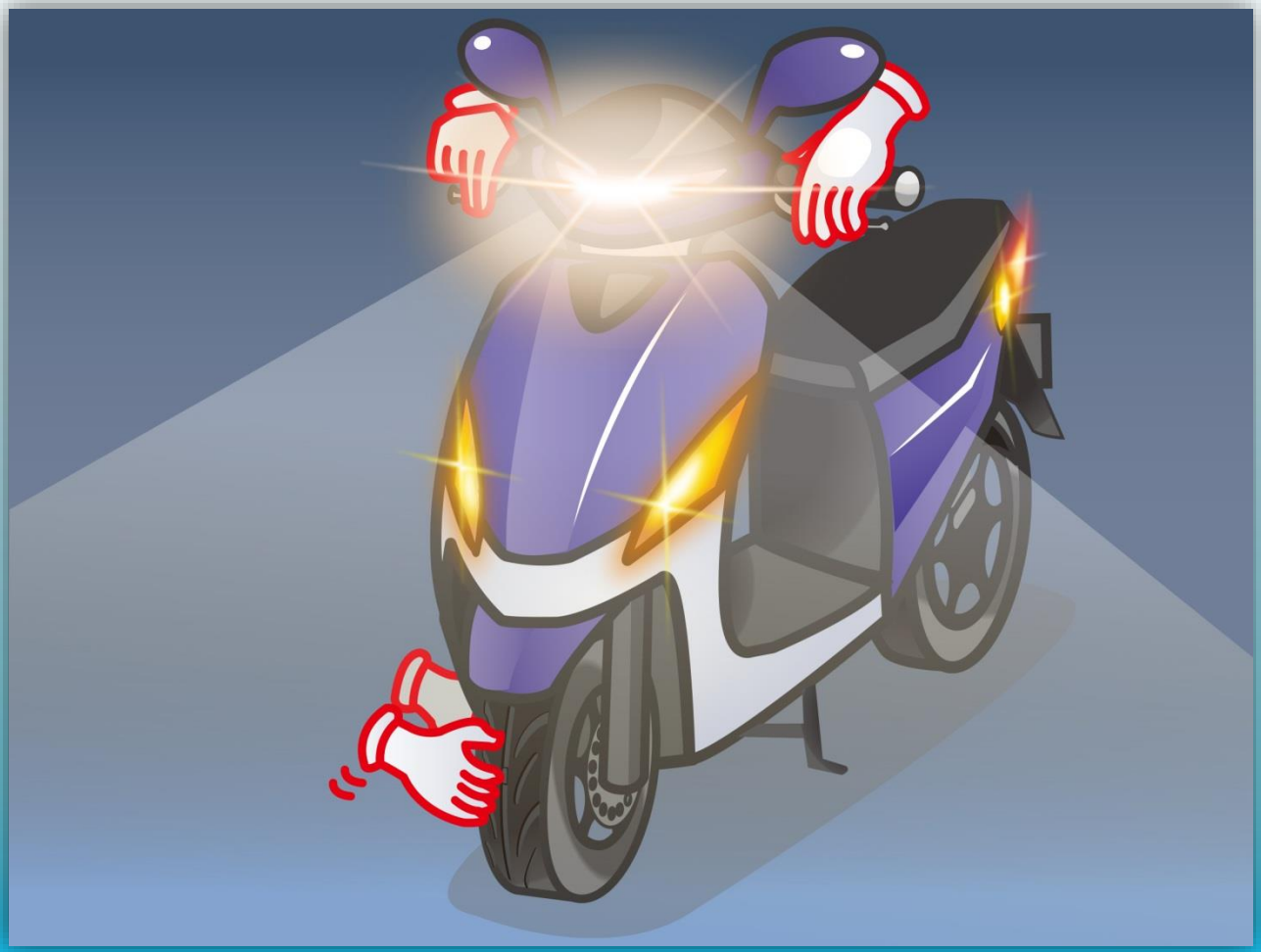

機車駕駛人於騎乘機車前應做那些檢查？

（1）行車前，應檢查輪胎、燈光、喇叭、煞車及油料，以確保行車安全。
（2）不需要檢查，以免浪費時間。
（3）長途行車才要檢查，短程行車無須檢查。

答案：1

3.

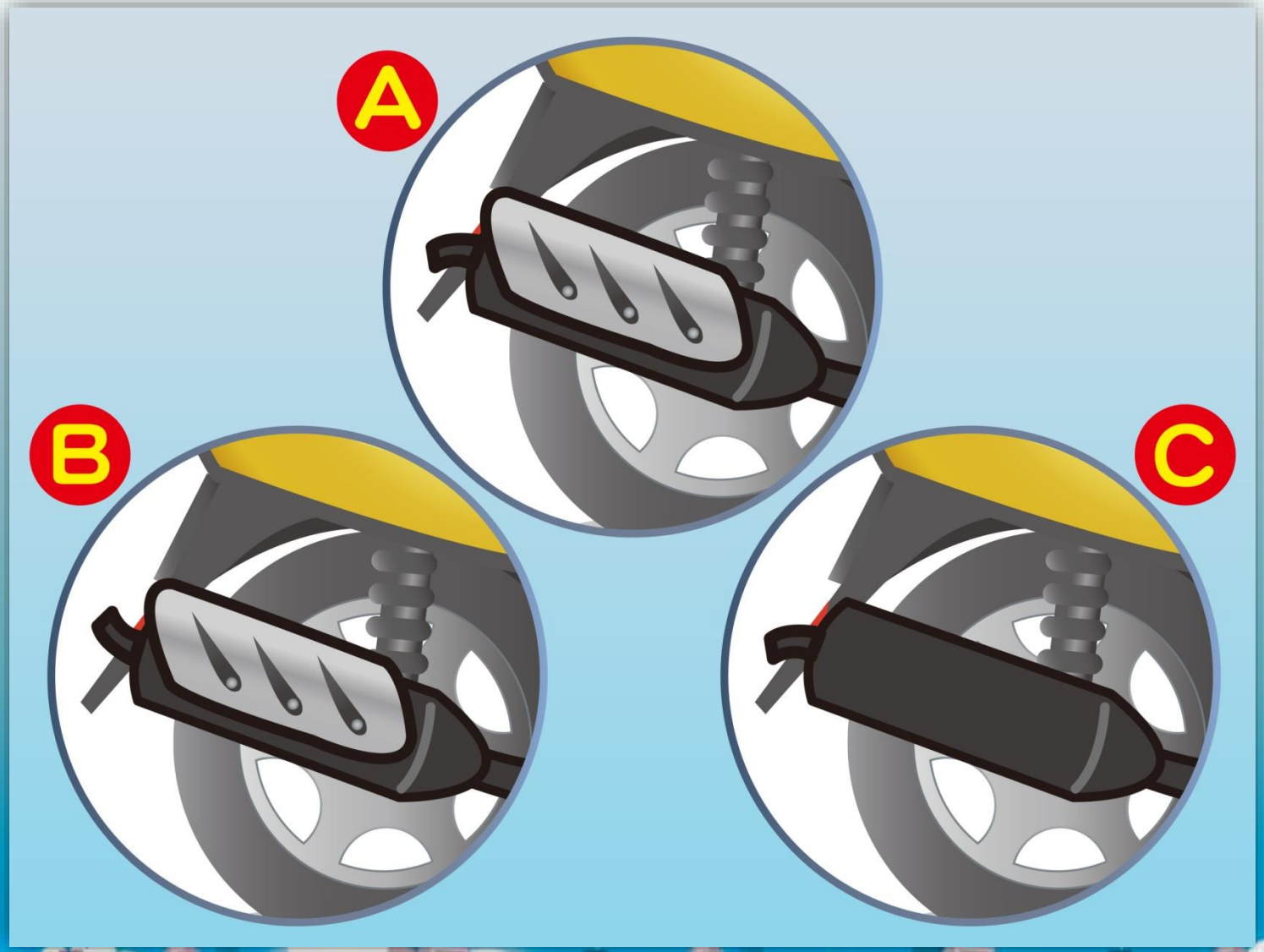

機車排氣管的設備何者正確？

（1）A　（2）B　（3）C

答案：1

4.

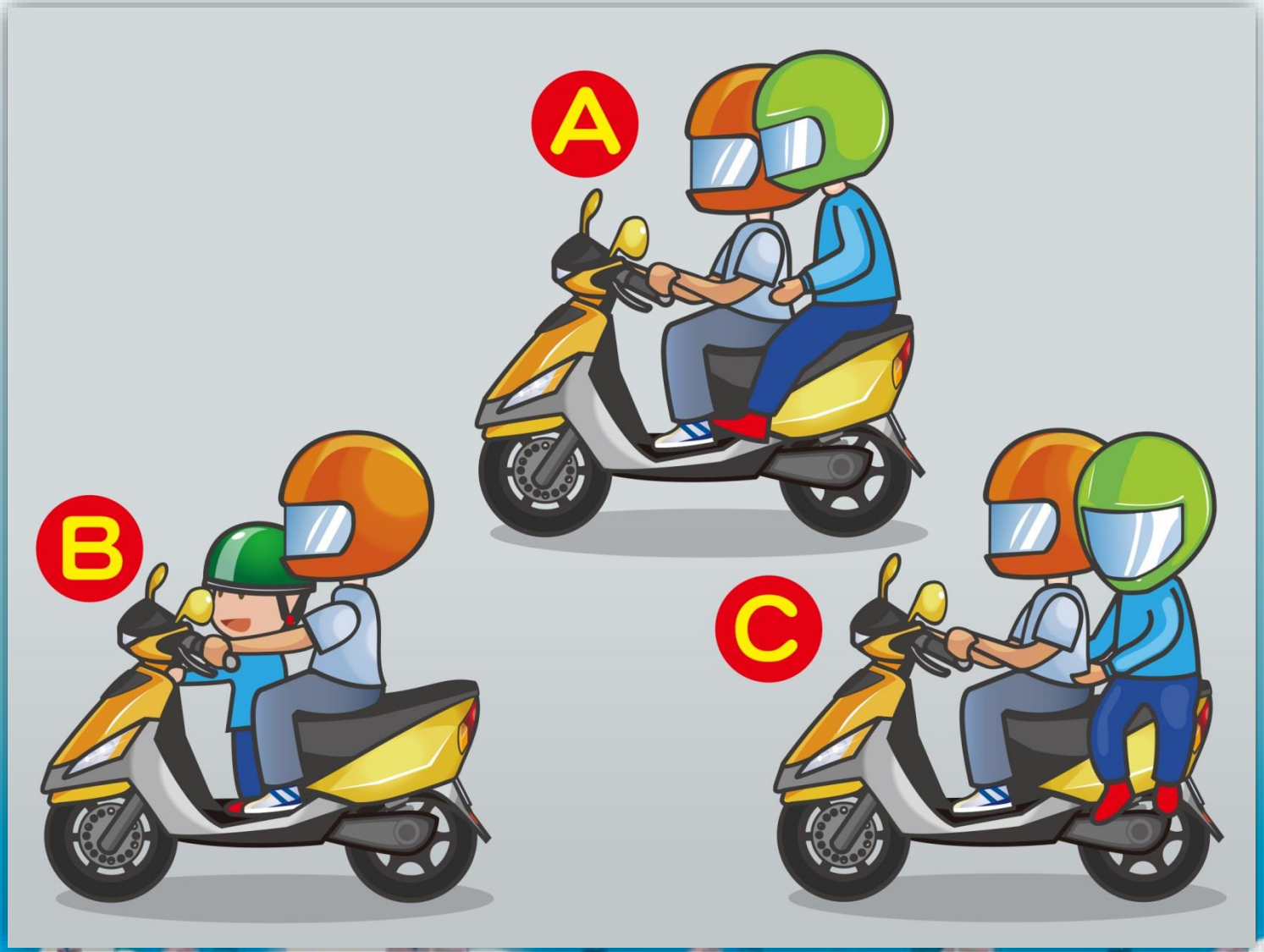

依據圖示，何者為正確之乘坐方式？

(1)A　(2)B　(3)C

答案：1

5.

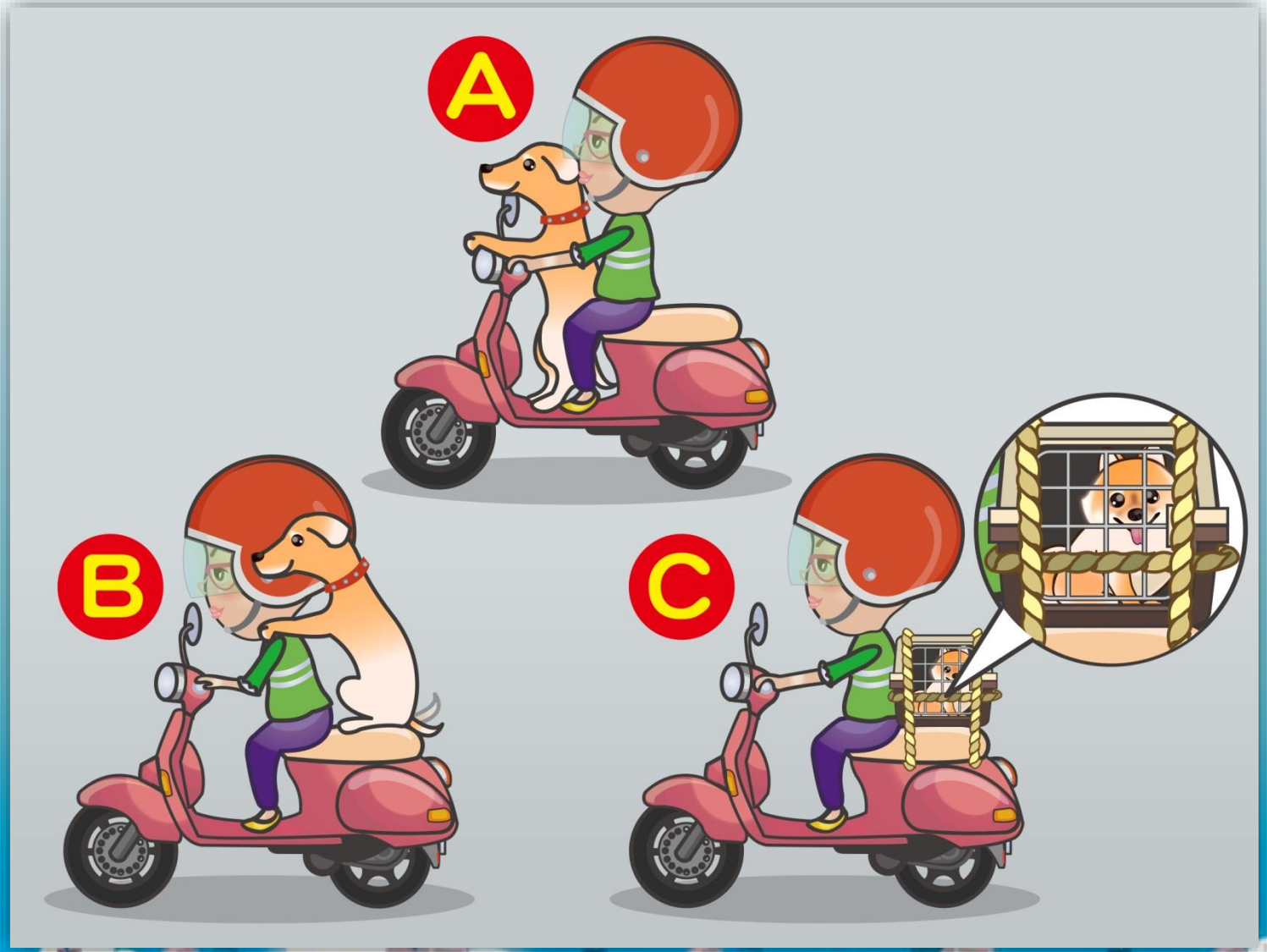

依據圖示，何者為安全載運寵物的方式？

(1)A　(2)B　(3)C

答案：3

6.

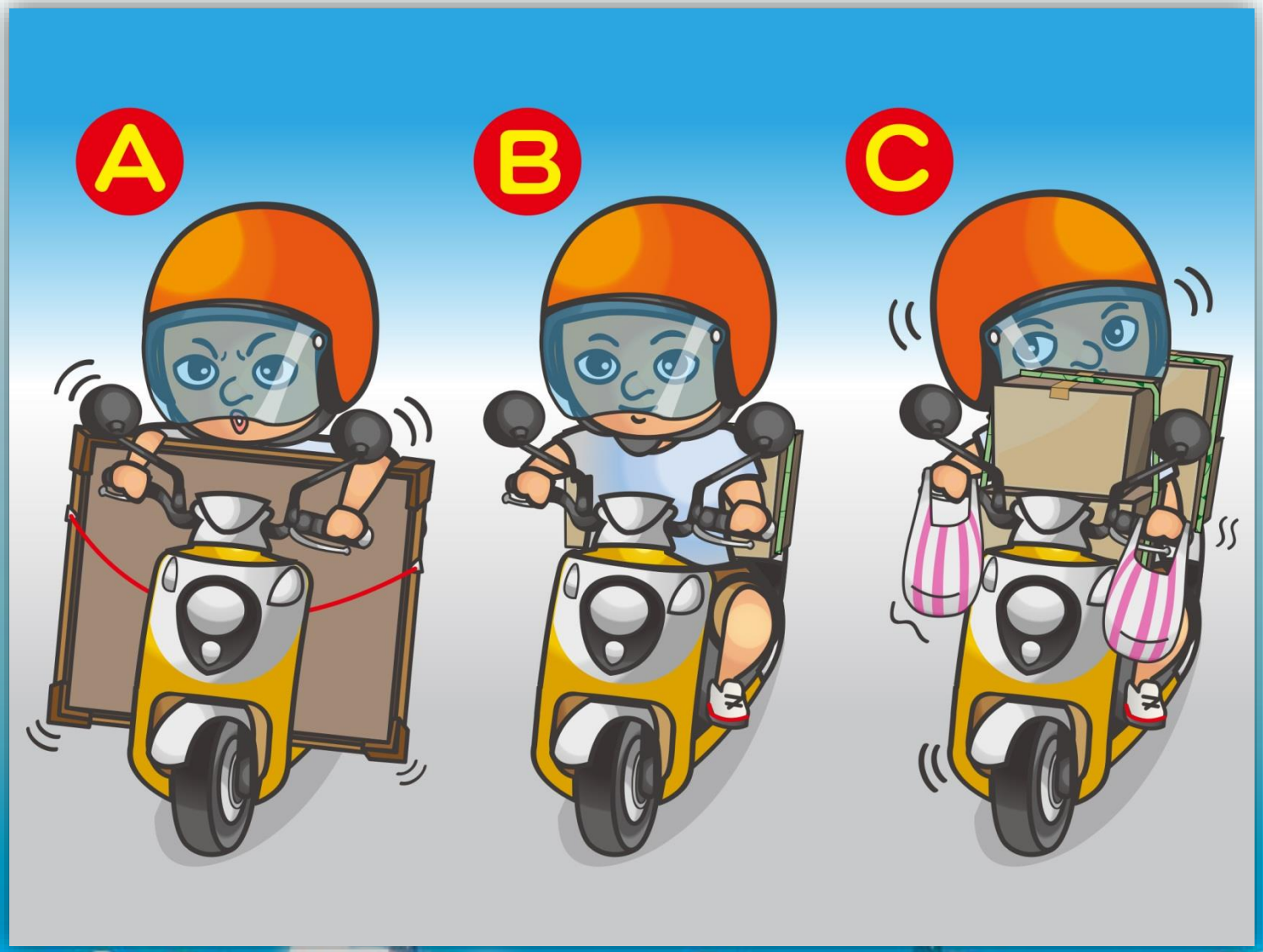

圖中何者為安全載運貨物的方式？

(1)A　(2)B　(3)C

答案：2

7.

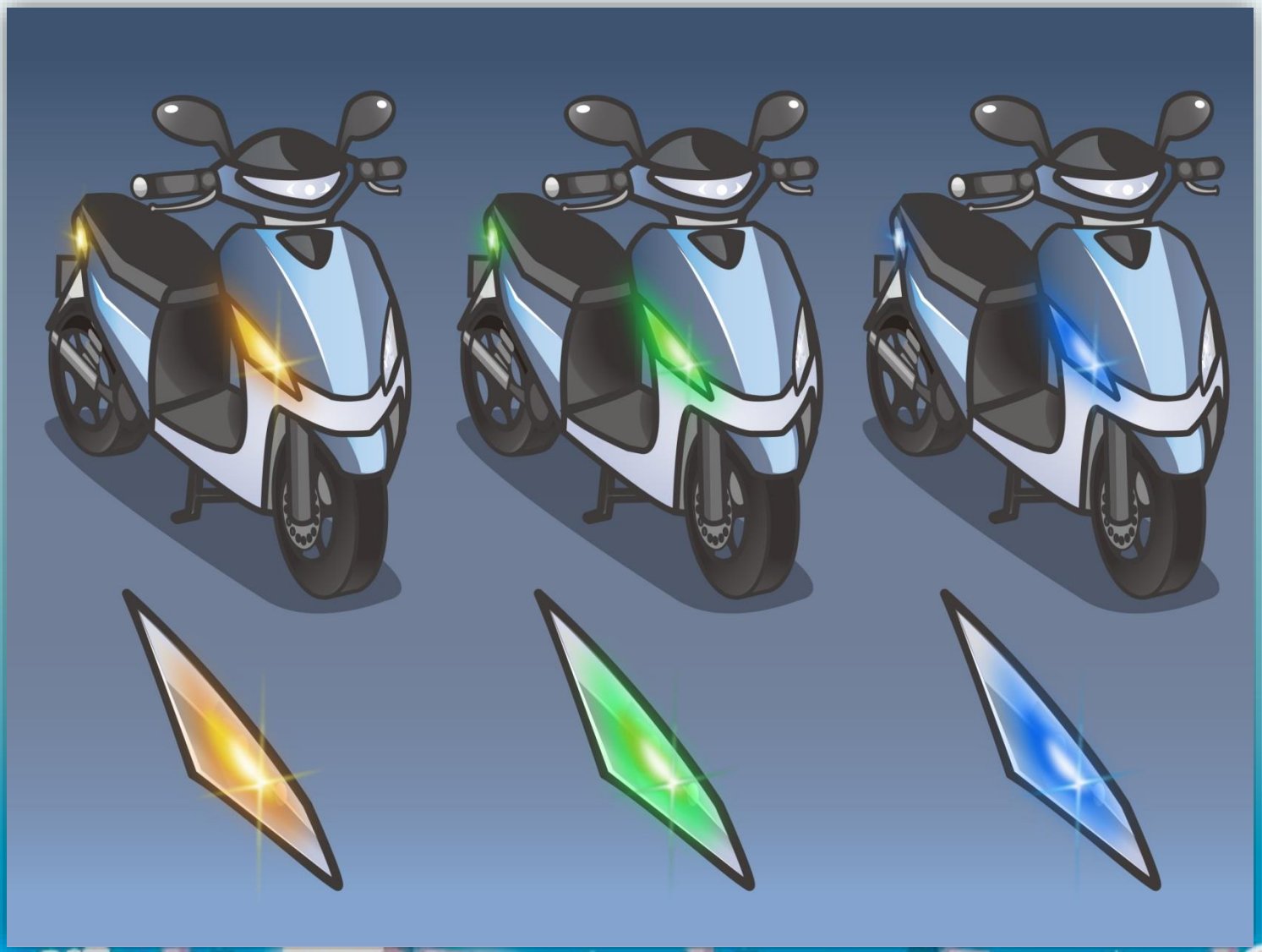

依據圖示，方向燈的顏色，何者正確？

（1）橙色　（2）綠色　（3）藍色

答案：1

8.

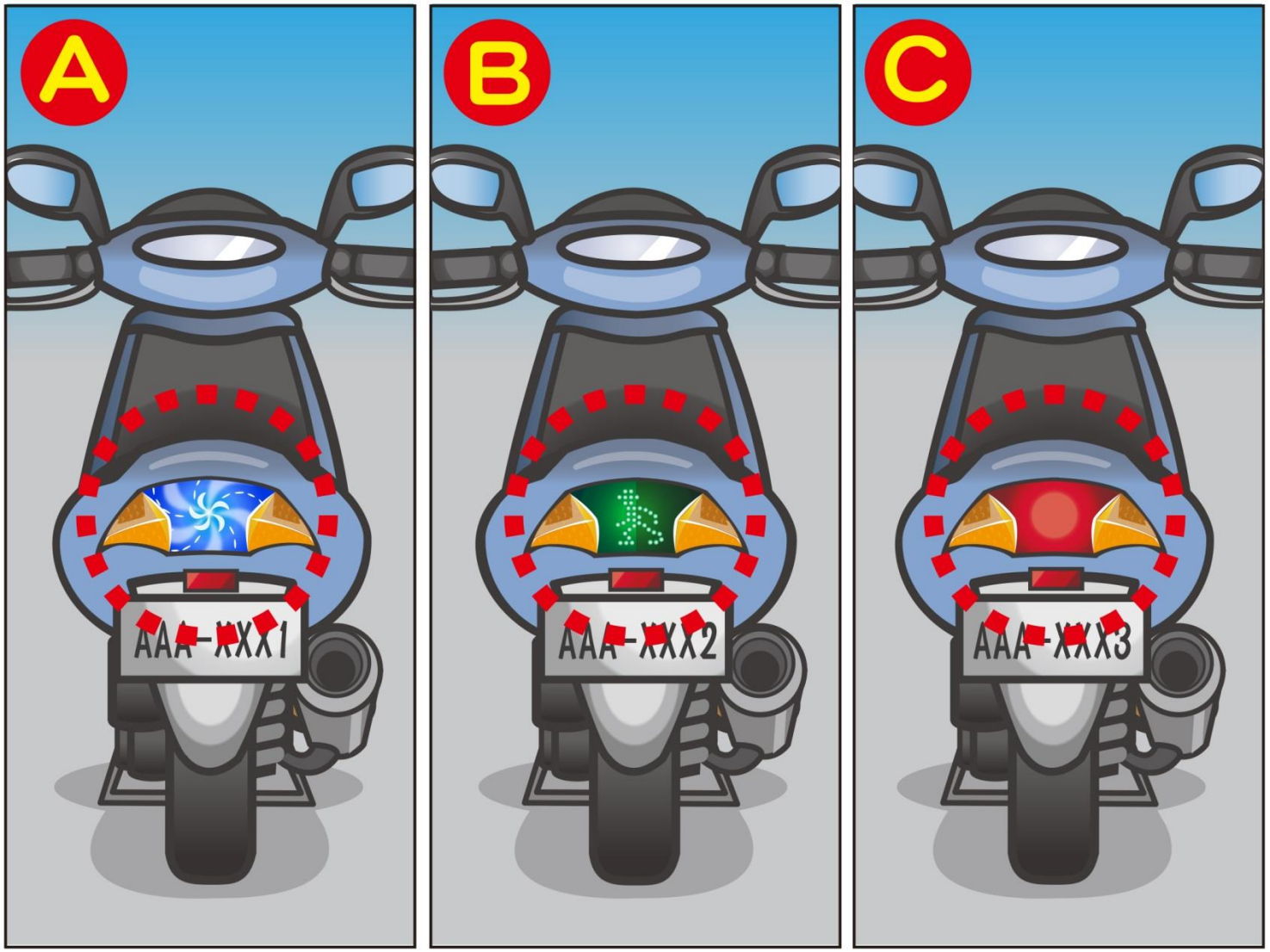

依據圖示，哪輛機車尾燈的燈光符合規定？

（1）A　（2）B　（3）C

答案：3

9.

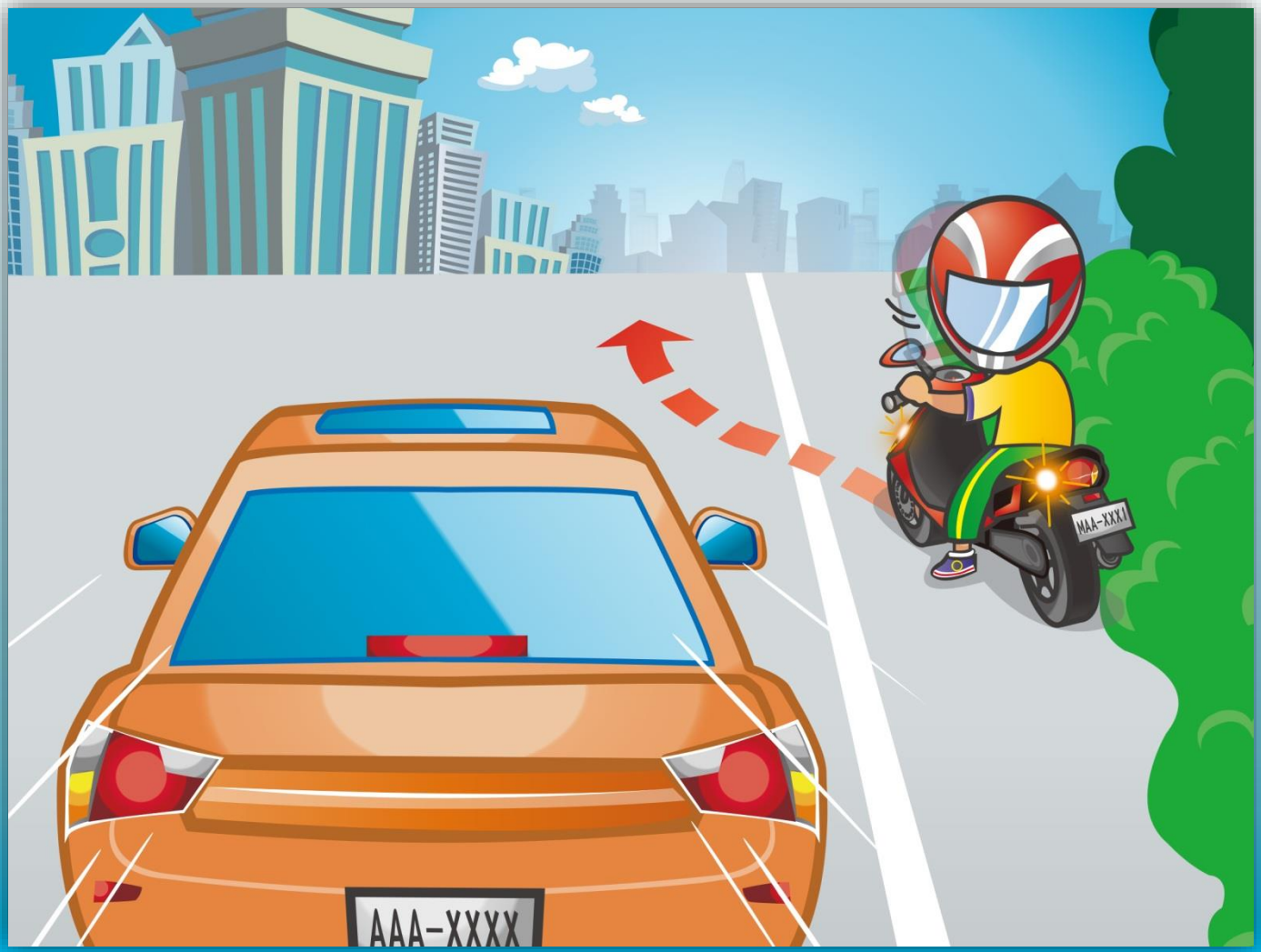

依據圖示，機車駕駛人應如何起駛才正確？

（1）從照後鏡察看無來車即可起駛。
（2）顯示方向燈後即可起駛。
（3）顯示方向燈並擺頭察看前、後方，確認無行人及車輛後起駛。

答案：3

10.依據圖示，機車駕駛人停車位置，何者正確？

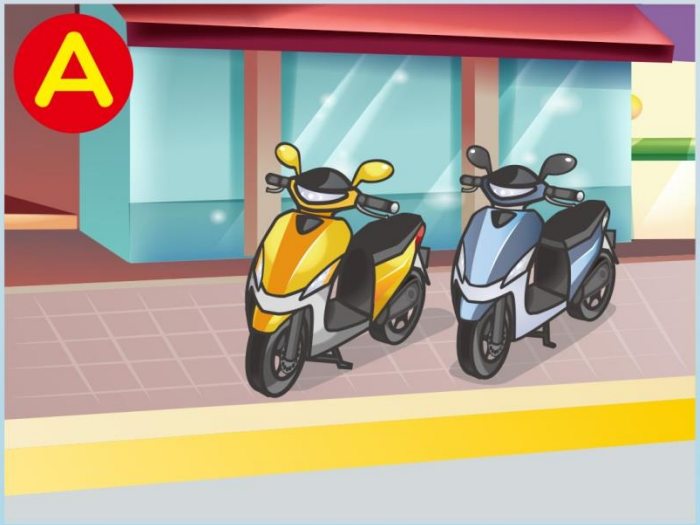

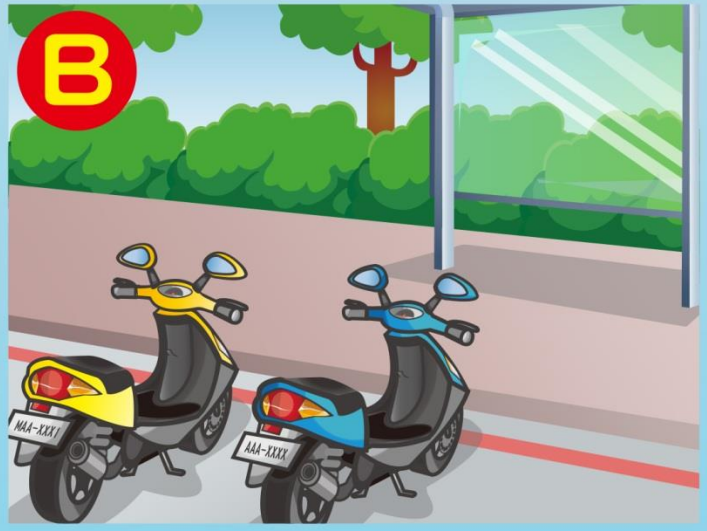

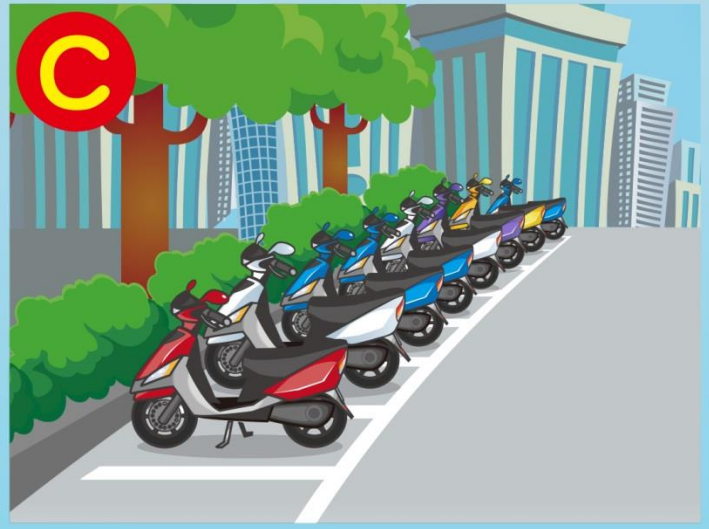

(1)A　(2)B　(3)C

答案：3

11.

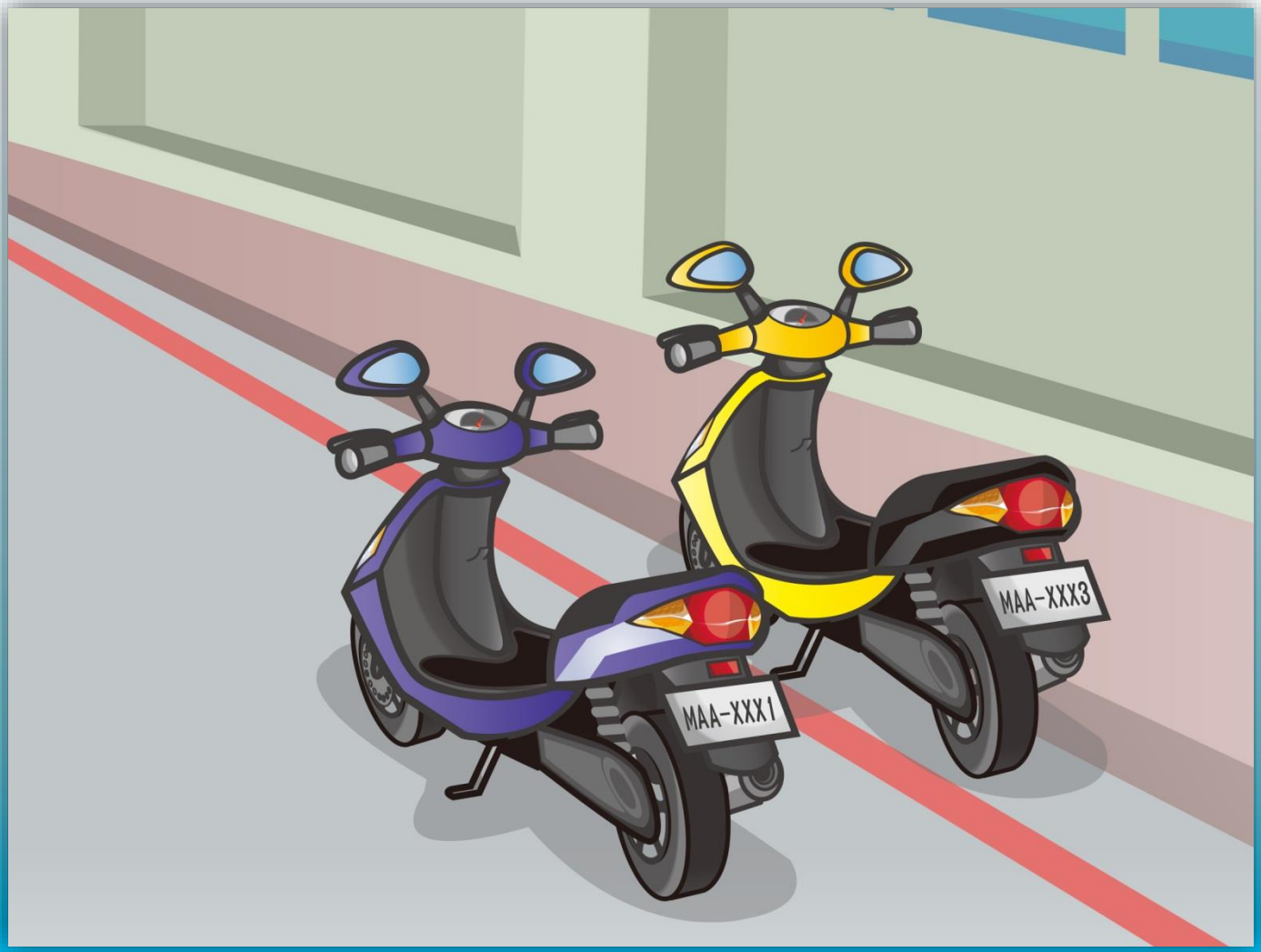

依據圖示，機車停放位置下列敘述何者正確？

（1）沒有壓到紅線就不算違規停車。
（2）禁止臨時停車標線之左、右道路範圍內均不得停車。
（3）只要不影響交通，可以暫停一下，不會受罰。

答案：2

12.

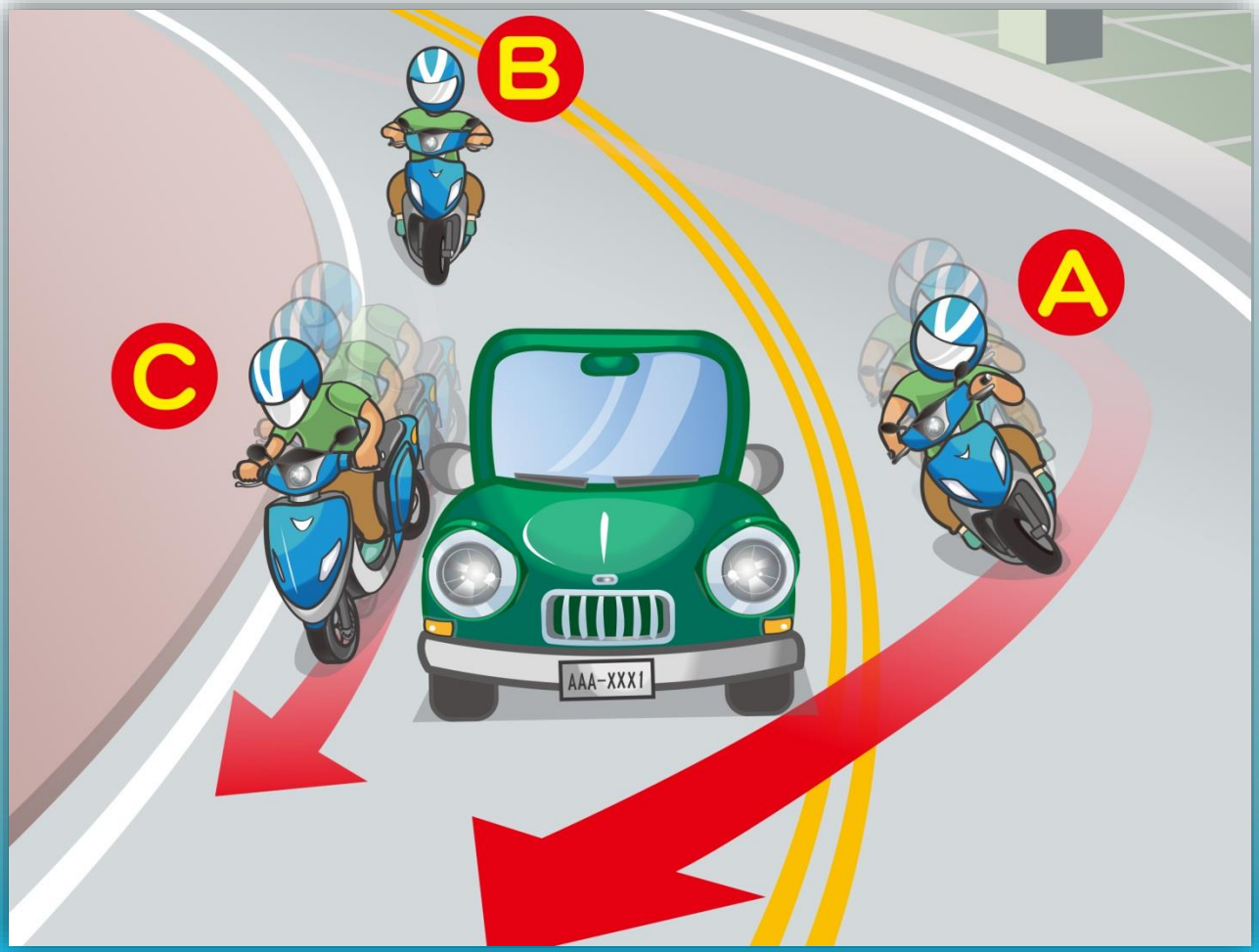

依據圖示，機車駕駛人行經彎道，何者行為正確？

（1）A駕駛人跨越道路中央雙黃線，加速超車。
（2）B駕駛人減速慢行，不超車，避免車速過快衝入對向車道。
（3）C駕駛人在前車右側加速超車。

答案：2

13.

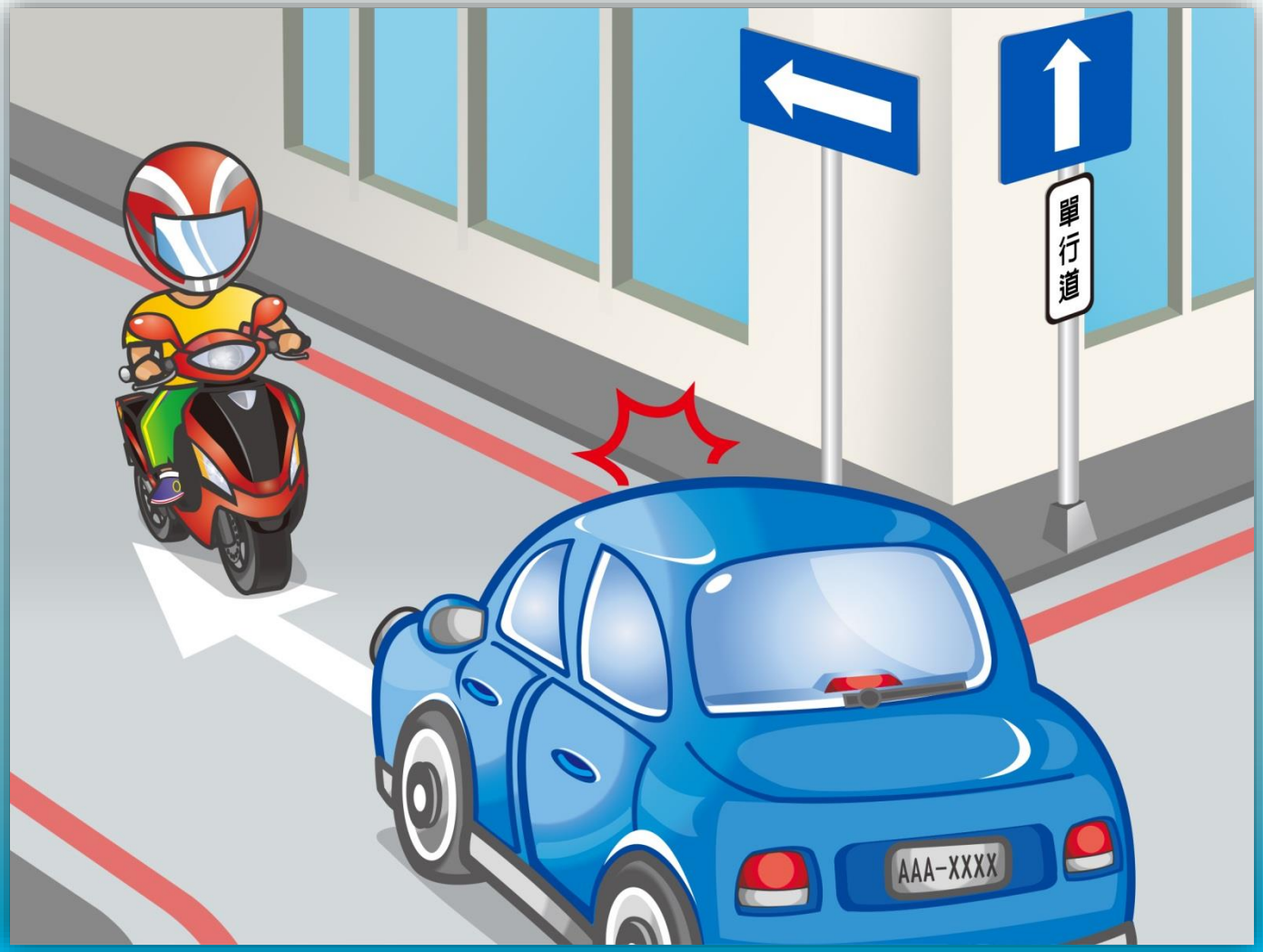

依據圖示中標誌，機車駕駛人違反什麼規定？

（1）行駛於快車道。
（2）未開啓頭燈。
（3）未依遵行之方向行駛。

答案：3

14.

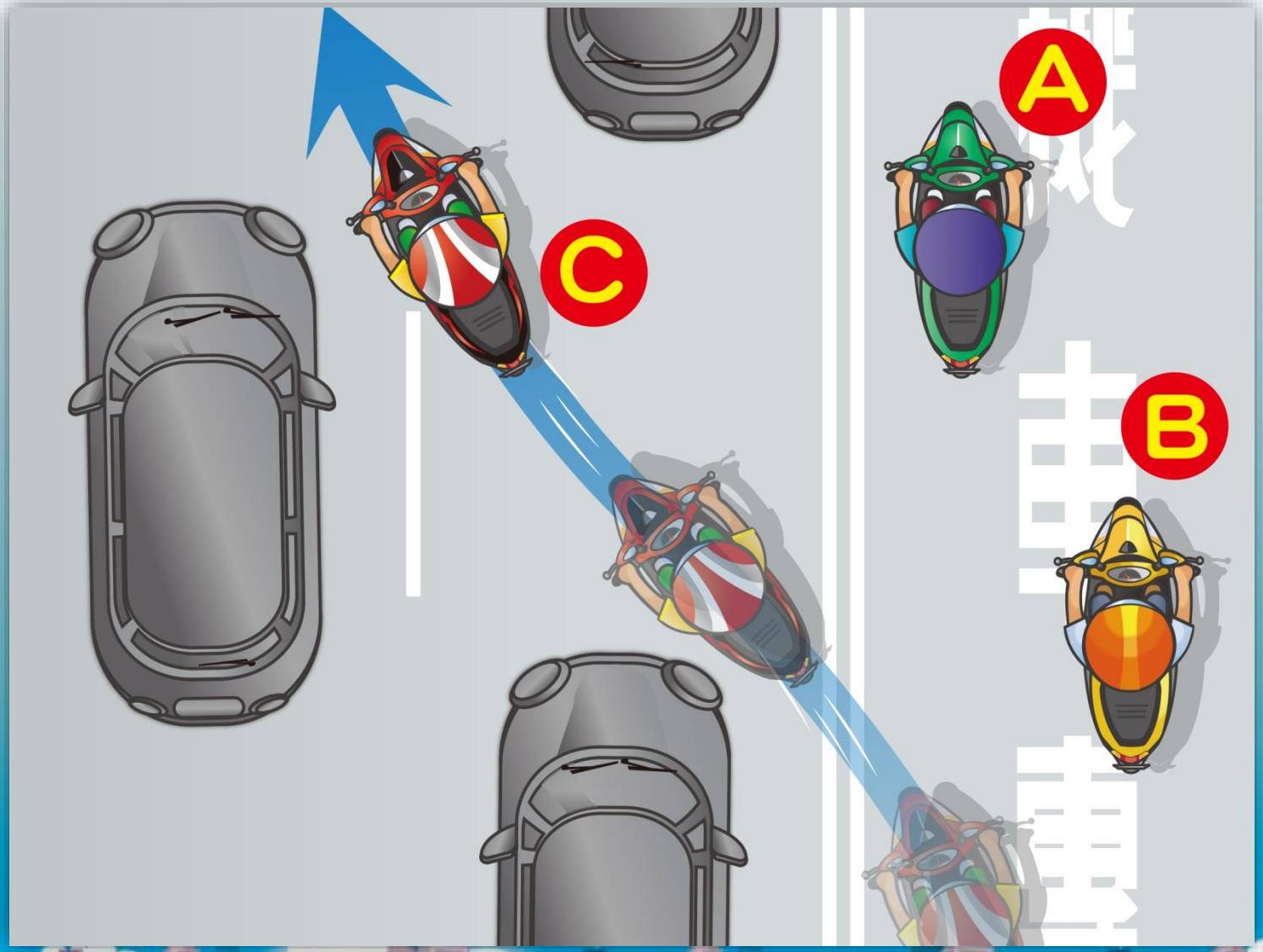

依據圖示，機車駕駛人的行駛方式何者錯誤？

(1)A　(2)B　(3)C

答案：3

15.

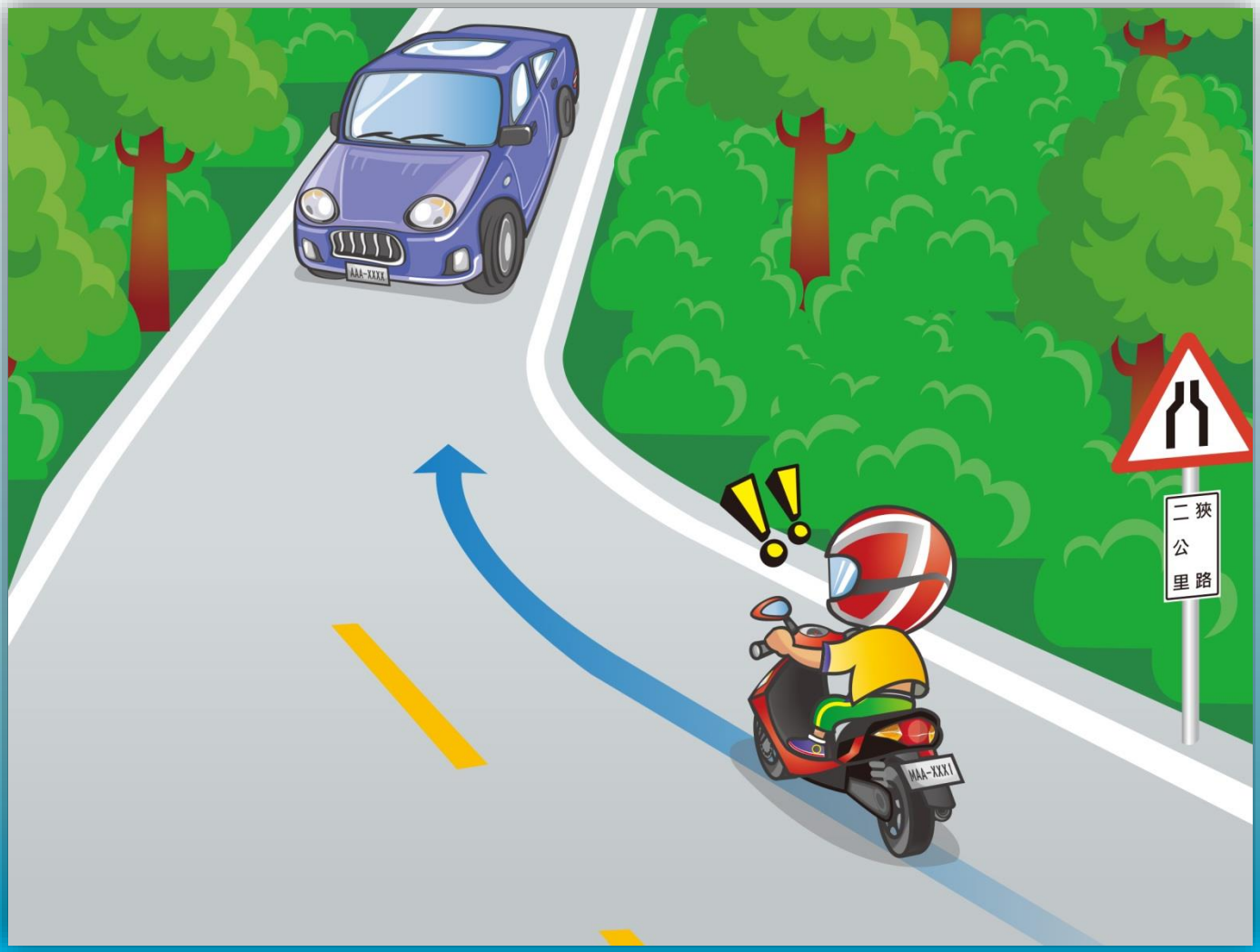

依據圖示，機車駕駛人應如何安全行駛？

（1）按鳴喇叭，使對方避讓。
（2）減速慢行，並做隨時停車之準備。
（3）搶先前進，使對方讓道。

答案：2

16.

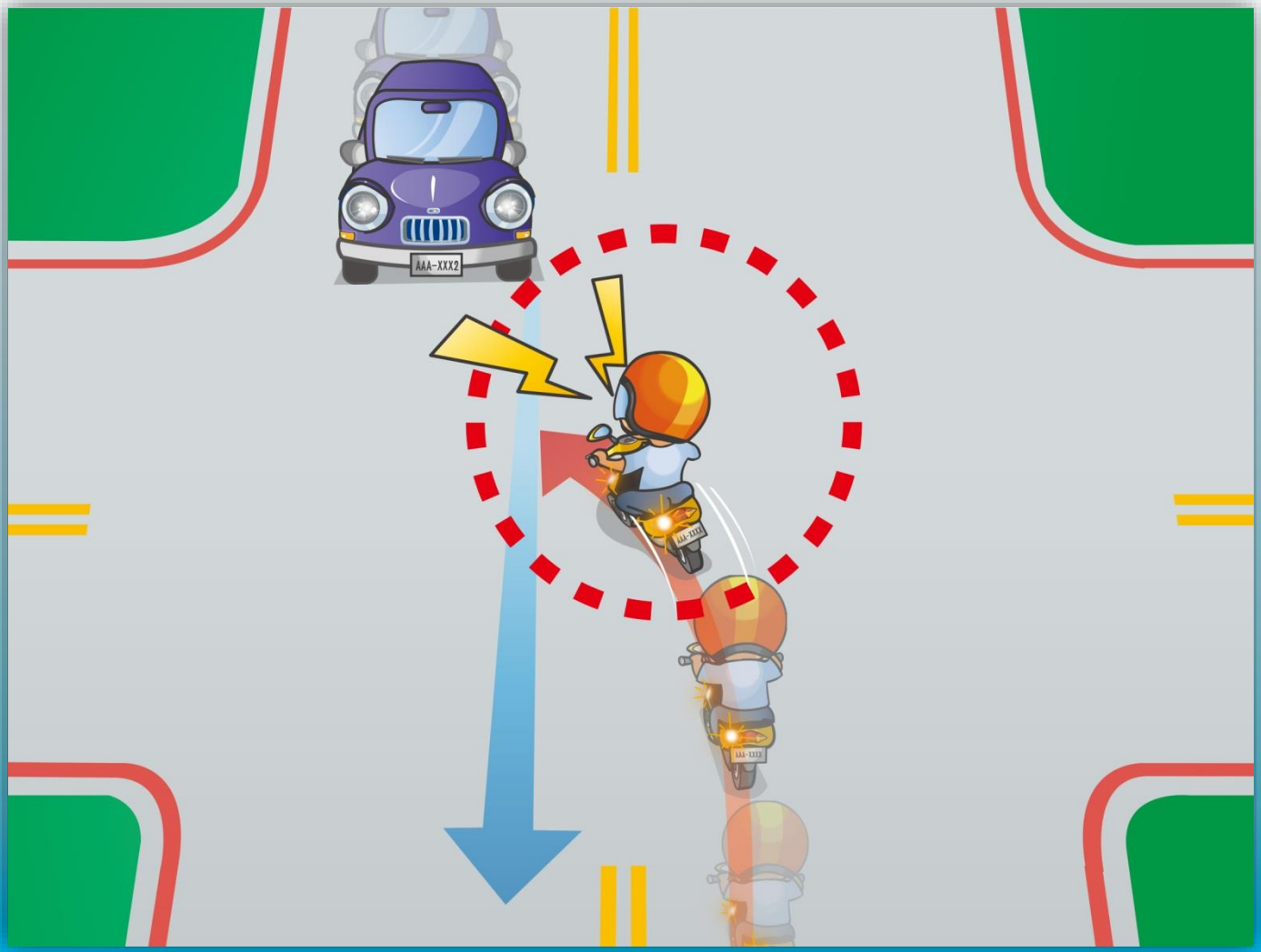

依據圖示，機車駕駛人的行為何者錯誤？

（1）猛按喇叭後直接搶先轉彎。
（2）轉彎車應禮讓直行車先行。
（3）轉彎前應減速慢行，並做隨時停車之準備。

答案：1

17.

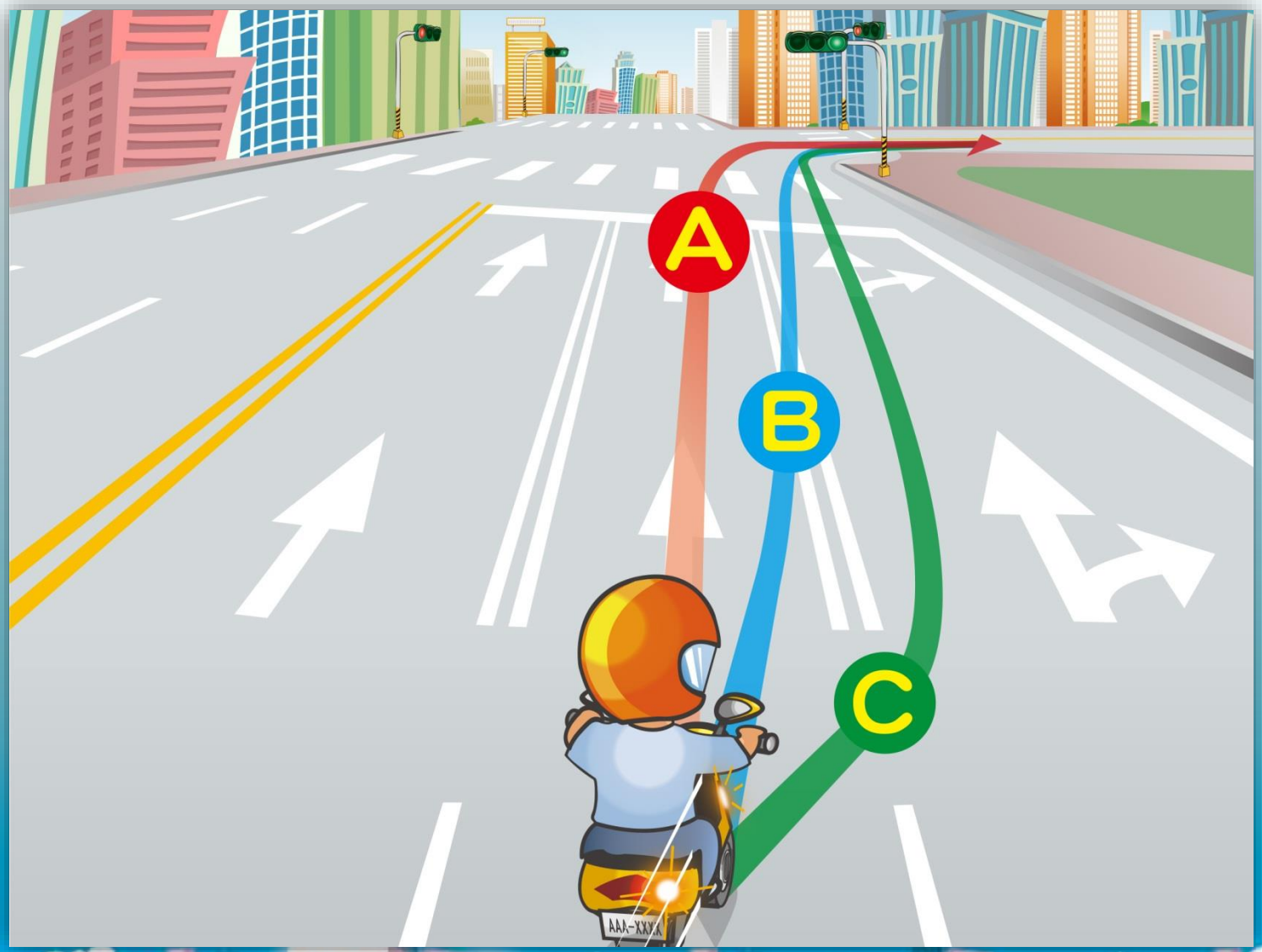

依據圖示，機車在前方路口欲右轉，應依哪條路線行駛？

(1)A　(2)B　(3)C

答案：3

18.

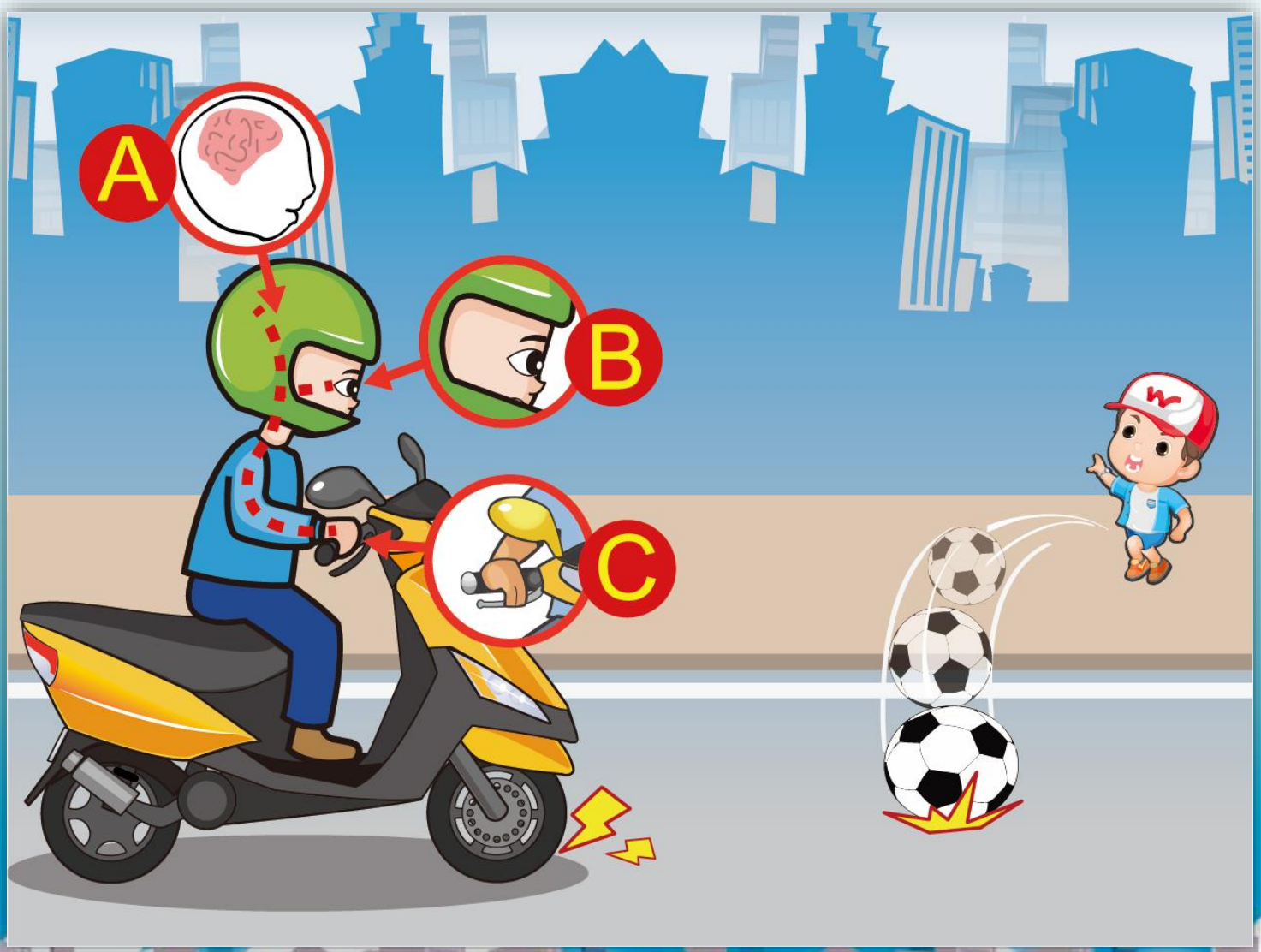

依據圖示，機車駕駛人遇障礙物煞車時，反應順序為何？

（1）A→B→C　（2）B→A→C　（3）C→B→A

答案：2

19.

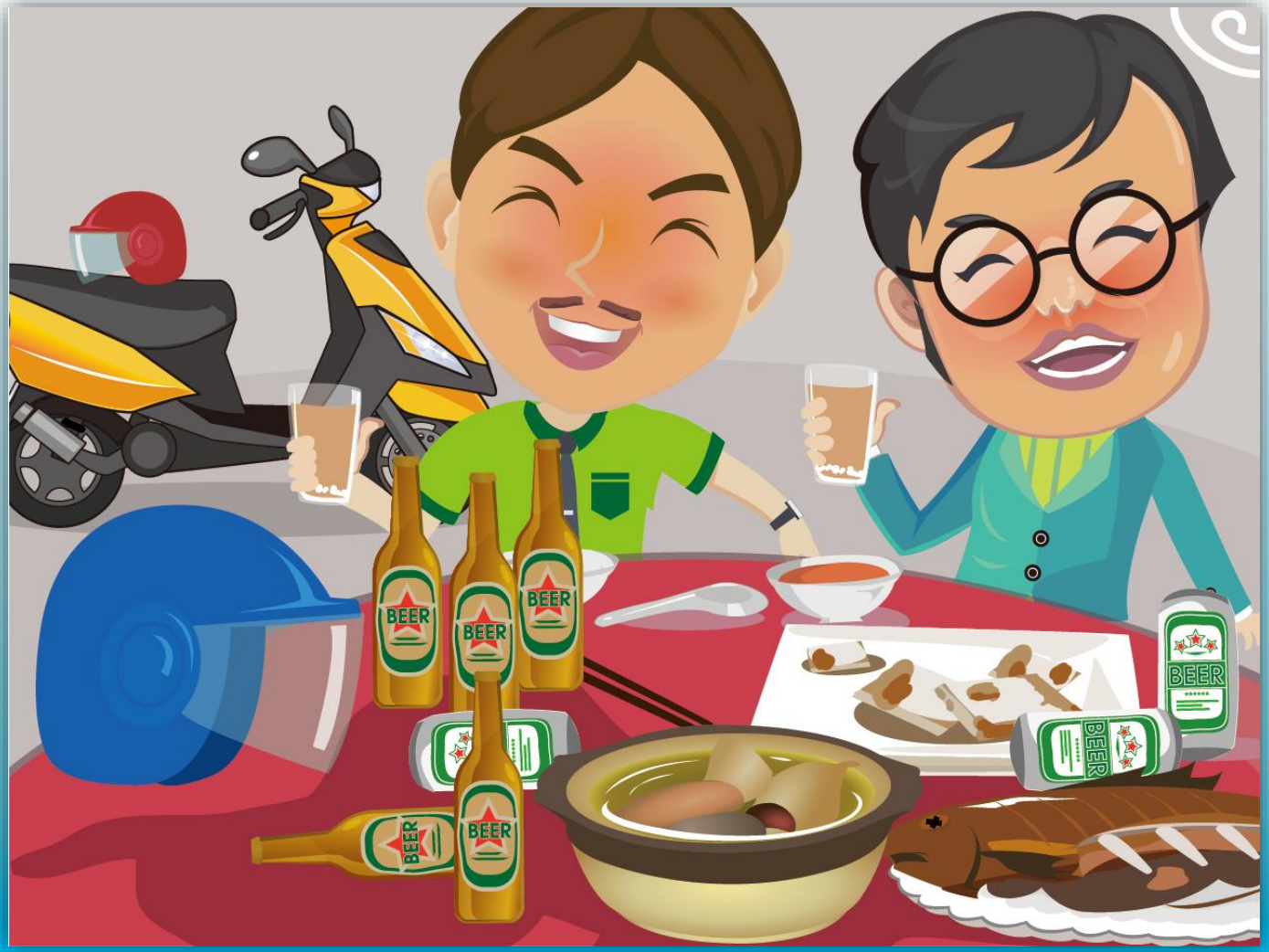

依據圖示，他們要回家，應該怎麼辦？

（1）搭乘大眾運輸工具或親友接送。
（2）稍有醉意無妨，可以騎機車回家。
（3）離家很近，短程騎車沒有關係。

答案：1

20.機車駕駛人行駛途中，手機鈴聲響起，應如何處理才正確？

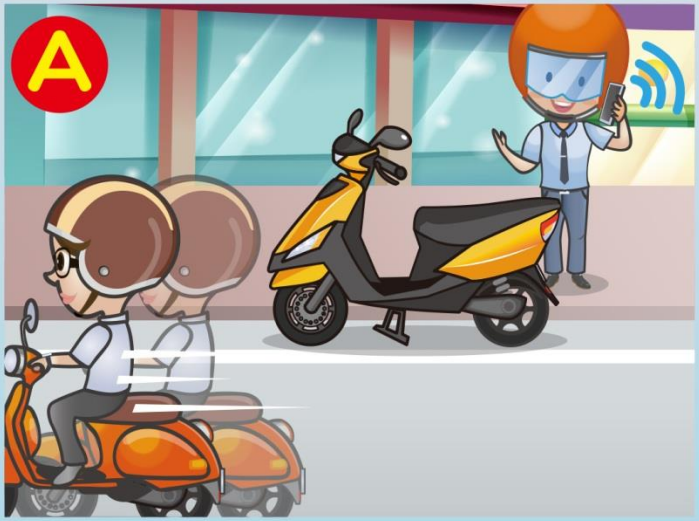

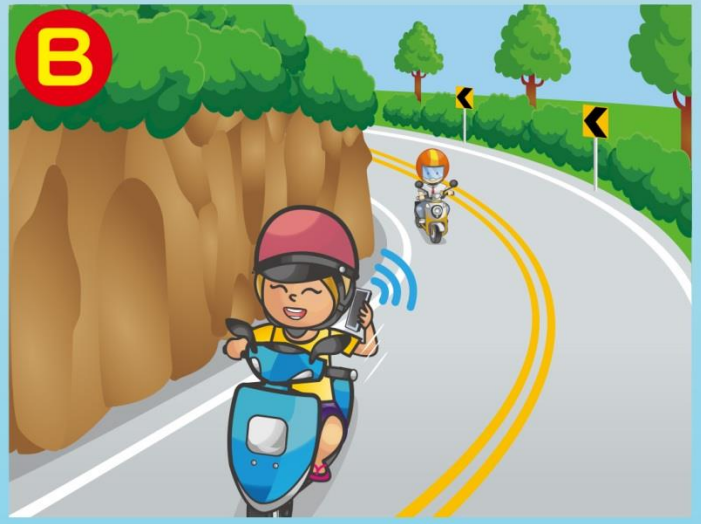

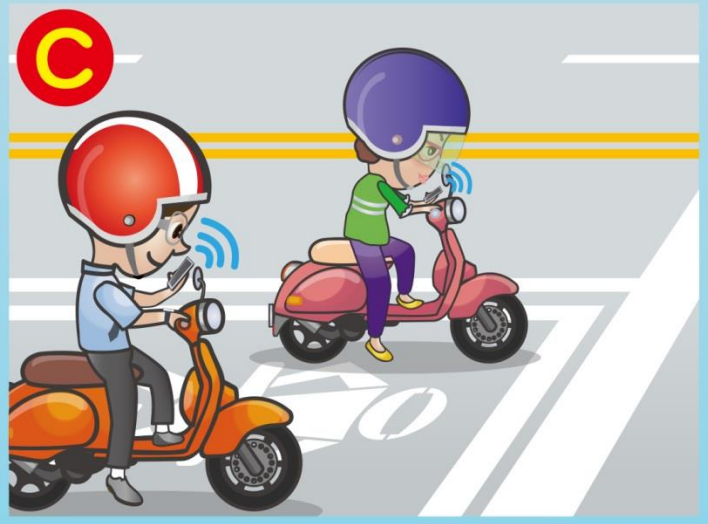

(1)A　(2)B　(3)C

答案：1

21.

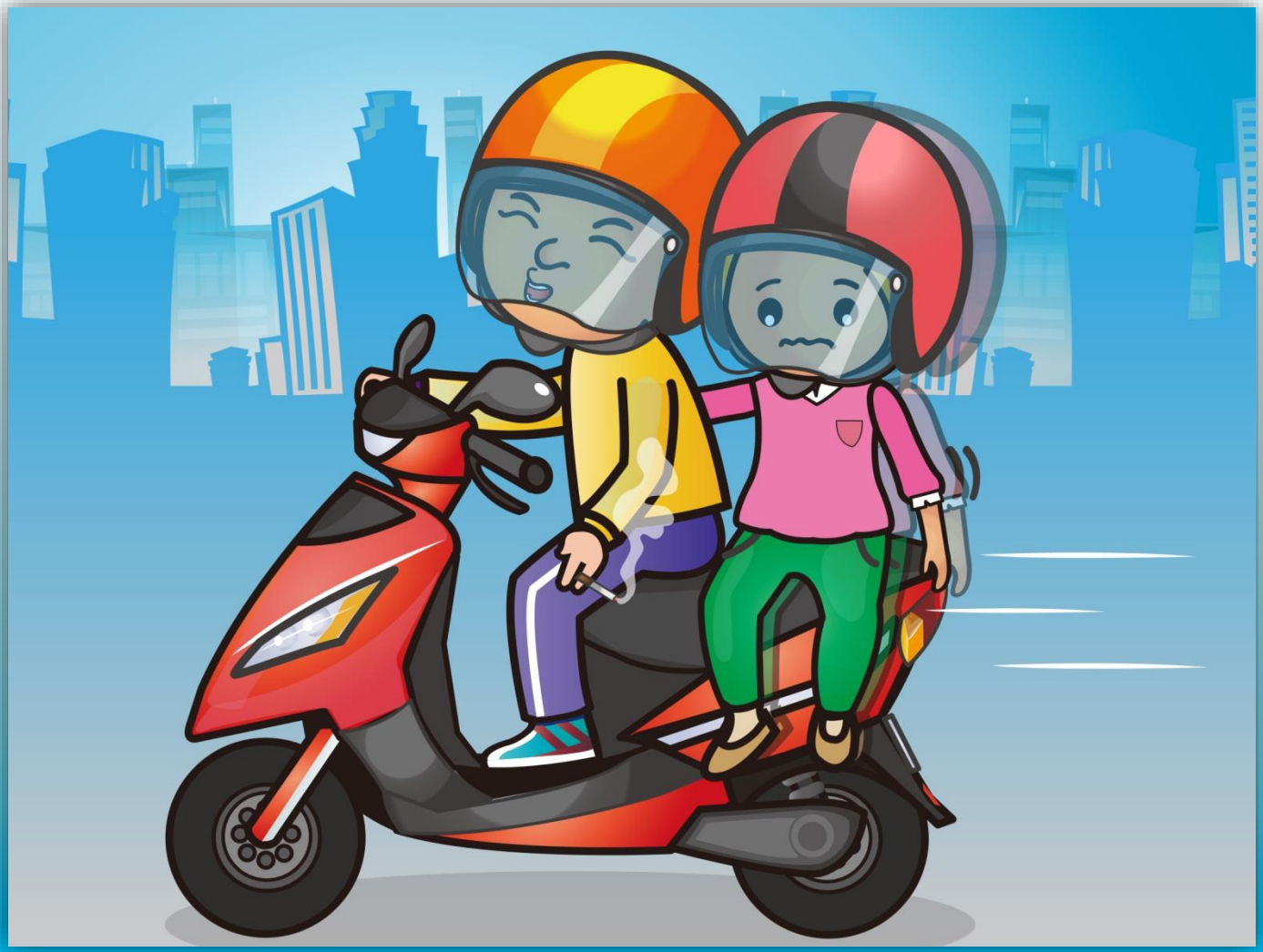

依據圖示，何種行為屬於違規？

（1）機車駕駛人邊騎車邊抽菸。
（2）後座乘客側坐。
（3）以上皆是。

答案：3

22.

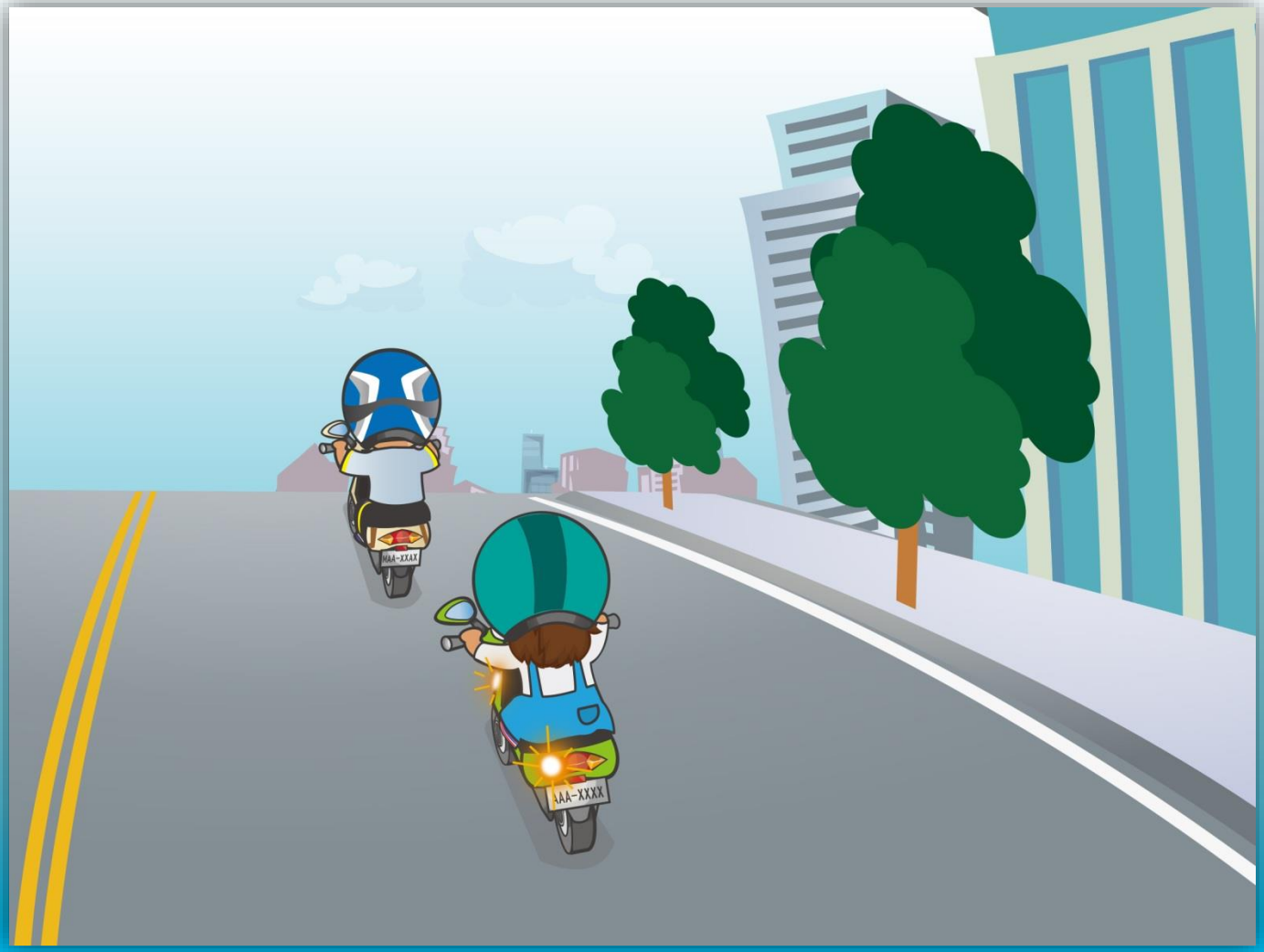

依據圖示，機車駕駛人應如何正確超越前車？

（1）沒有規定。
（2）從前車右側超車。
（3）顯示左方向燈並與前車左側保持半公尺以上之間隔。

答案：3

23.

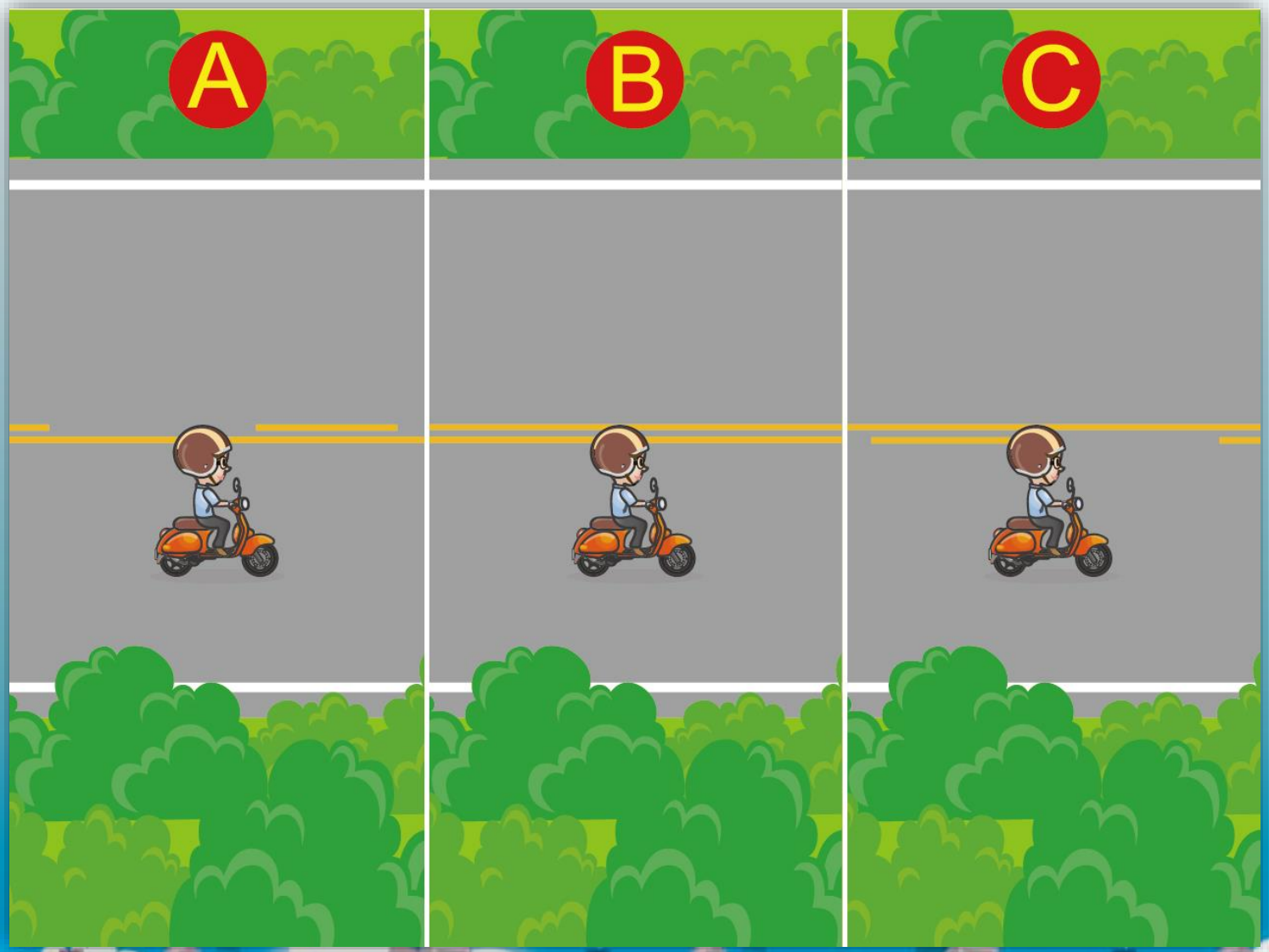

依據圖示，機車駕駛人在哪個區域可跨越分向線超車？

(1)A　(2)B　(3)C

答案：3

24.

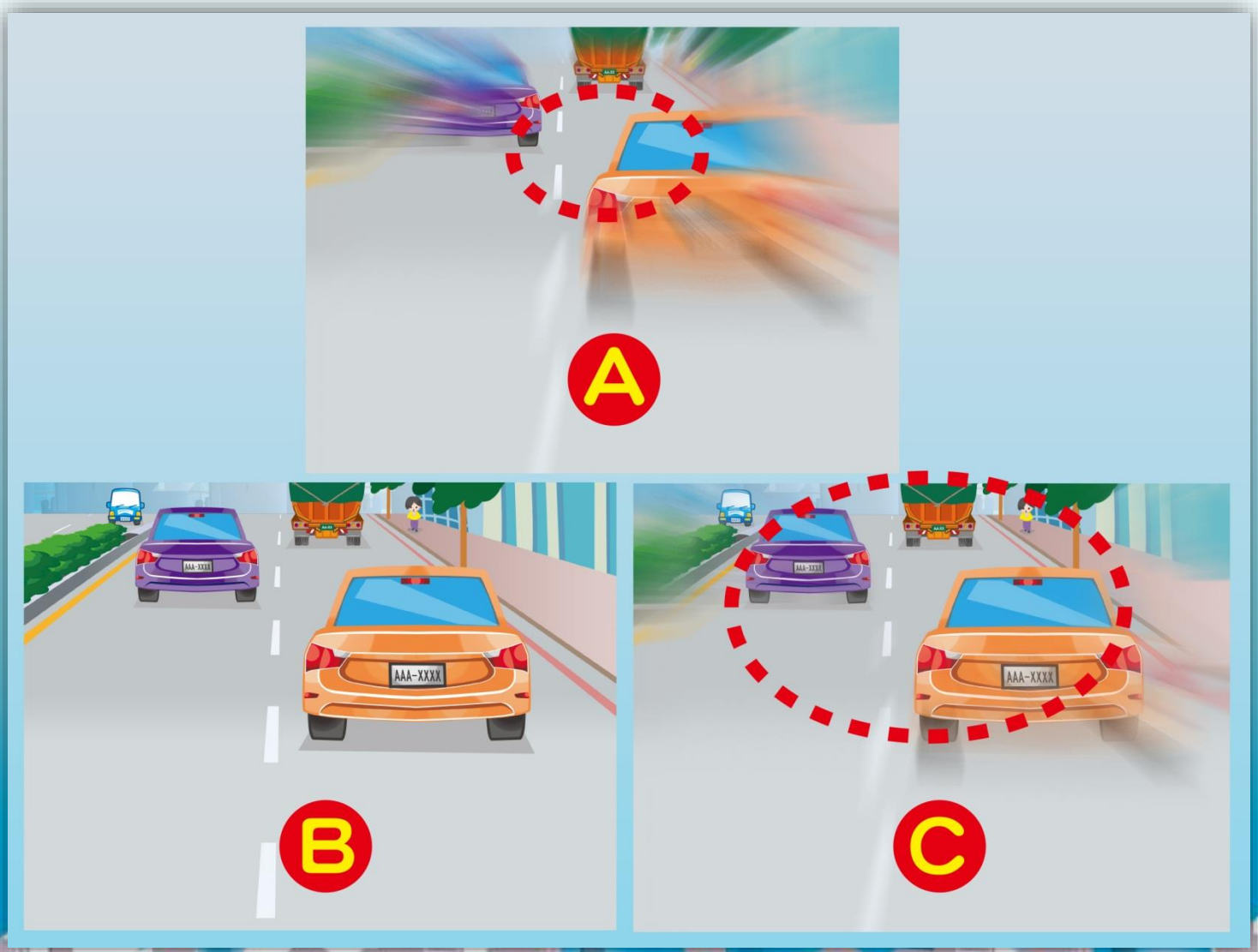

依據圖示，不同車速時之視野範圍，請依車速由慢至快排列：

（1）A→C→B　（2）B→C→A　（3）C→A→B

答案：2

25.

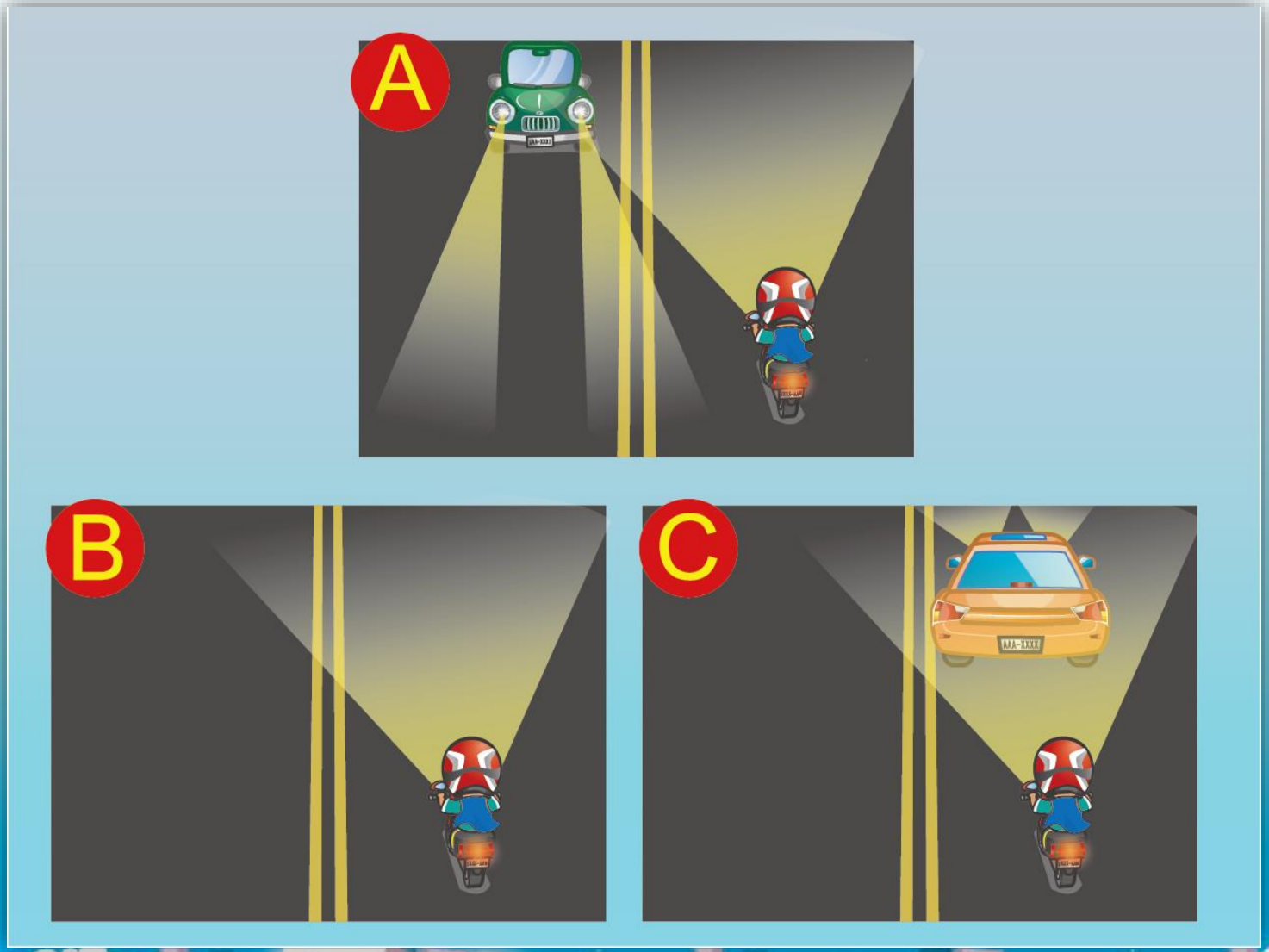

依據圖示，機車駕駛人何時可開啟遠光燈？

(1)A　(2)B　(3)C

答案：2

26.

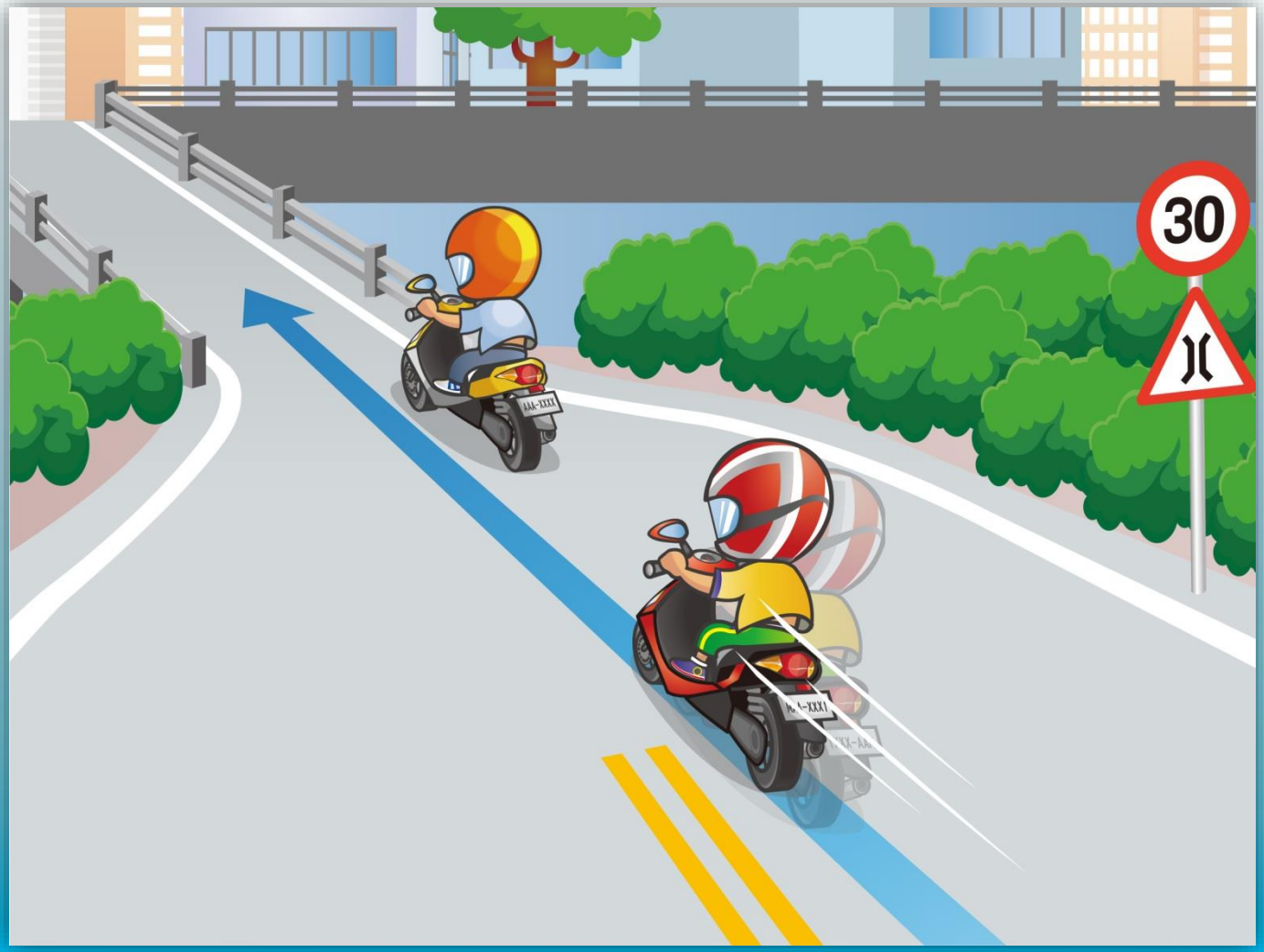

機車駕駛人行經圖中路段，何者正確？

（1）應減速慢行，並依速限標誌指示行駛。
（2）車前路況無障礙，後行機車可以加速超越行駛。
（3）可與他車競駛、超車。

答案：1

27.

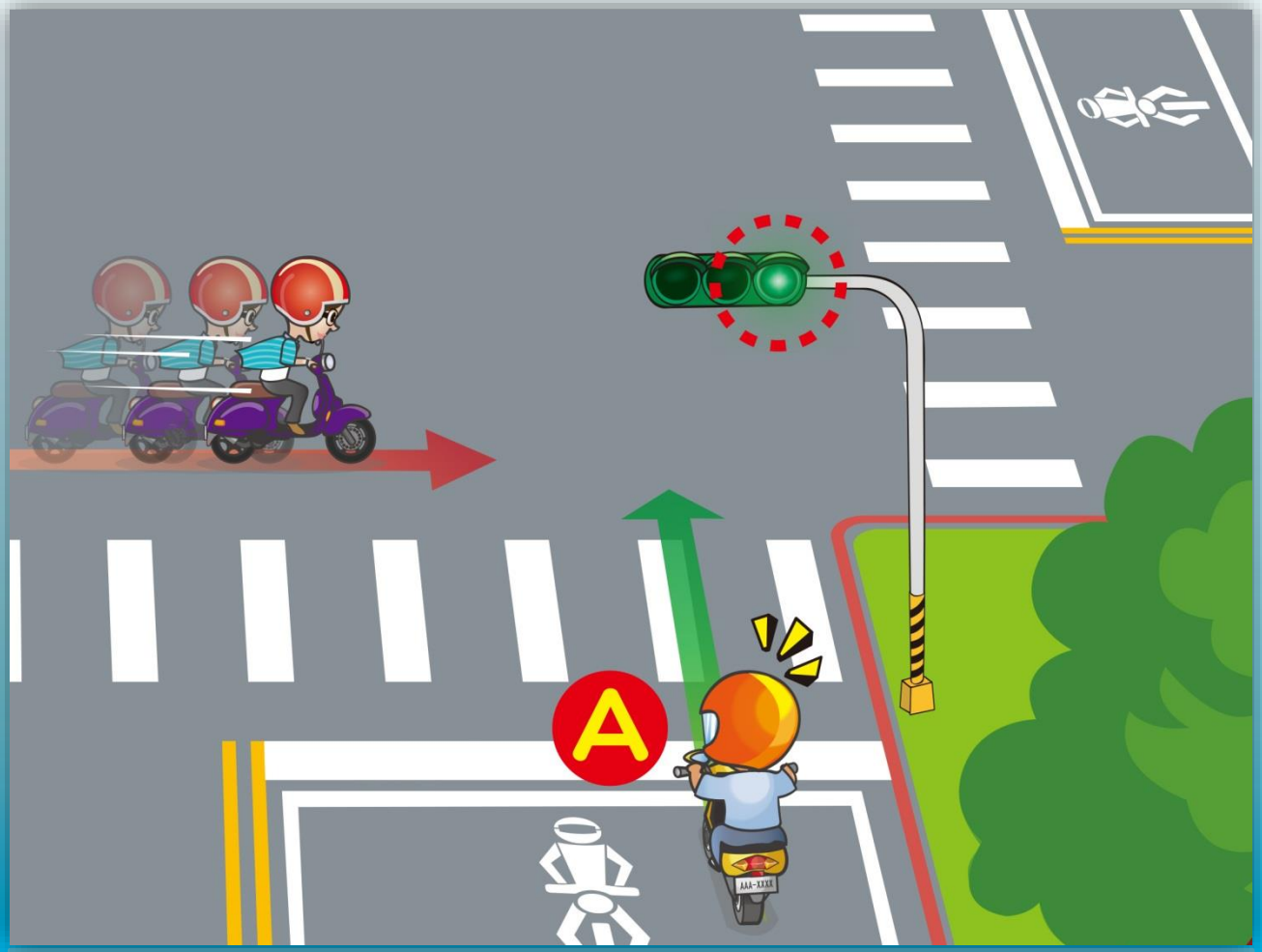

依據圖示，機車駕駛人A，發現違規車輛，應如何安全行駛？

（1）不用理會違規車輛，直接通過交岔路口。
（2）注意機車動向，減速通過。
（3）按鳴喇叭後，加速行駛通過。

答案：2

28.

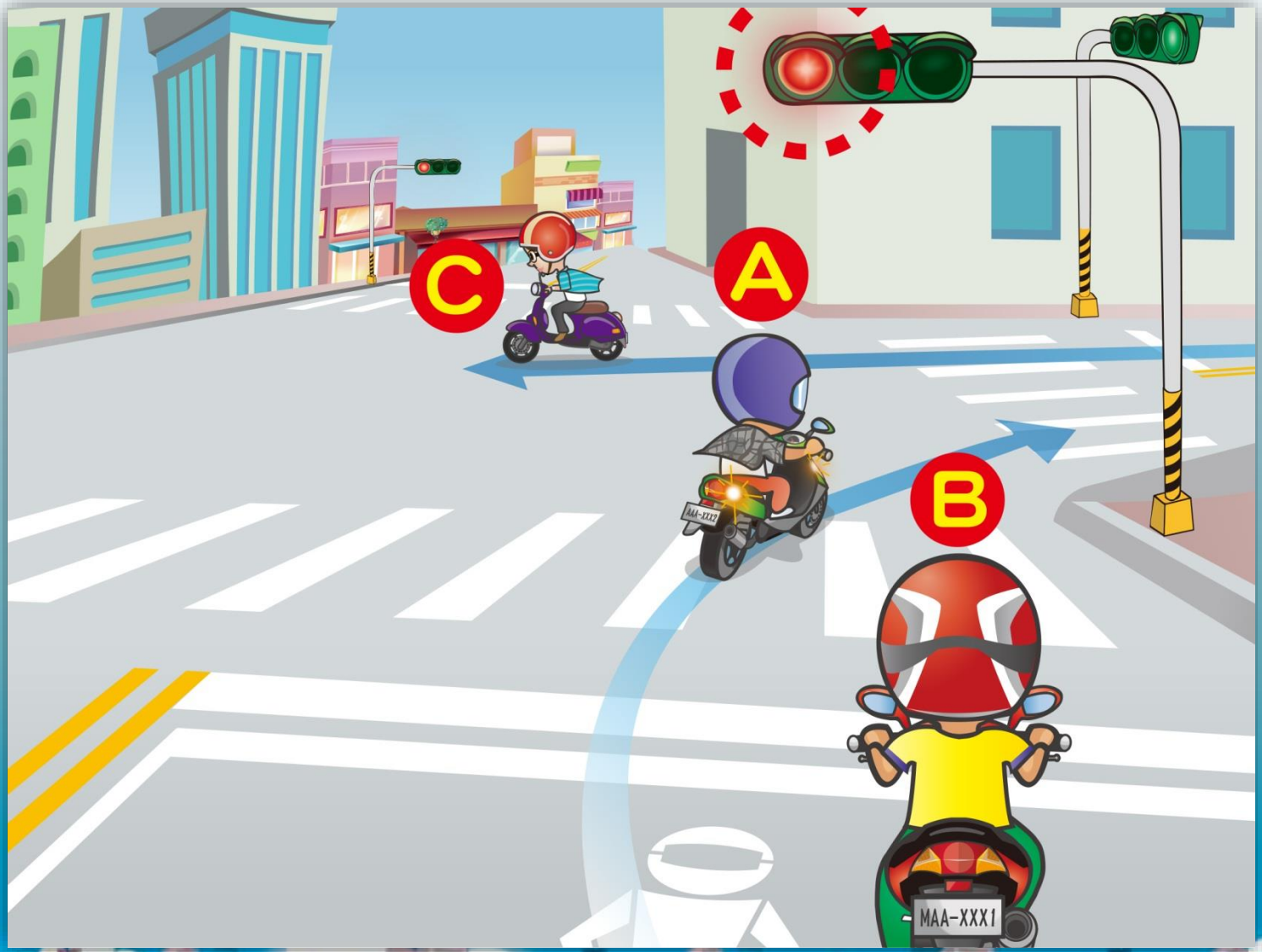

圖中哪位機車駕駛人之行為錯誤？

（1）A　（2）B　（3）C

答案：1

29.

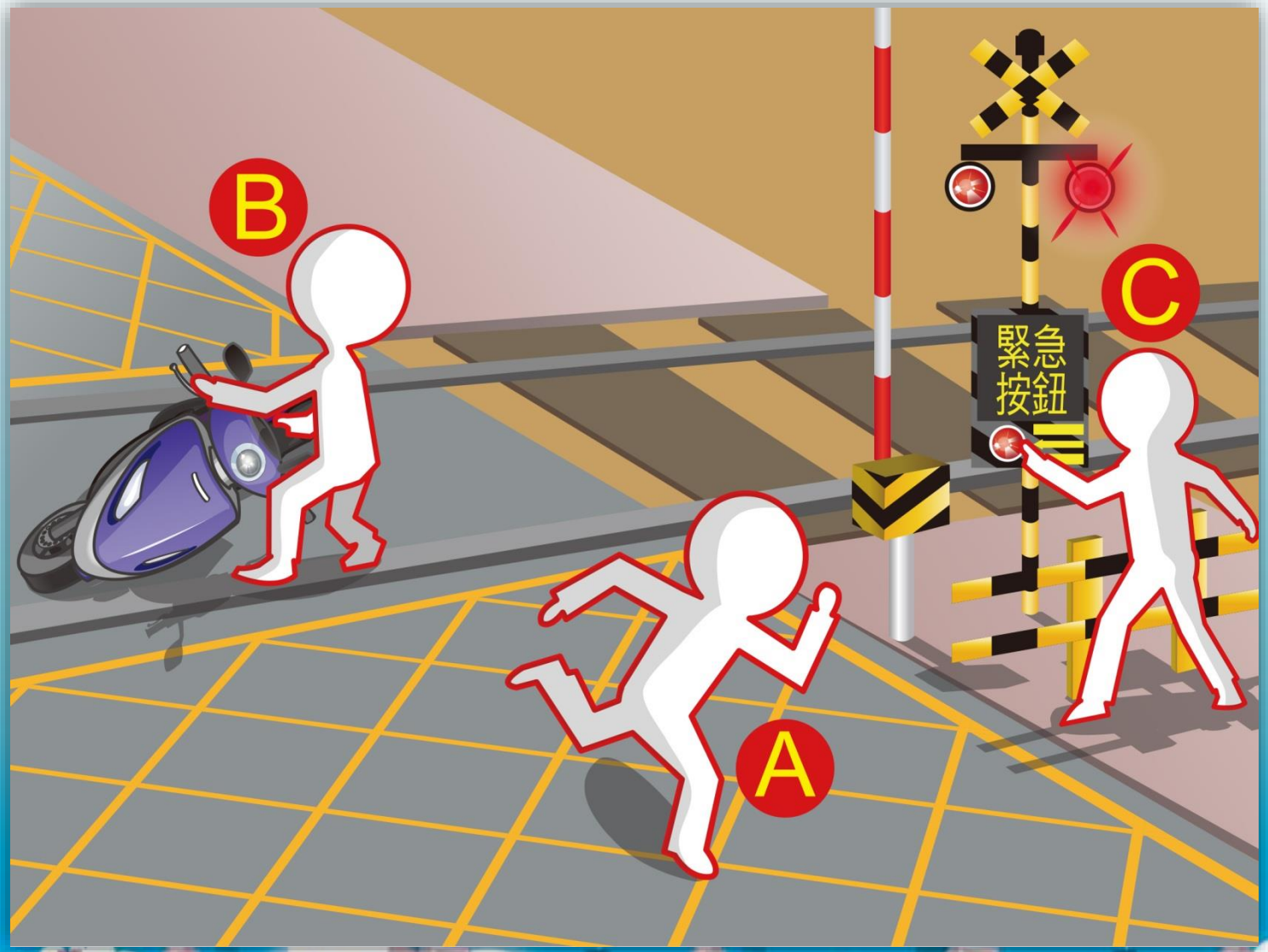

依據圖示，在平交道發生車輛故障時，處理順序為何？

（1）A→B→C　（2）C→B→A　（3）B→C→A

答案：2

30.

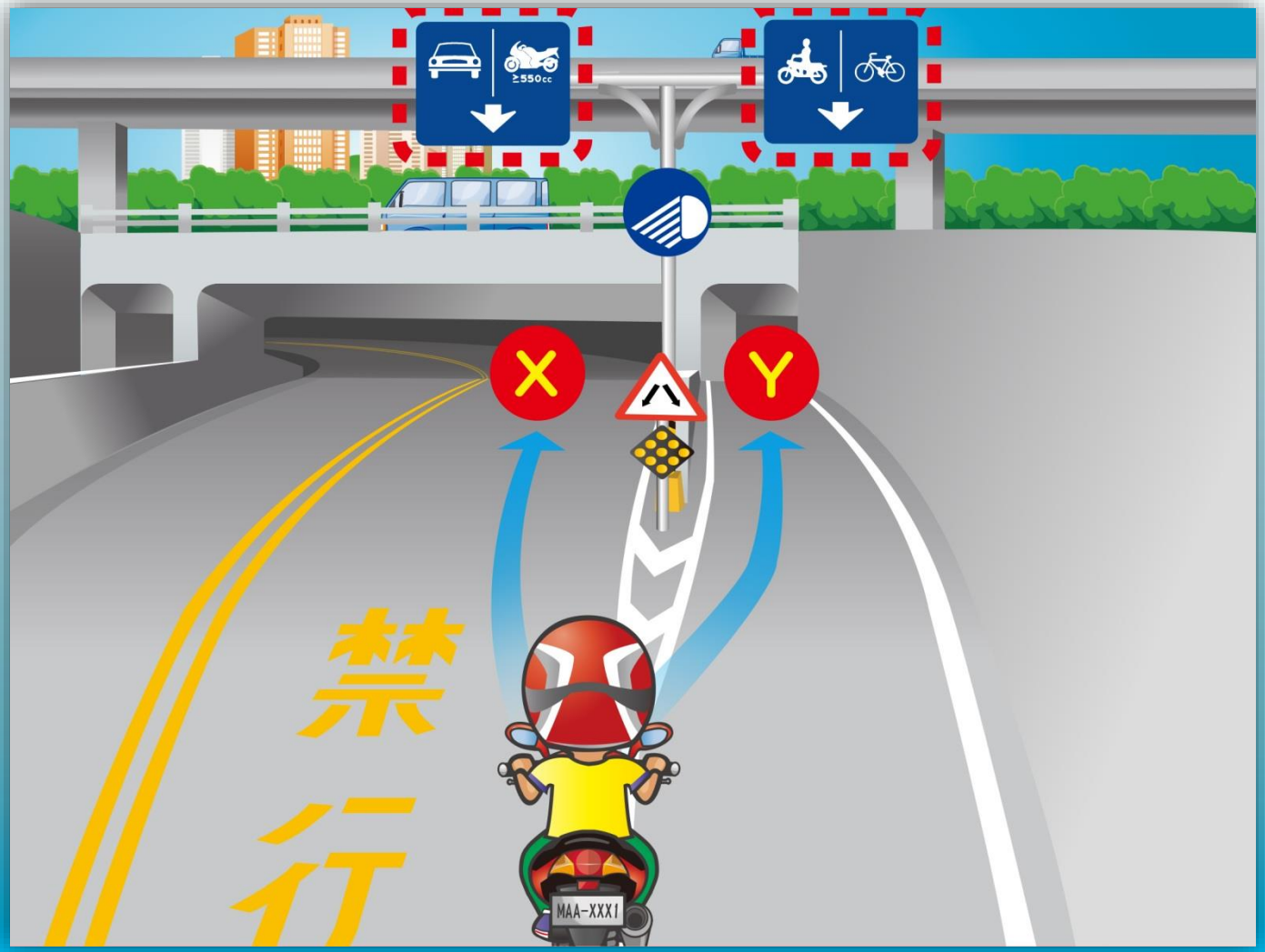

依據圖示，機車駕駛人應如何安全行駛？

（1）開啟頭燈，駛入X車道。
（2）開啟頭燈，駛入Y車道。
（3）以上皆可。

答案：2

31.

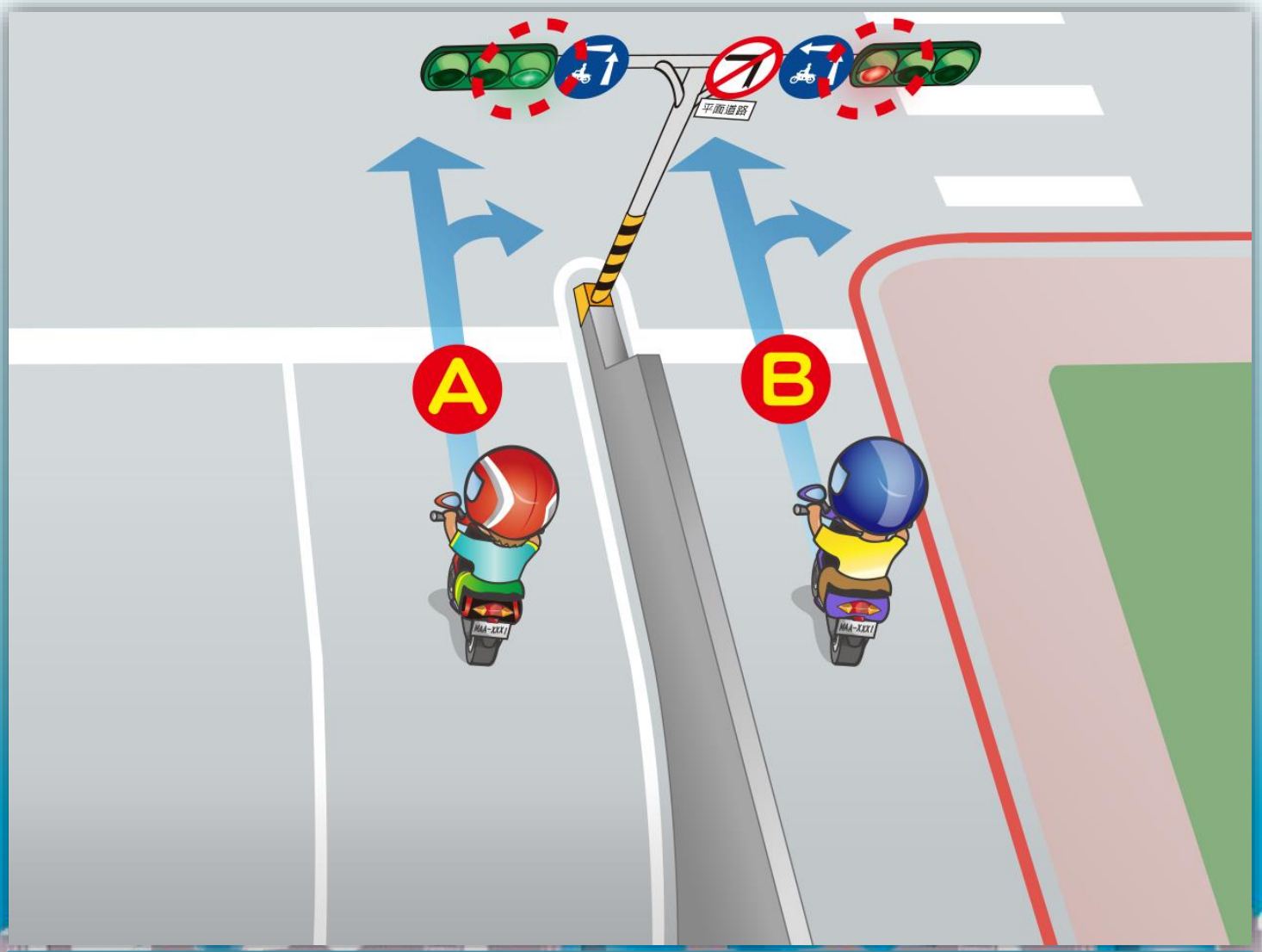

圖中A、B機車駕駛人依據號誌燈號，誰可直行或右轉行駛？

(1)A　(2)B　(3)A、B

答案：1

32.

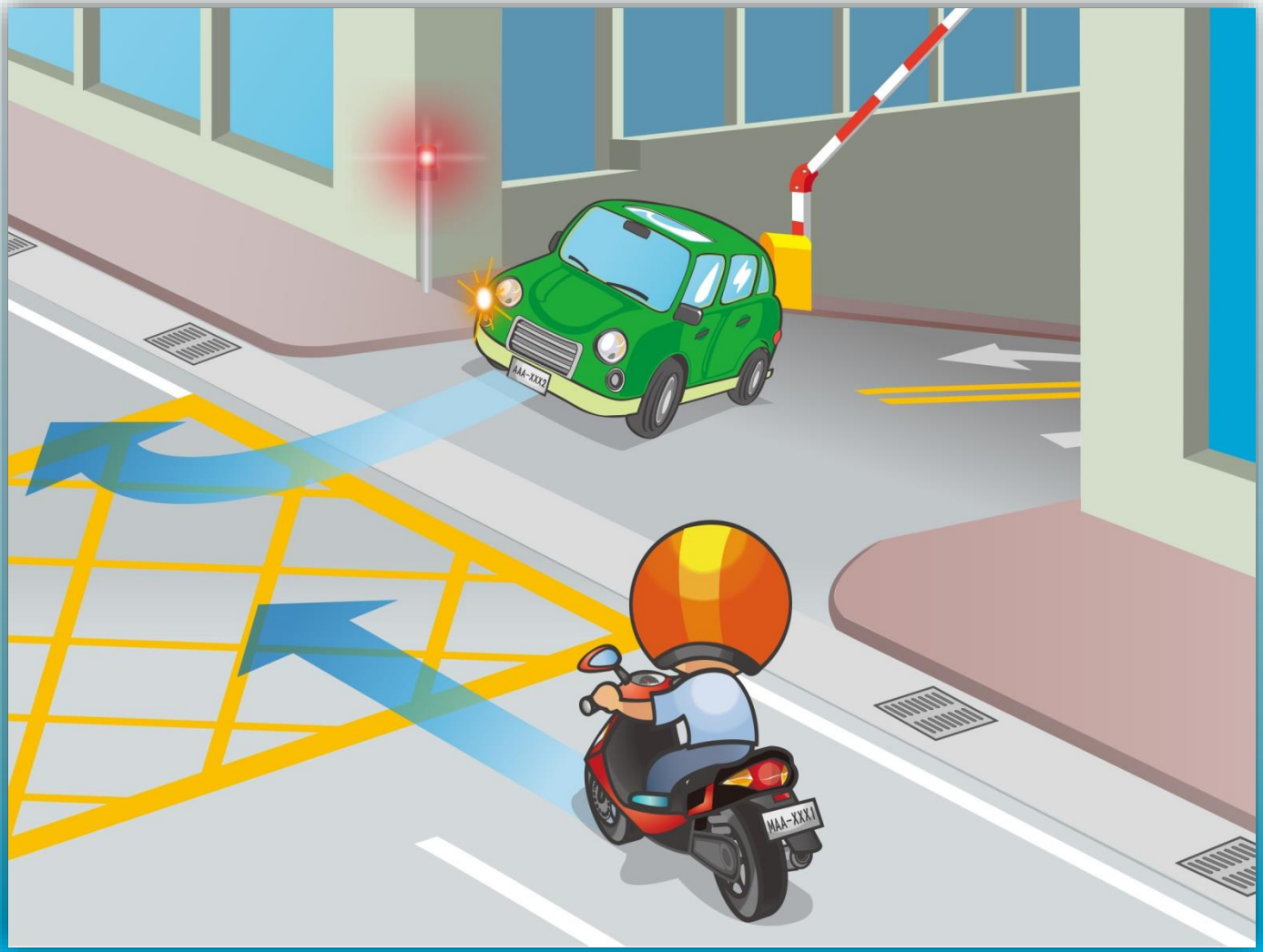

依據圖示，機車駕駛人應如何安全行駛？

（1）加速通過。
（2）按鳴喇叭後加速通過。
（3）注意汽車動向，減速通過。

答案：3

33.

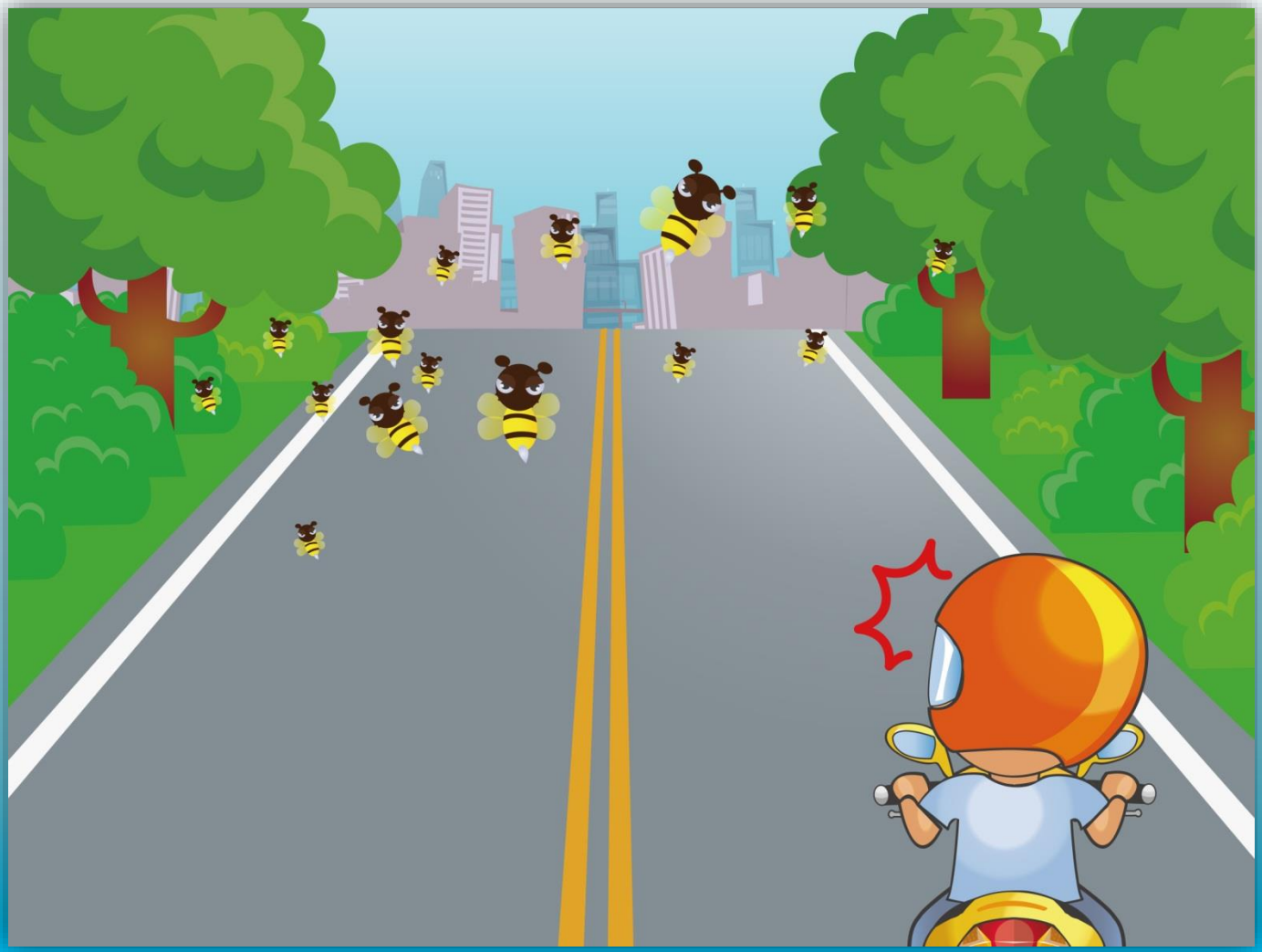

依據圖示，機車駕駛人遇到蜂群時，應如何安全行駛？

（1）繞道或後退離開，避免動作過大。
（2）停車拍照留念。
（3）停車驅趕蜂群。

答案：1

34.

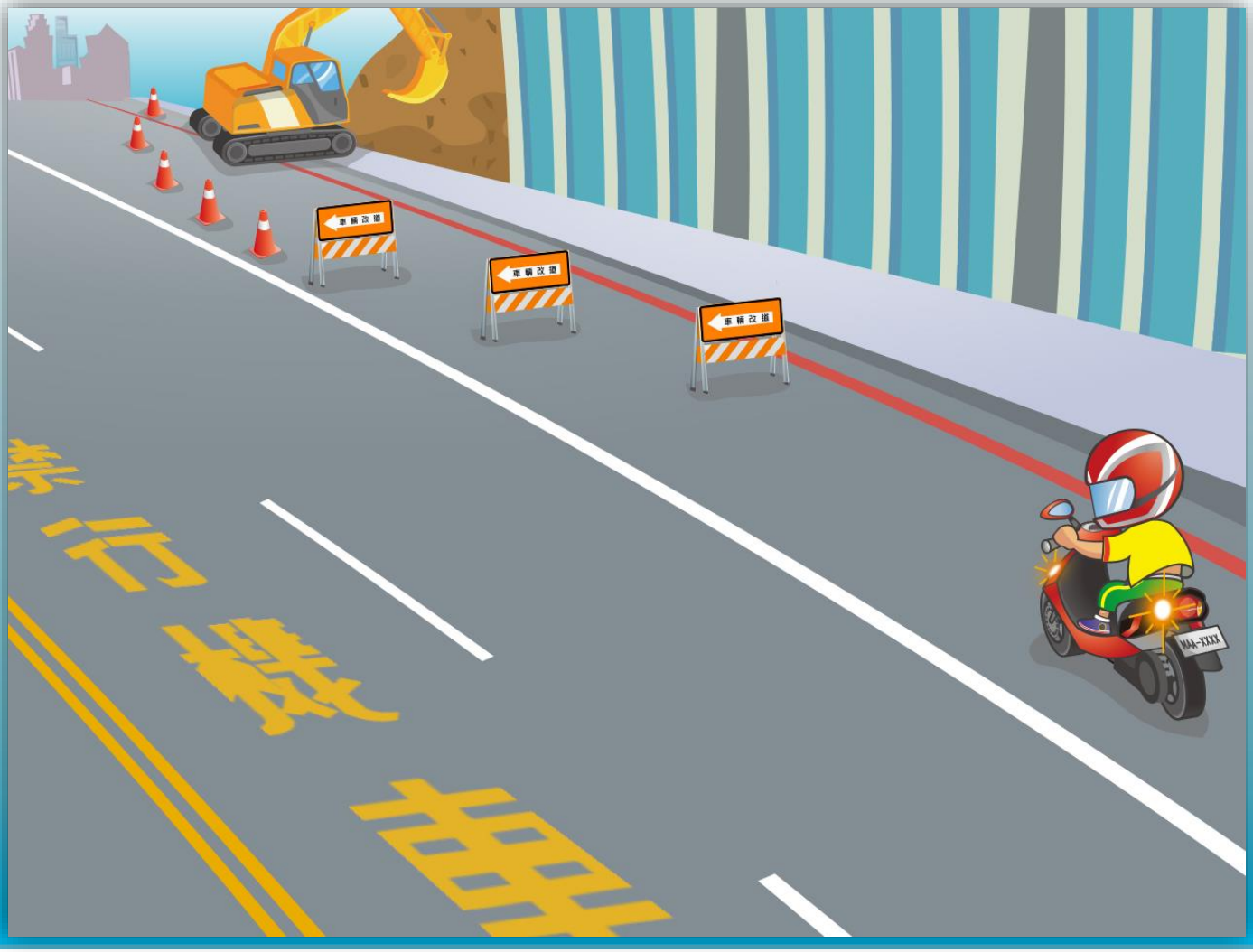

依據圖示，機車駕駛人應如何行駛？

（1）內、外側車道均可行駛。
（2）顯示方向燈後，察看後方無來車，直接變換至內側車道。
（3）減速後顯示左方向燈，察看照後鏡，確認無來車後，變換至鄰近車道。

答案：3

35.

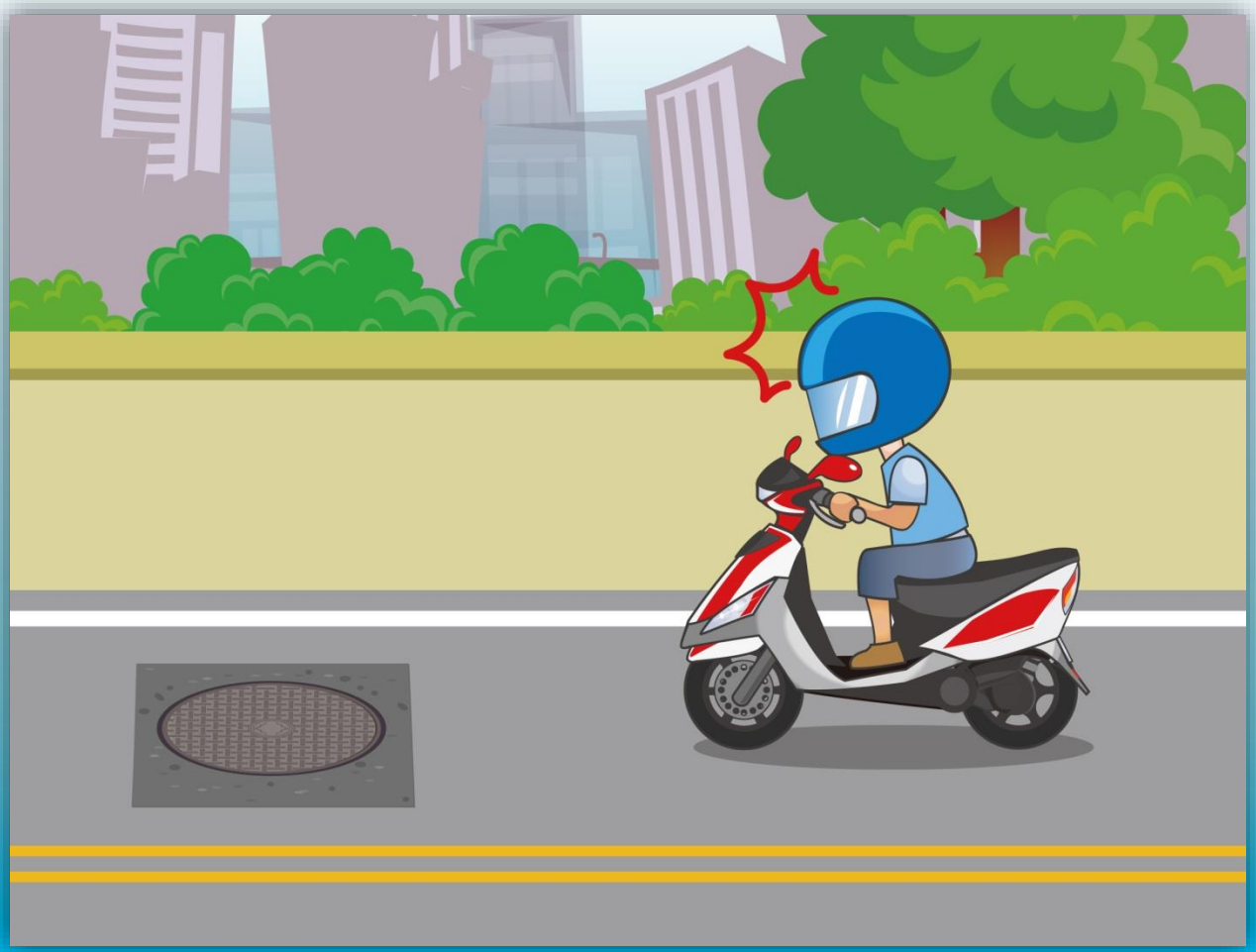

依據圖示，機車駕駛人發現人孔蓋時應如何應變？

（1）緊急煞車。
（2）放鬆油門，穩握把手。
（3）快速變換車道，以閃避人孔蓋。

答案：2

36.

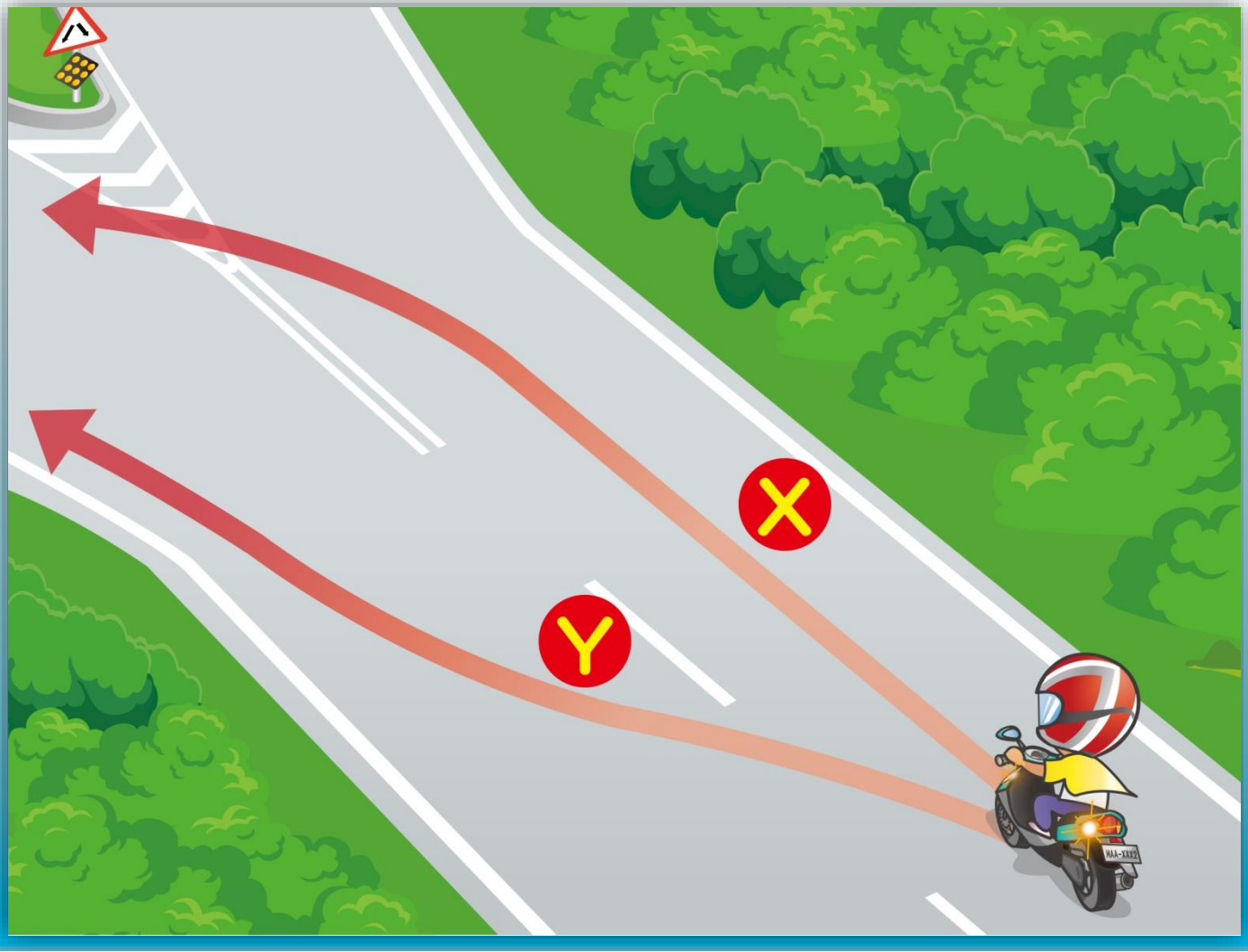

依據圖示，機車駕駛人應如何行駛？

（1）行駛X路線後，變換車道。
（2）直接變換車道，行駛Y路線。
（3）顯示左方向燈，並察看有無來車再變換車道，行駛Y路線。

答案：3

37.

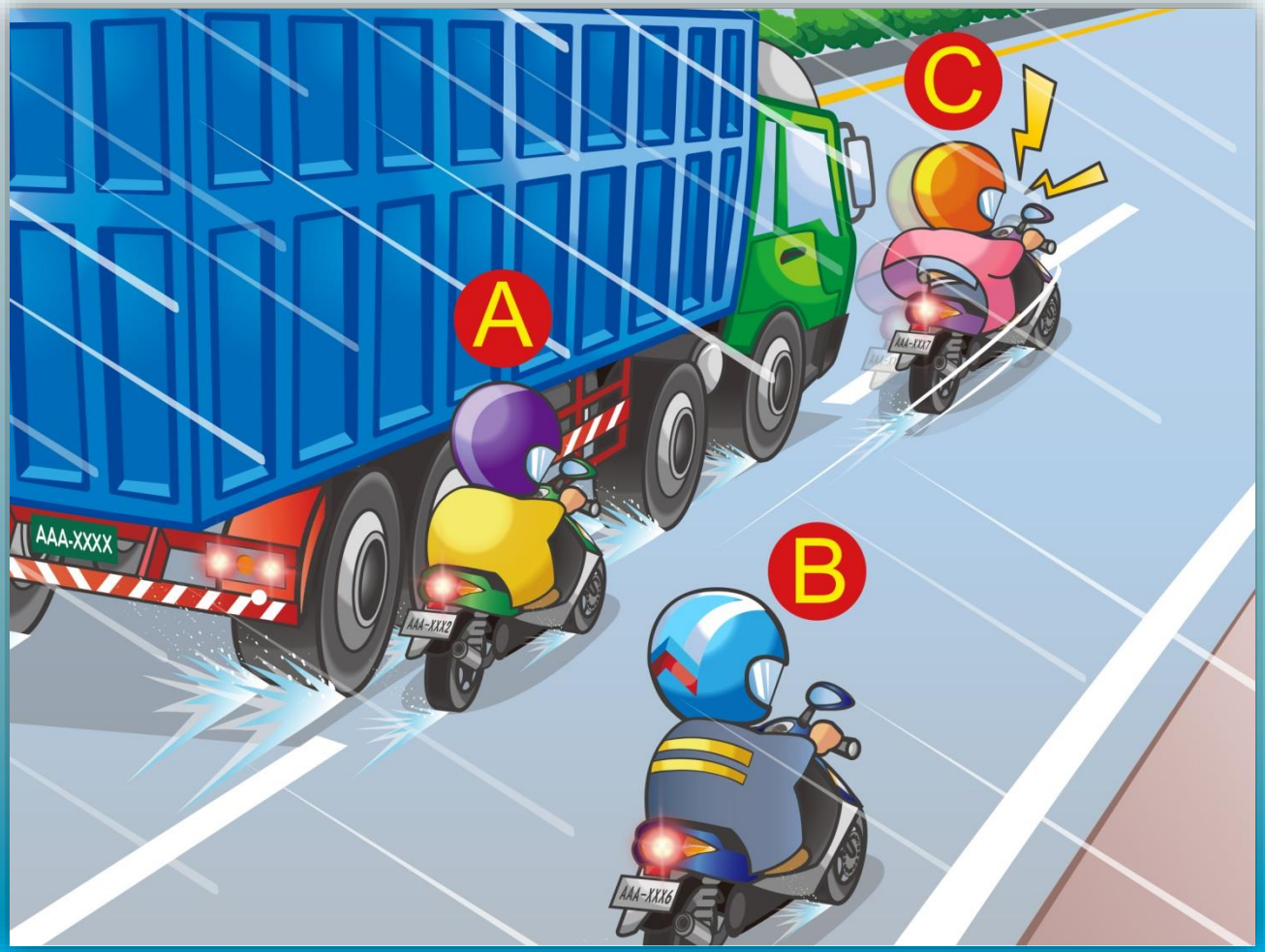

依據圖示，機車駕駛人在此環境中，應如何安全行駛？

(1) A
(2) B
(3) C

答案：2

38.

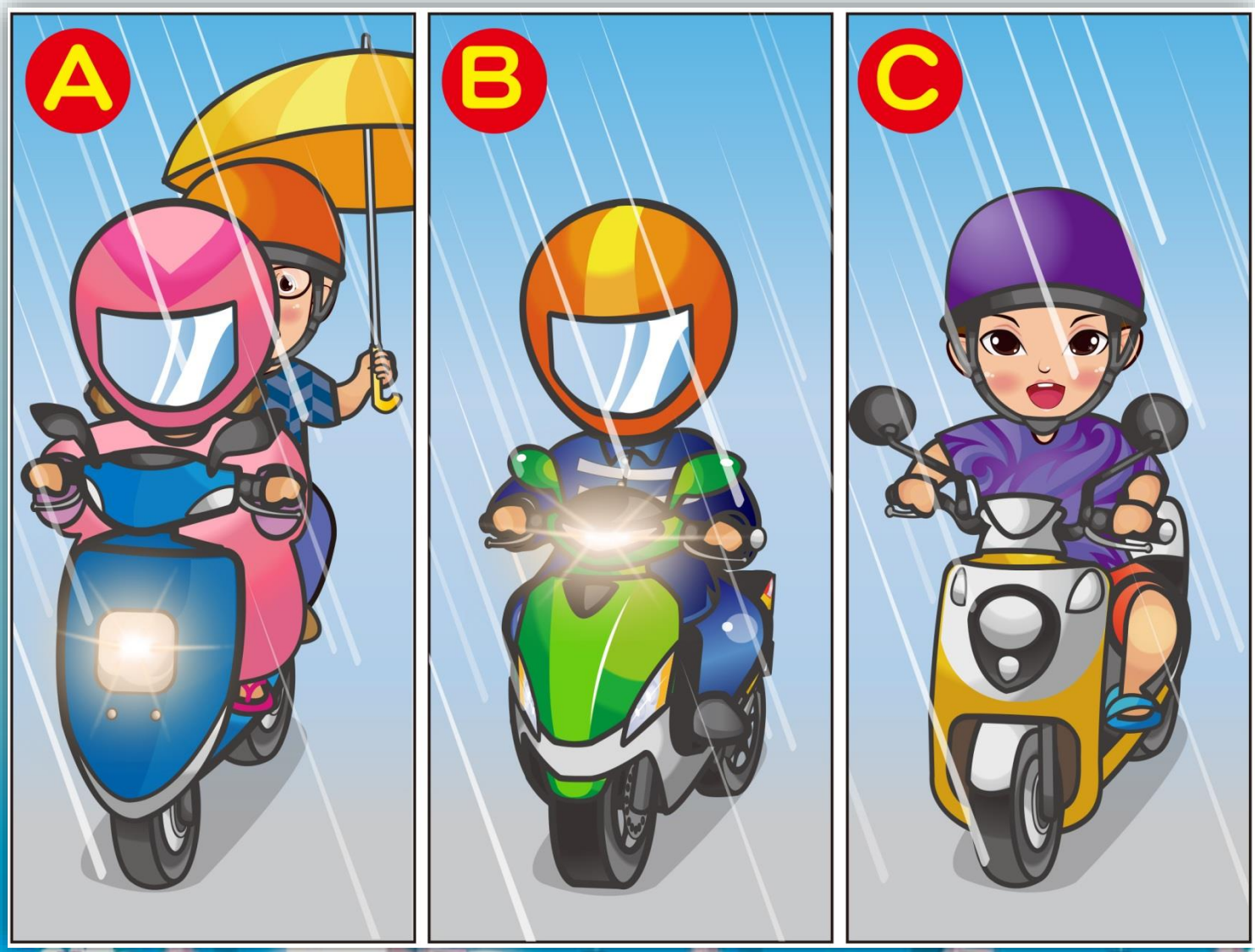

依據圖示，何者行為較安全？

（1）A　（2）B　（3）C

答案：2

39.

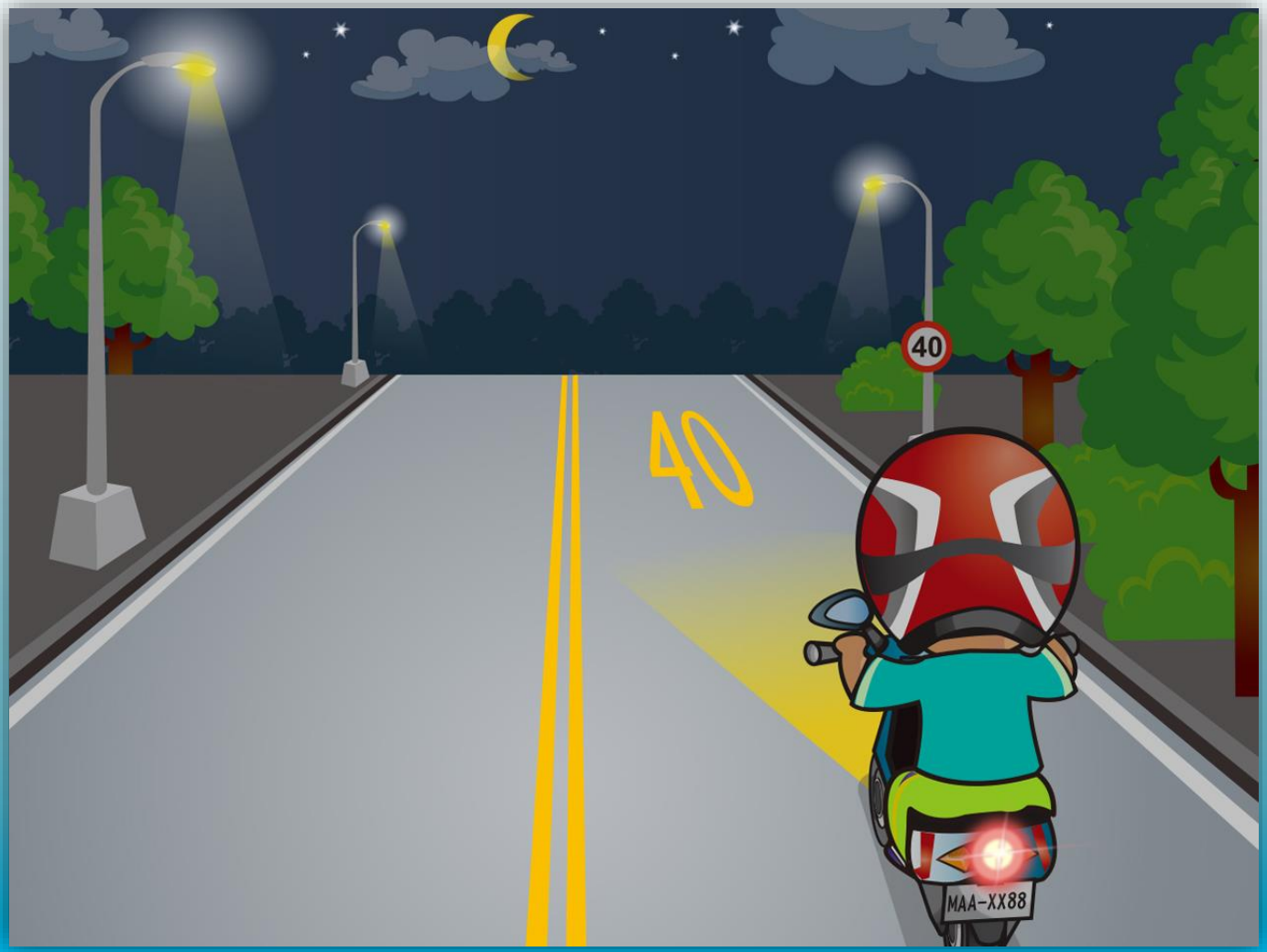

依據圖示，機車駕駛人應如何安全行駛？

（1）人車稀少，可以騎快車。
（2）依速限行駛，注意遵守標誌，並開亮頭燈。
（3）路燈照明設備良好，可以不用開頭燈。

答案：2

40.

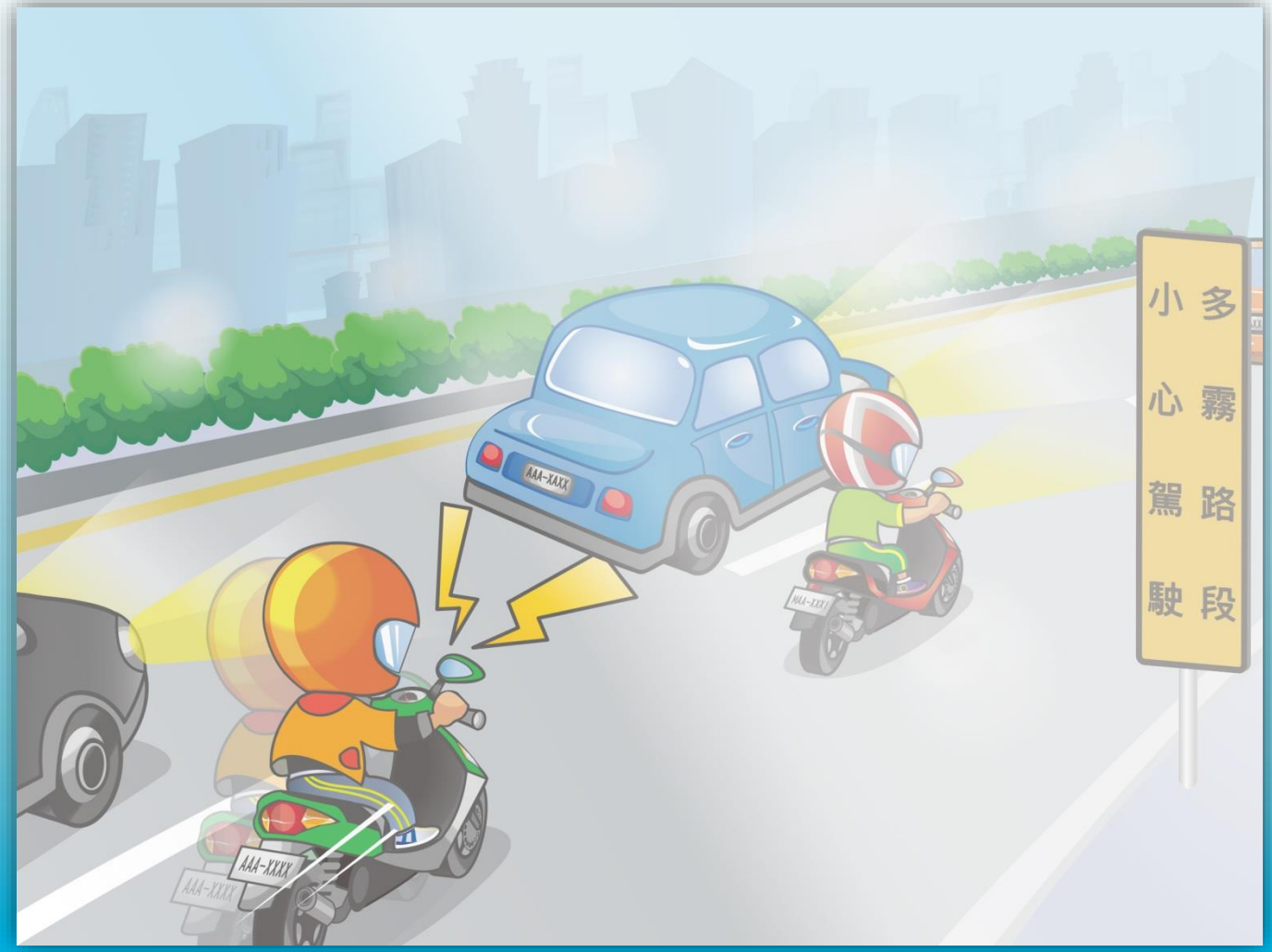

依據圖示，機車駕駛人哪項行為錯誤？

（1）開啟頭燈。
（2）降低車速行駛。
（3）猛按鳴喇叭，加速行駛。

答案：3

41.

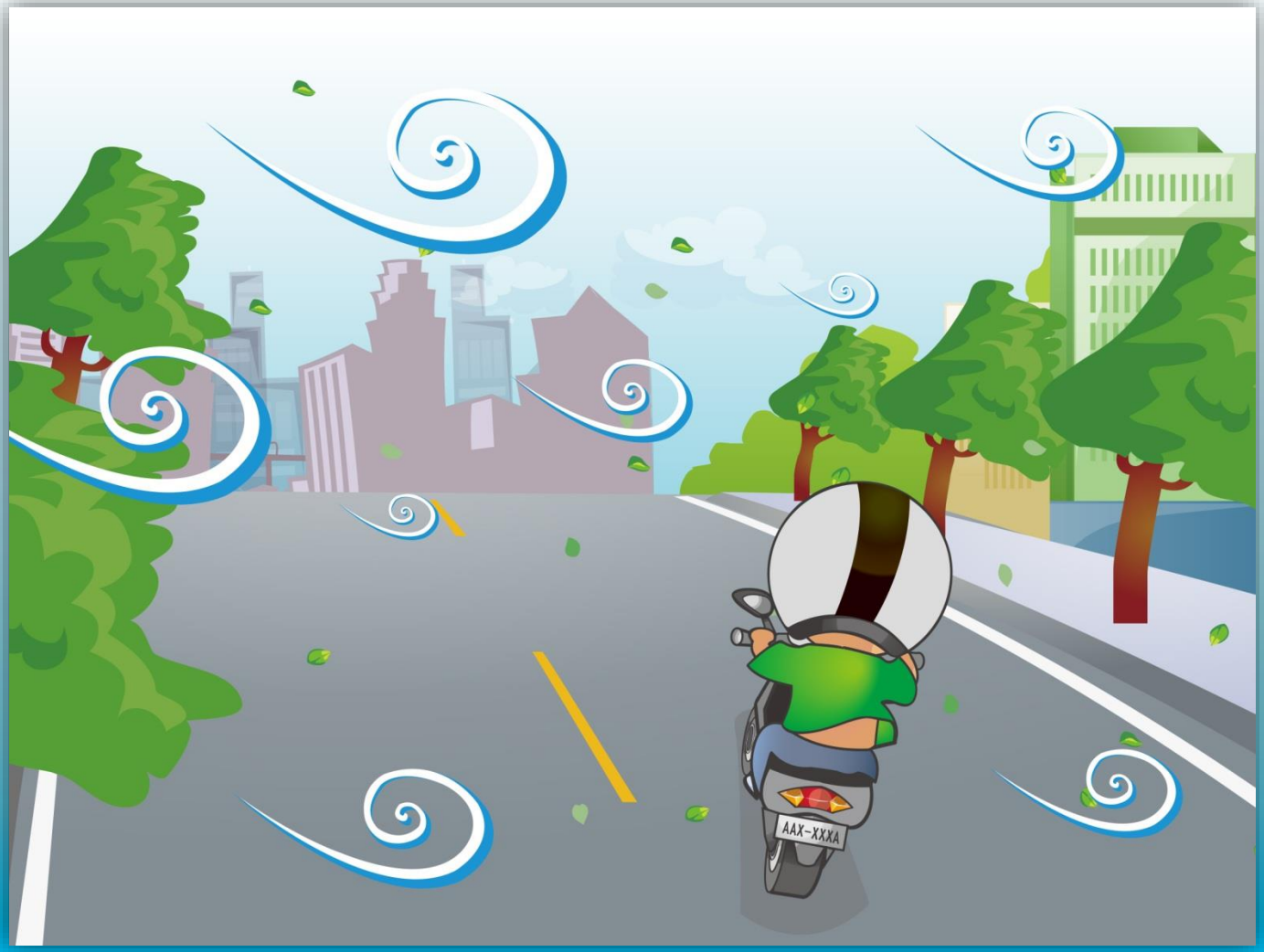

依據圖示，機車駕駛人之行為何者錯誤？

（1）握穩把手，適當減速慢行。
（2）做隨時停車之準備。
（3）加速繼續行駛通過。

答案：3

42.

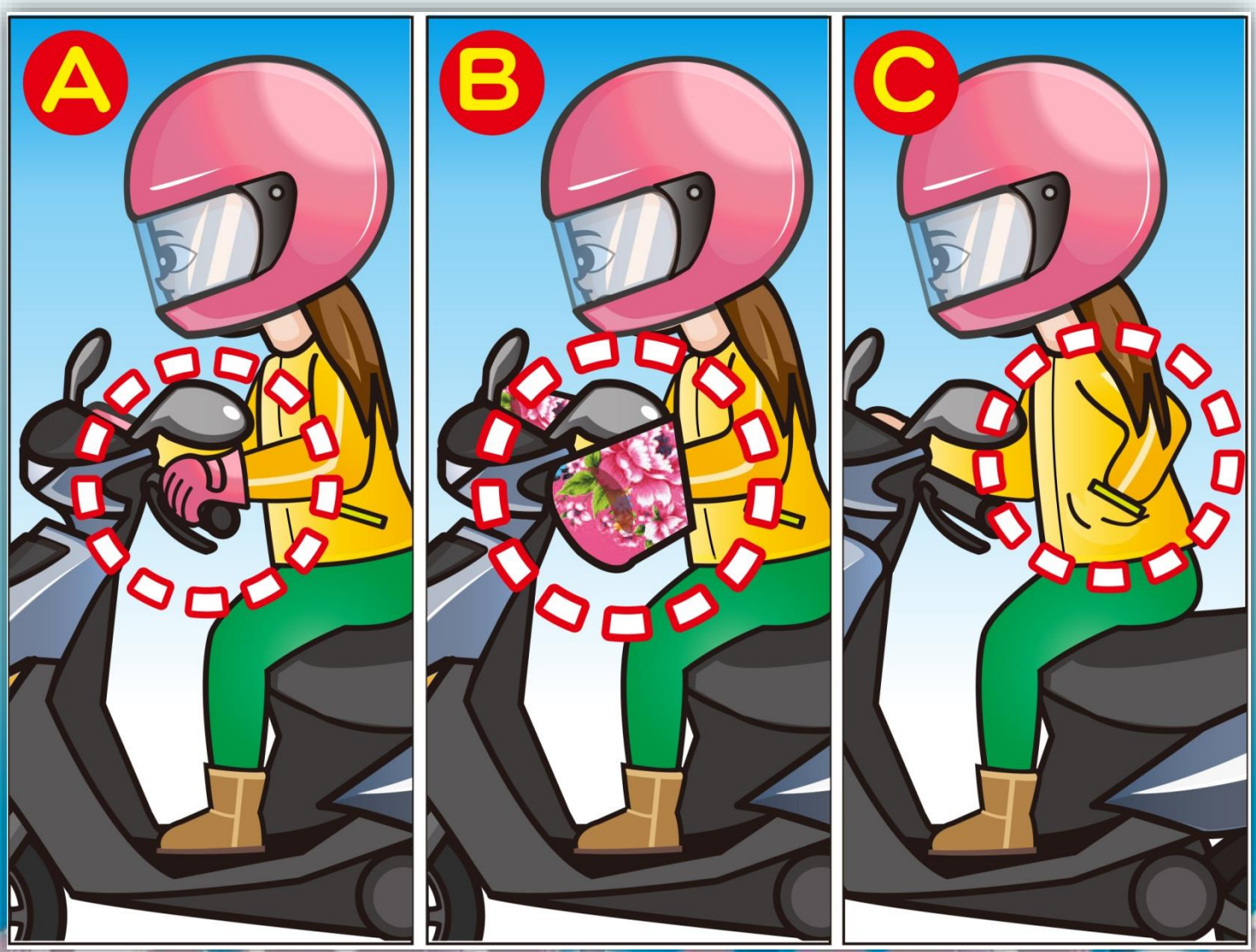

依據圖示，天氣寒冷時，機車駕駛人的行為何種方式安全？

（1）A　（2）B　（3）C

答案：1

43.

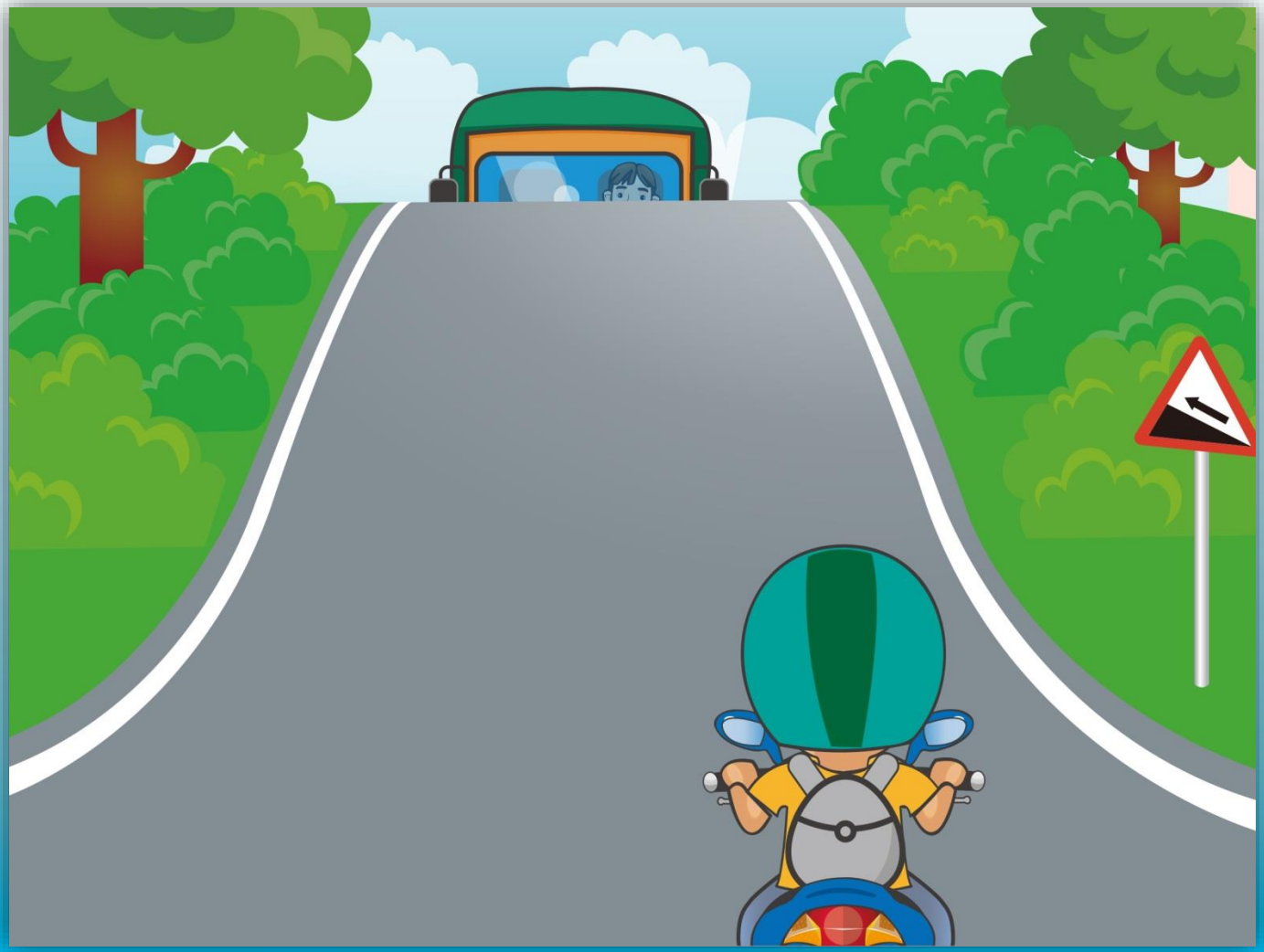

依據圖示，機車駕駛人應如何安全行駛？

（1）靠右行駛，避免爬坡的視野死角。
（2）猛按喇叭，維持原車速。
（3）加速通過。

答案：1

44.

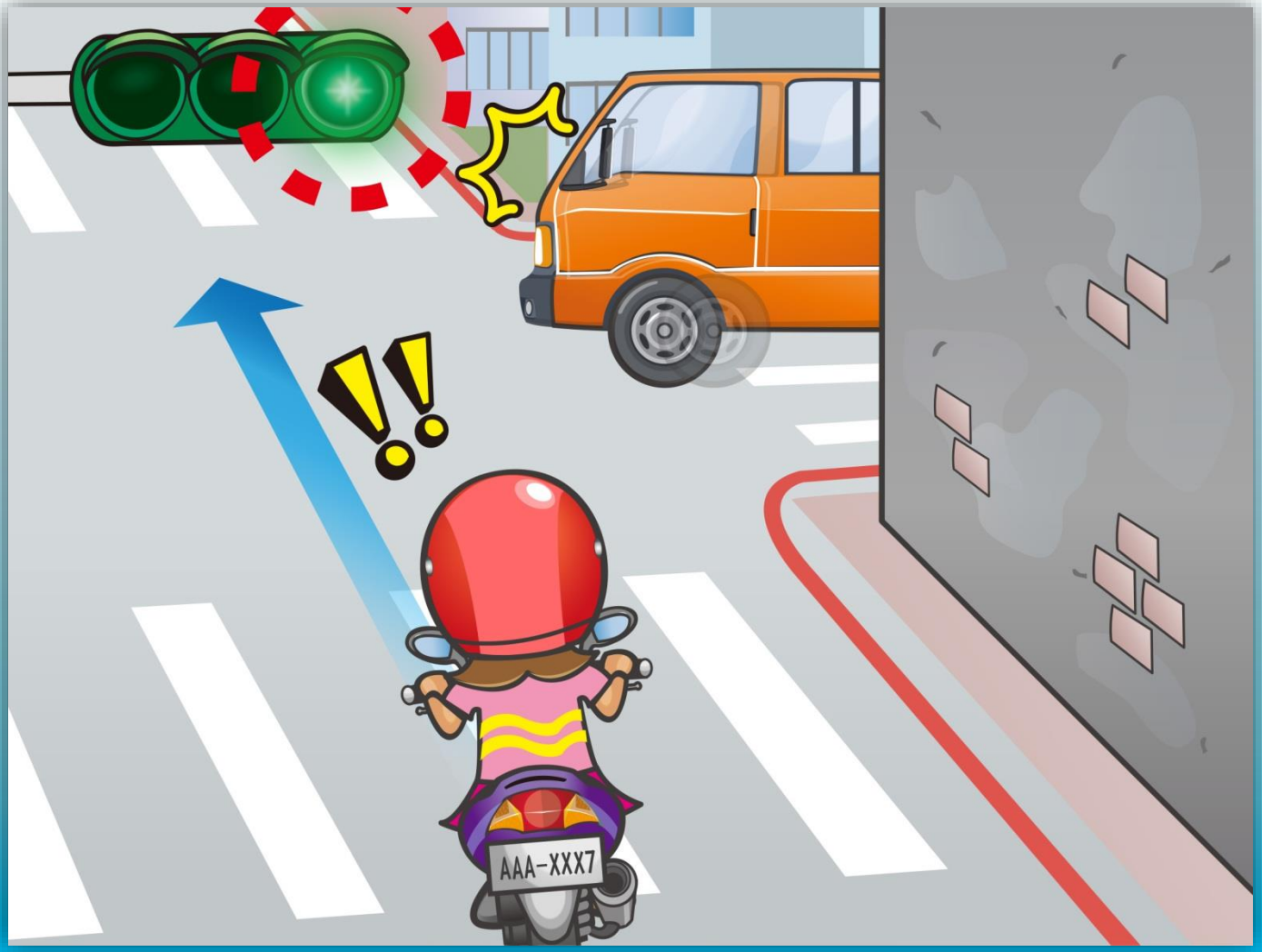

依據圖示，機車駕駛人應如何安全行駛？

（1）不理會違規車輛，繼續直行。
（2）注意前方車輛，適當減速因應。
（3）按鳴喇叭後立即加速通行。

答案：2

45.

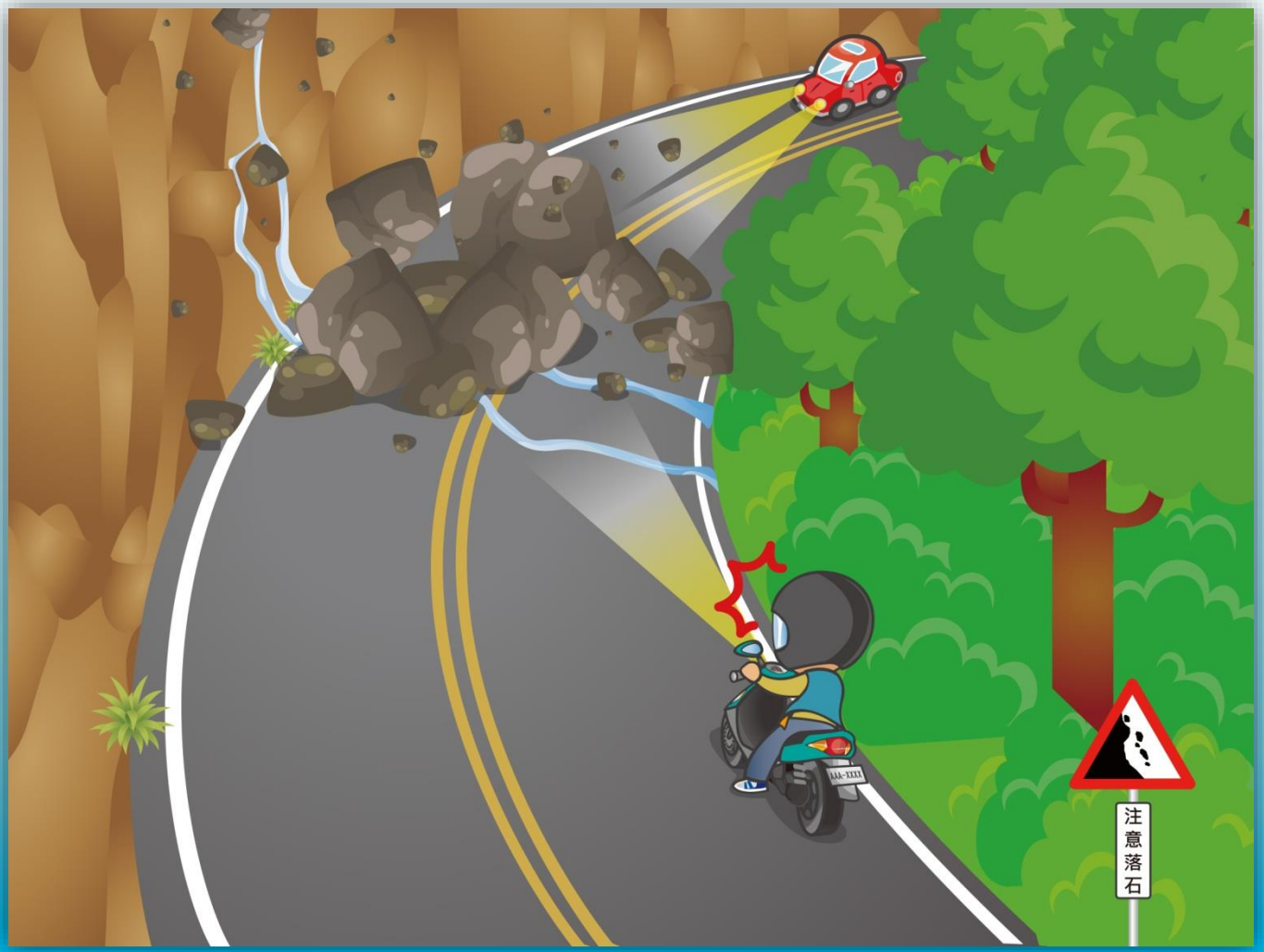

依據圖示，機車駕駛人應如何安全行駛？

（1）閃避落石，繼續行駛。
（2）確認道路狀況或改道行駛。
（3）移除落石，繼續行駛。

答案：2

46.

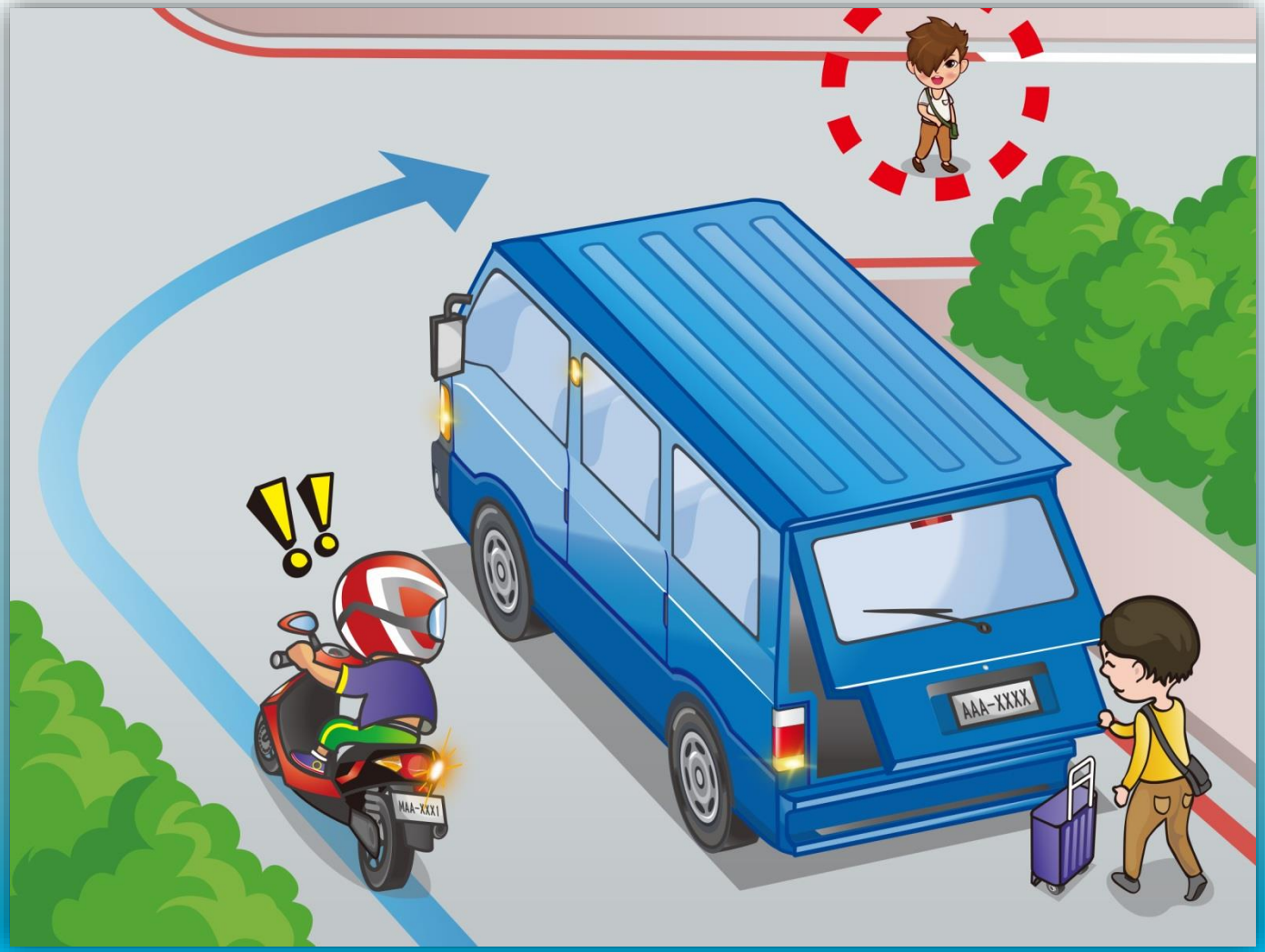

依據圖示，機車駕駛人應如何安全行駛？

（1）加速轉彎通過。
（2）緊急煞車。
（3）減速慢行，避免因視野死角造成危險。

答案：3

47.

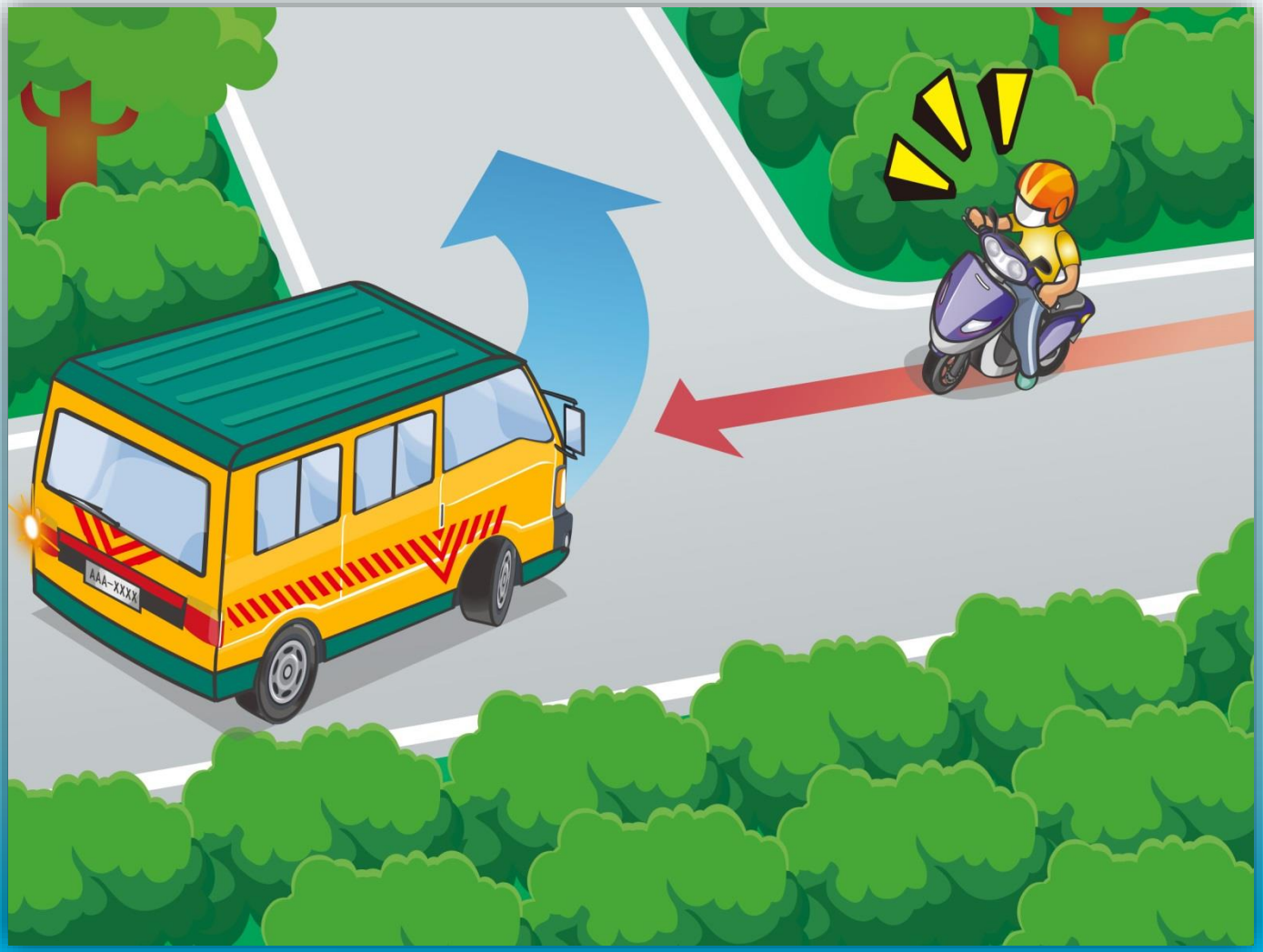

依據圖示，機車駕駛人通過路口時，如何行駛較為安全？

（1）不予理會，繼續行駛。
（2）按鳴喇叭，加速前進。
（3）減速慢行，禮讓幼童專用車。

答案：3

48.

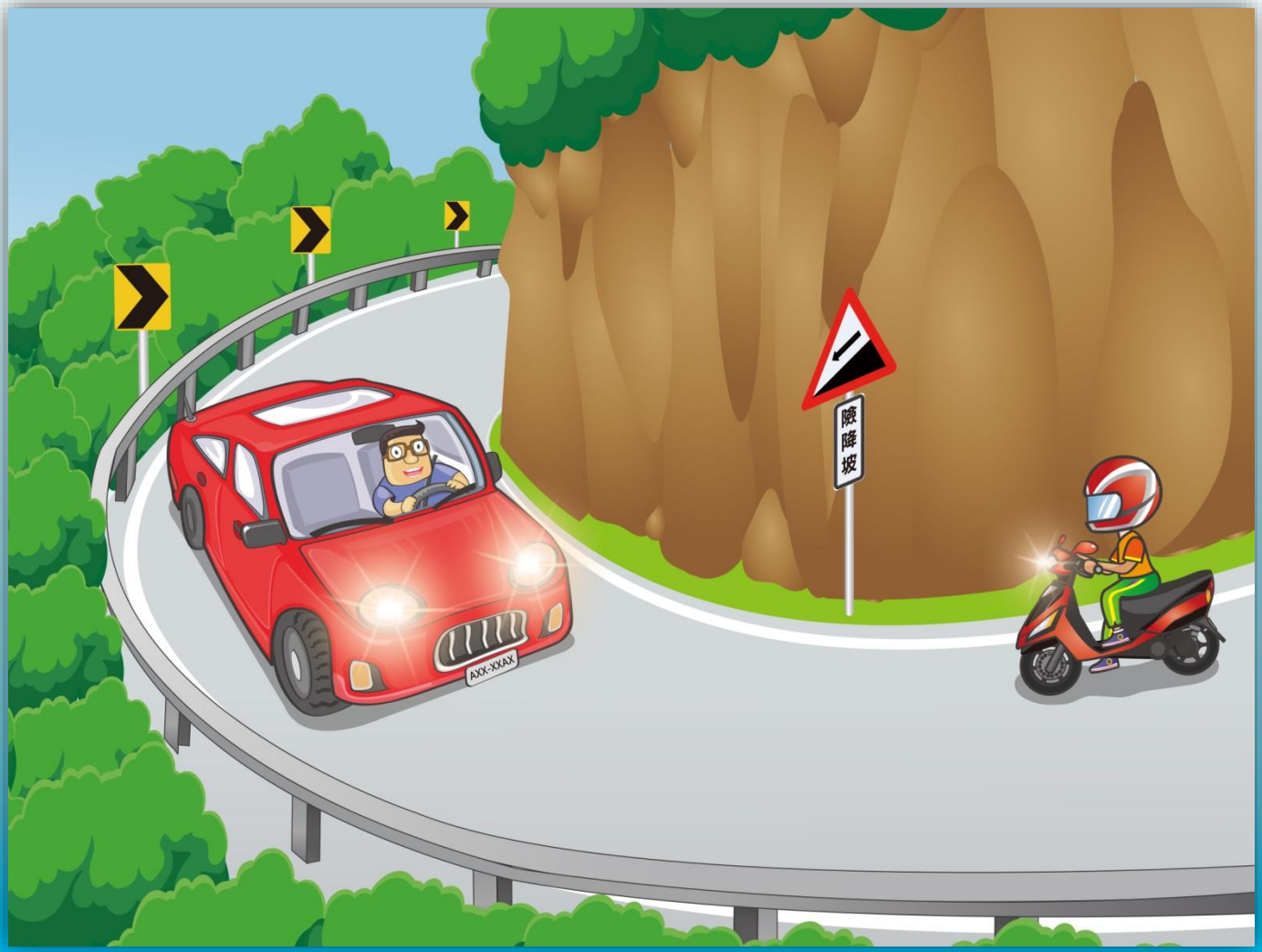

依據圖示，機車駕駛人應如何安全行駛？

（1）應讓外緣汽車優先通行。
（2）不需禮讓。
（3）按鳴喇叭後加速通行。

答案：1

49.

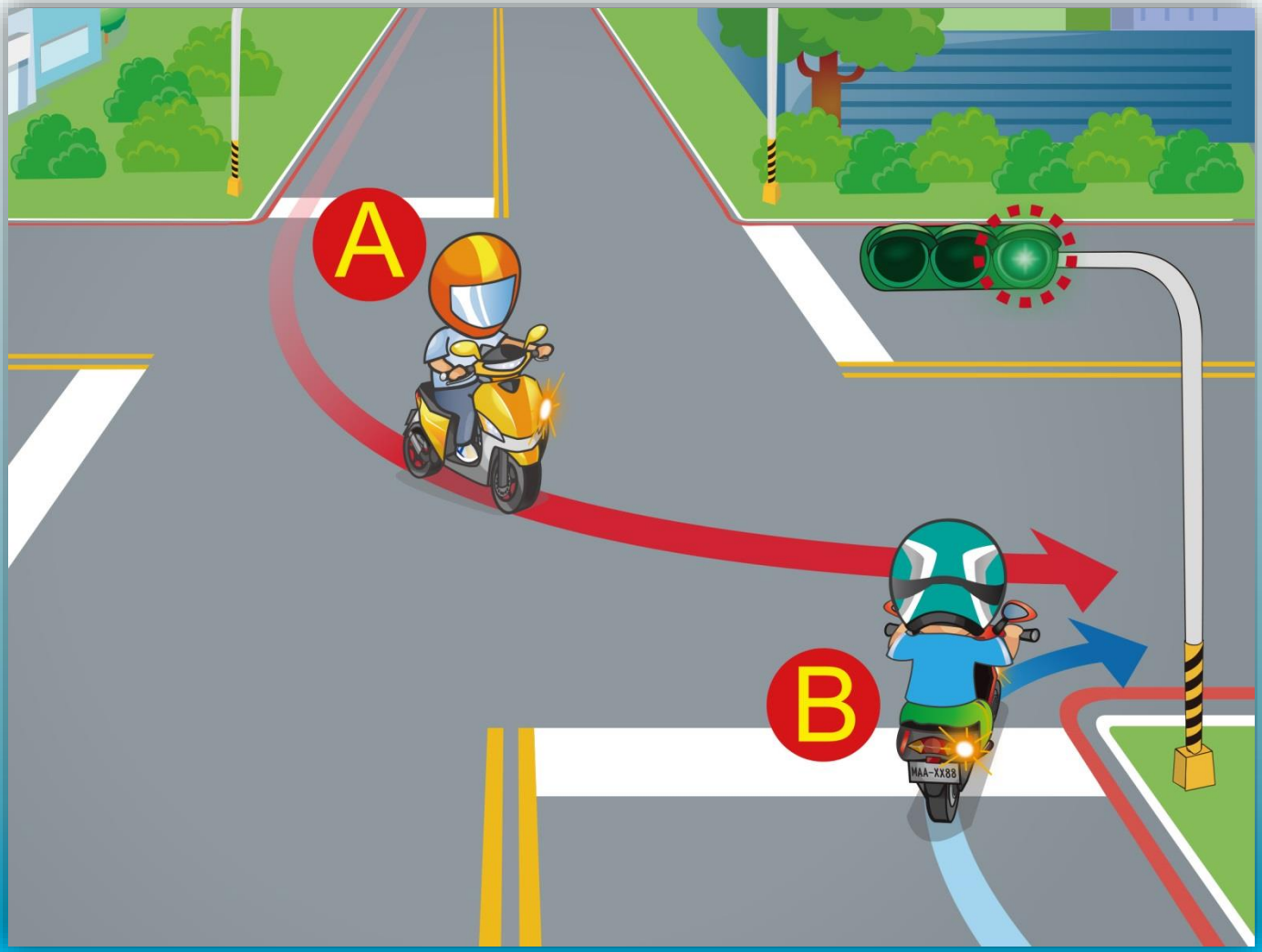

依據圖示，兩車進入同一車道，何者應該先行？

（1）B車先行。
（2）A車先行。
（3）搶先者即可先行。

答案：2

50.

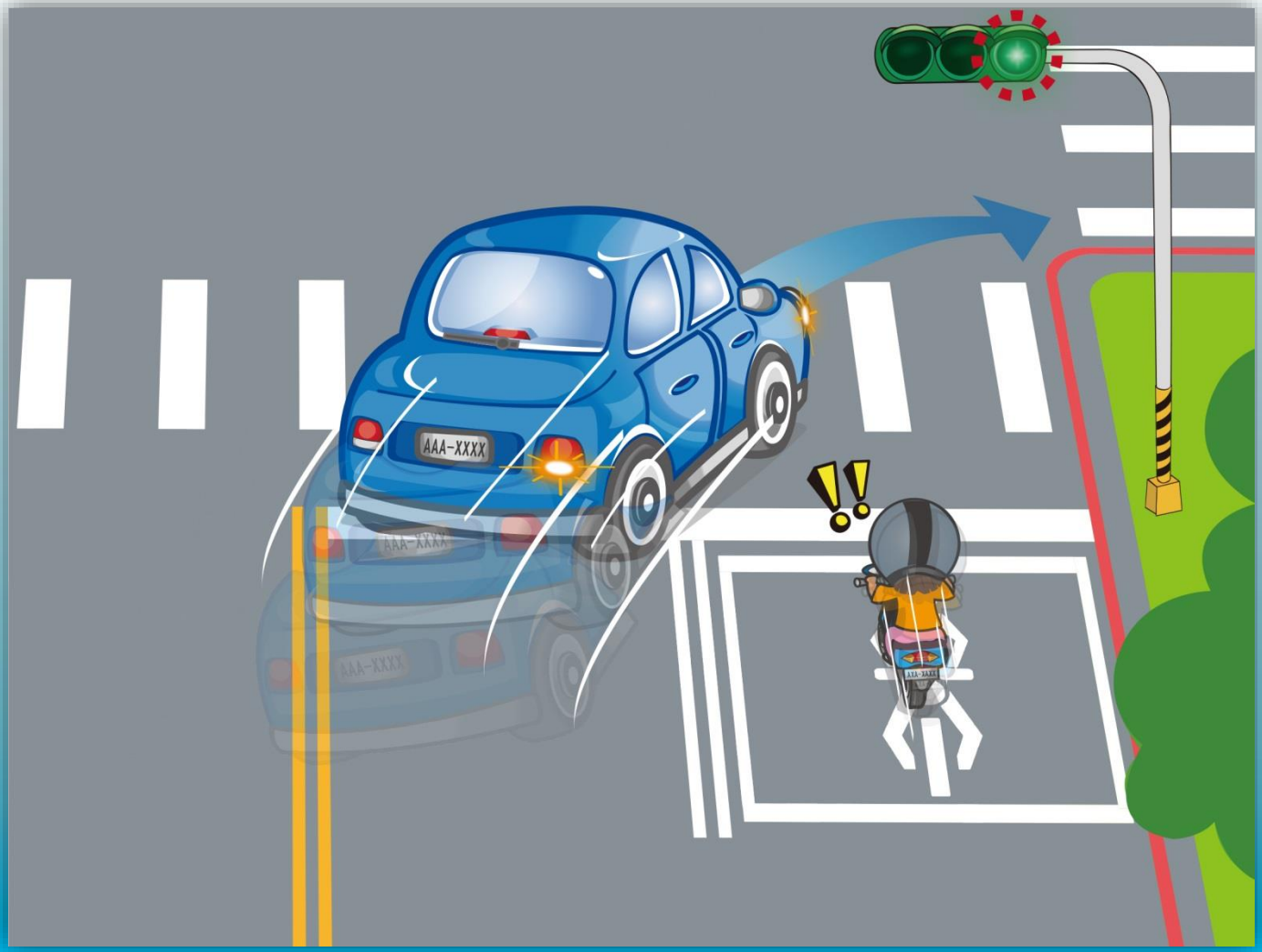

機車駕駛人行經路口處如何安全行駛較安全？

（1）按鳴喇叭後，直接從汽車右側超越。
（2）按鳴喇叭後，直接繞過汽車左側超越。
（3）減速慢行，注意違規車輛之動向。

答案：3

51.

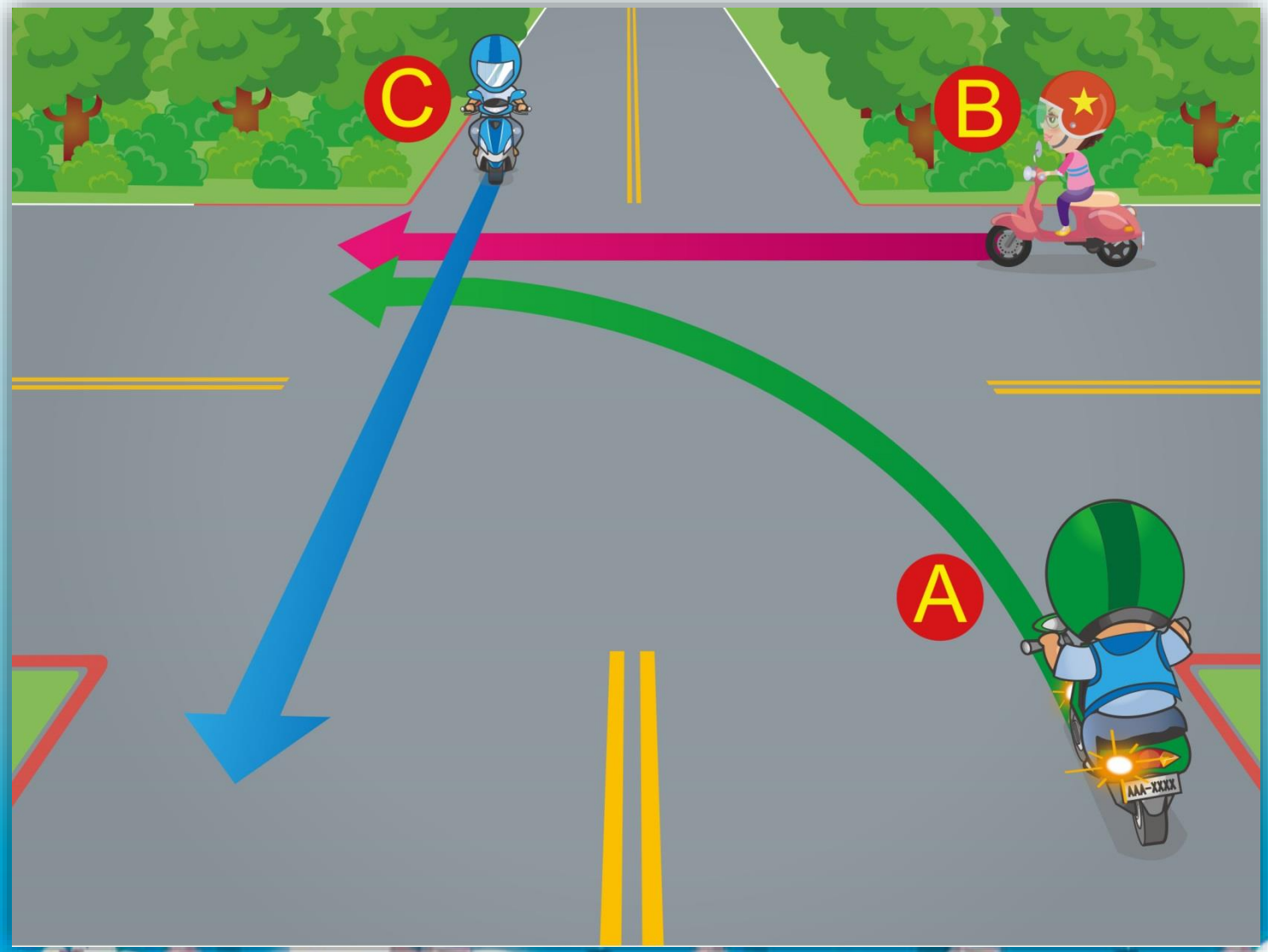

依據圖示，請排列優先路權的順序：

（1）A→B→C　（2）C→B→A　（3）B→C→A

答案：2

52.

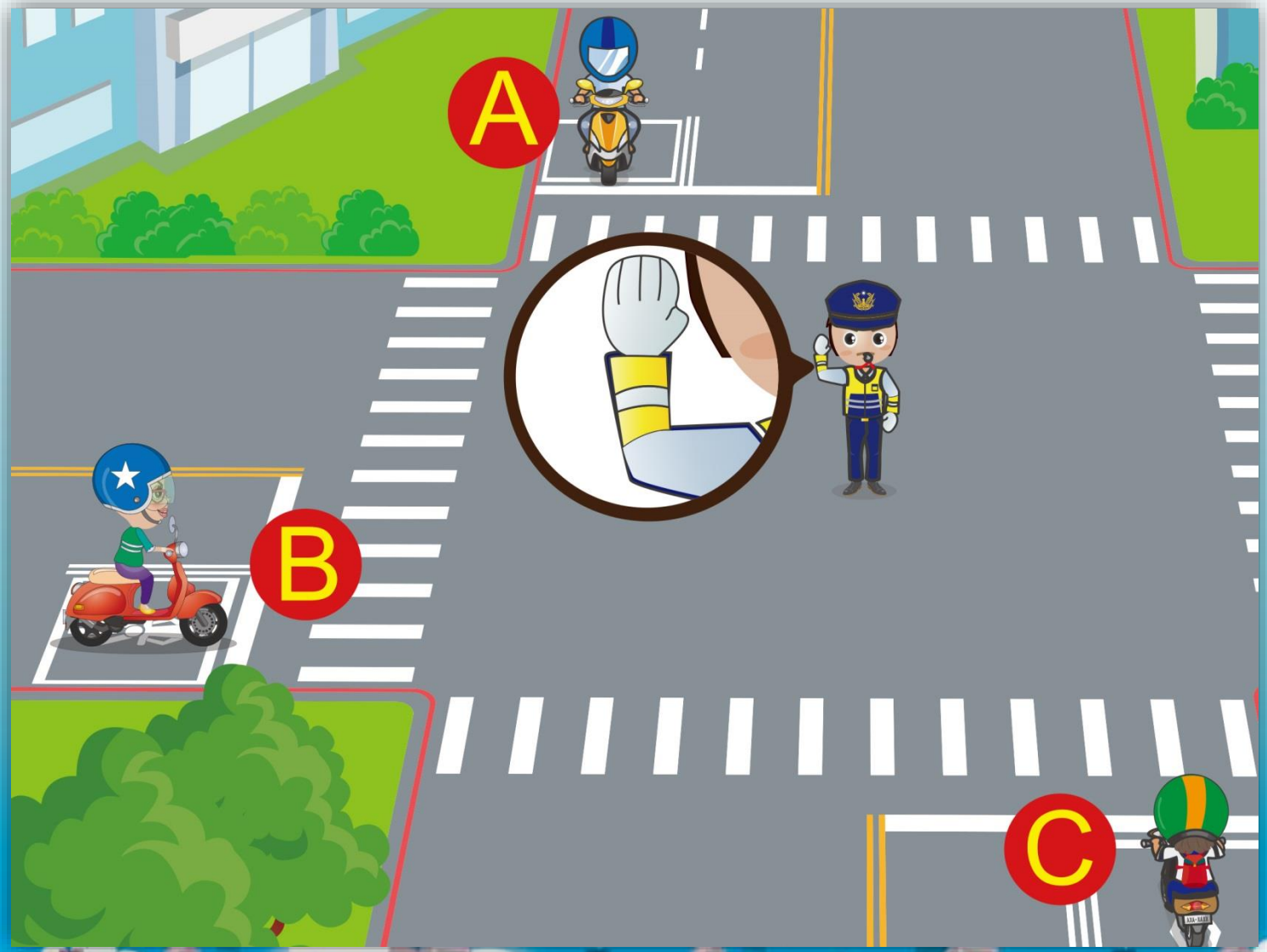

依據圖中警察手勢，哪輛機車應停止？

（1）A　（2）B　（3）C

答案：3

53.

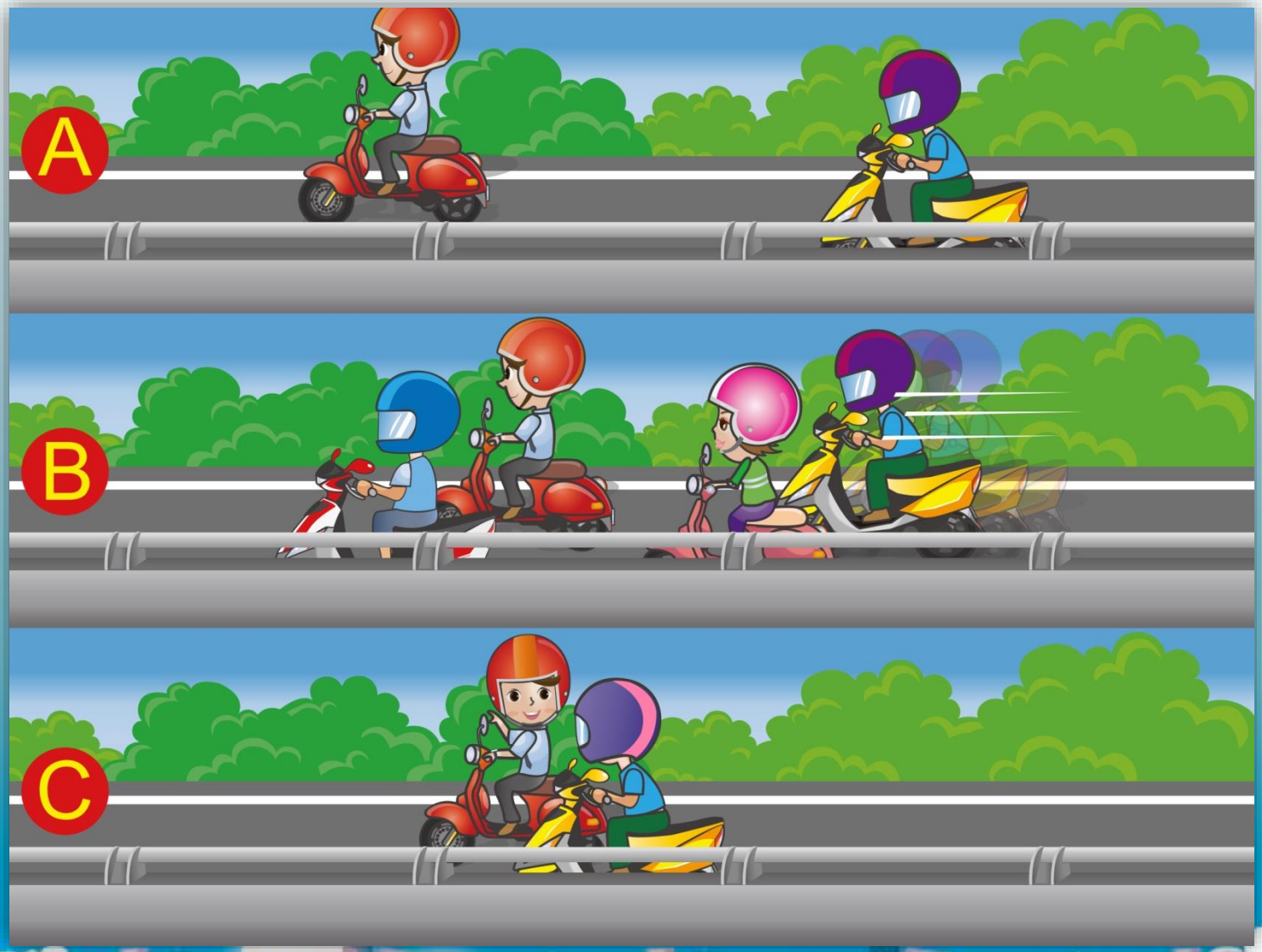

依據圖示，機車駕駛人應如何安全行駛？

(1)A　(2)B　(3)C

答案：1

54.

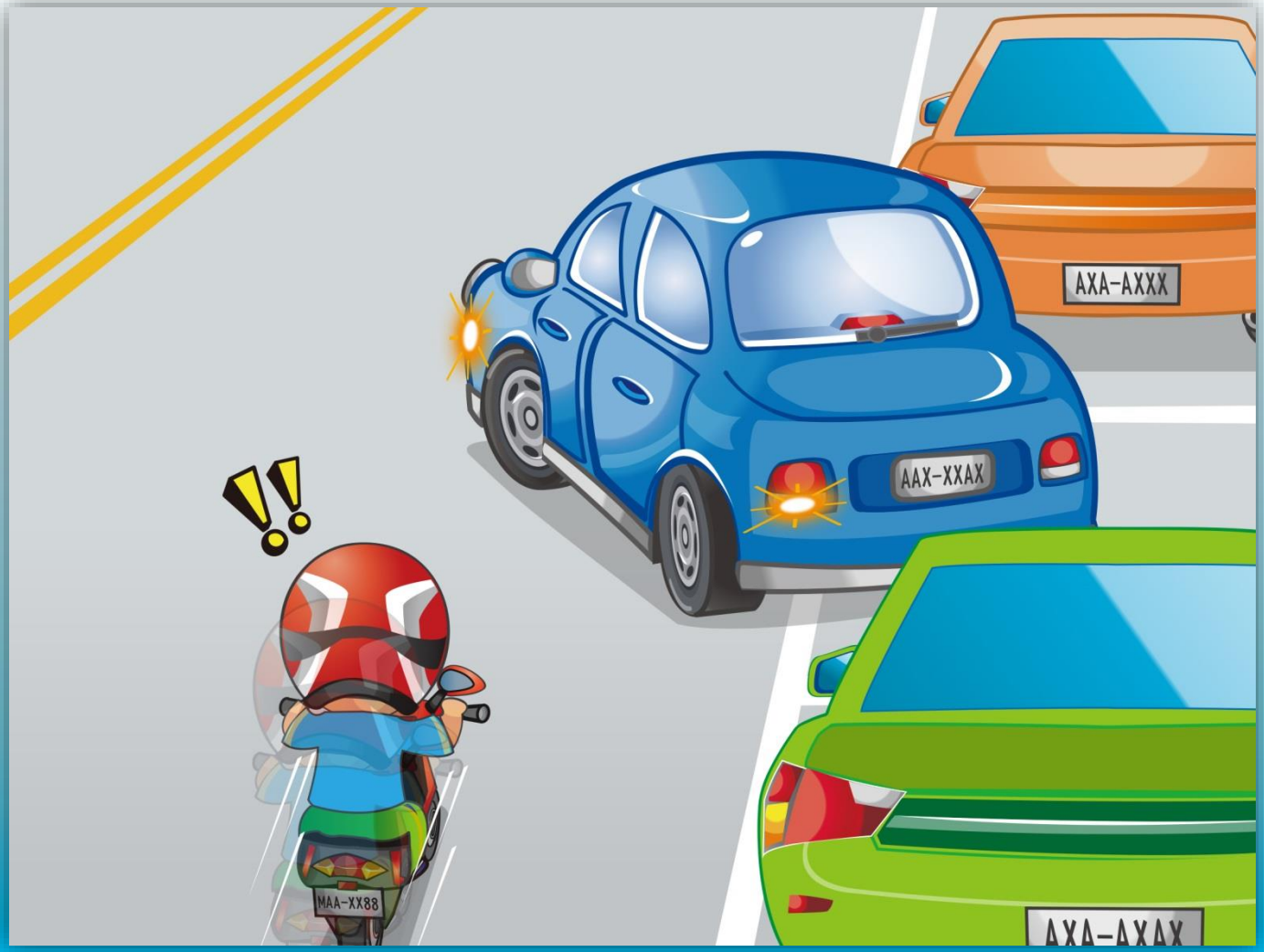

依據圖示，機車駕駛人應如何正確反應？

（1）猛按鳴喇叭後，加速從汽車左側超越。
（2）不要強行超越，應減速慢行並做隨時停車之準備。
（3）可直接利用對向車道超越汽車。

答案：2

55.

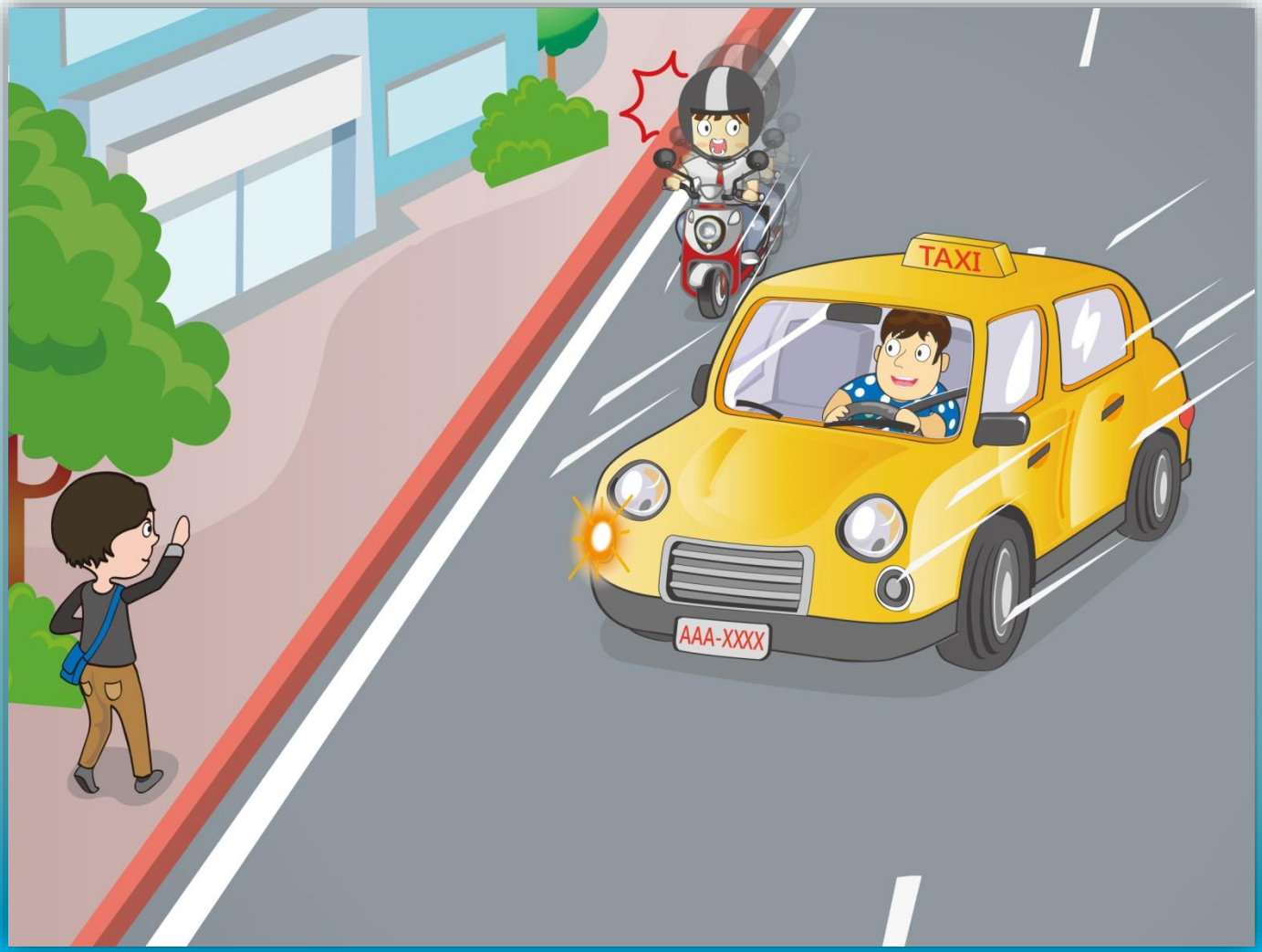

依據圖示，機車駕駛人應如何處理？

（1）預作隨時煞停之準備。
（2）減速慢行並注意計程車之動向。
（3）以上皆是。

答案：3

56.

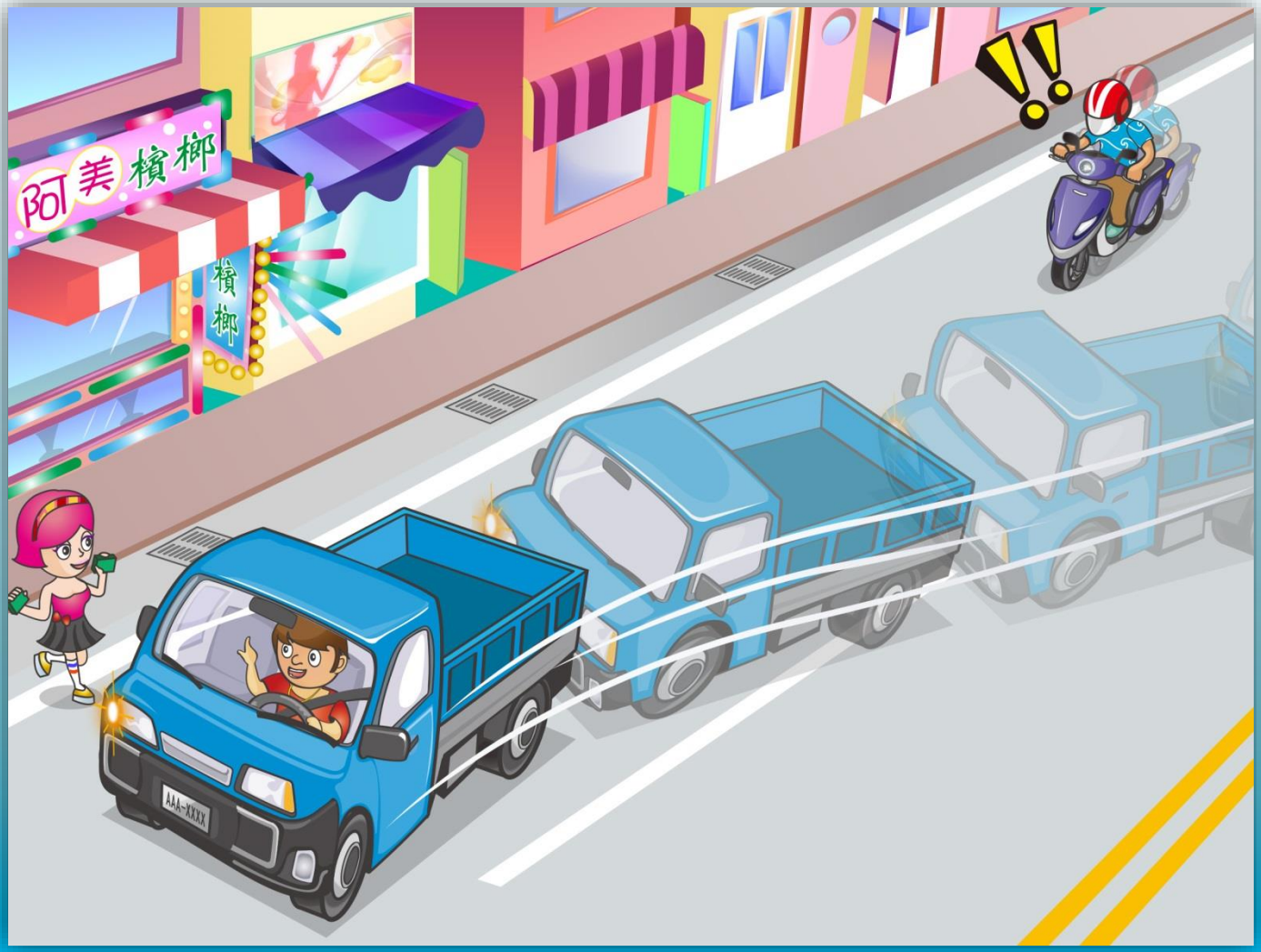

依據圖示，機車駕駛人應如何安全行駛？

（1）注意前方車輛動態，小心變換車道，減速通過。
（2）猛按喇叭，催促行駛。
（3）加速超車。

答案：1

57.

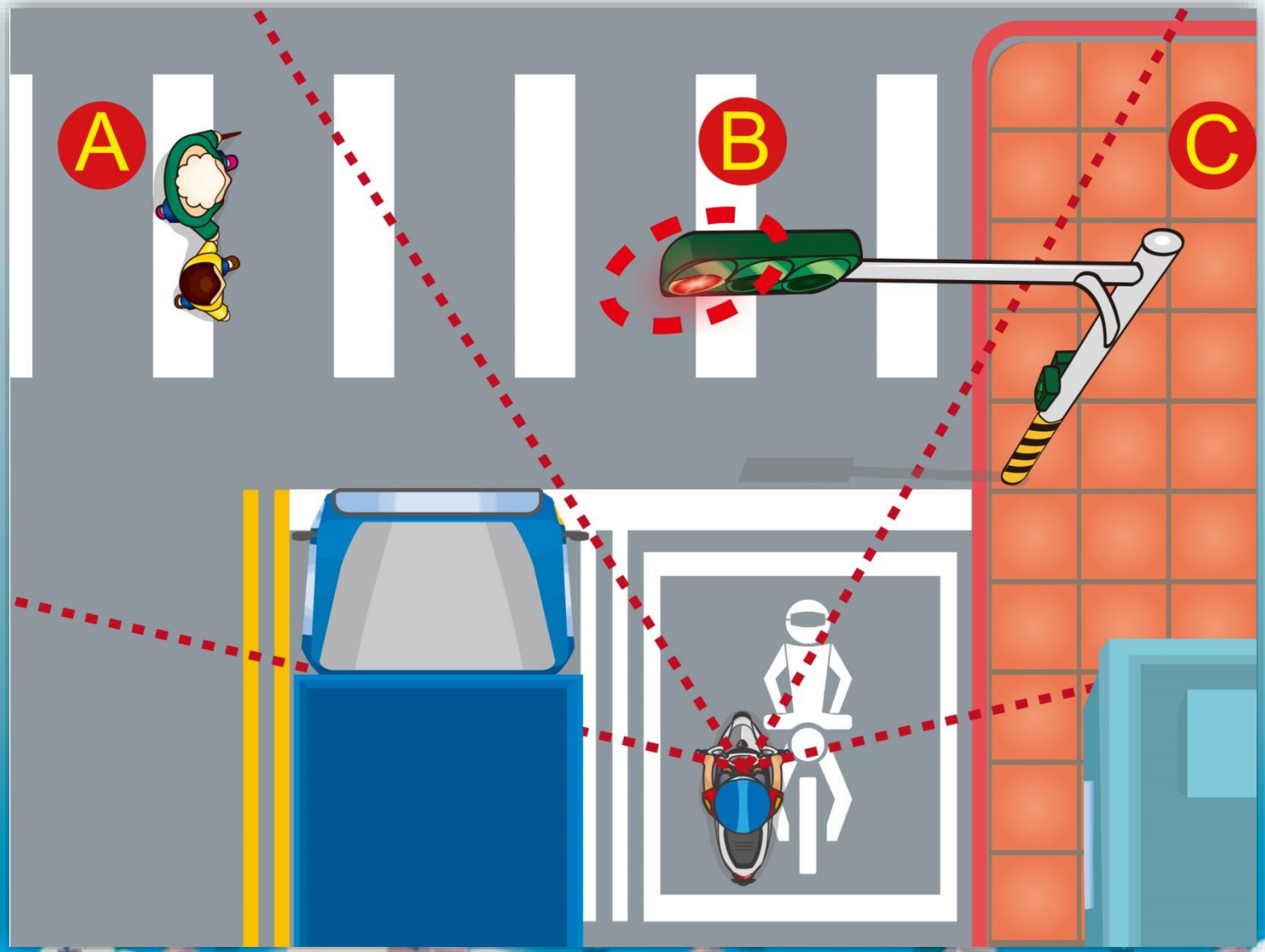

依據圖示，哪一區域對機車駕駛人潛藏道路風險？

（1）A　（2）B　（3）C

答案：1

58.

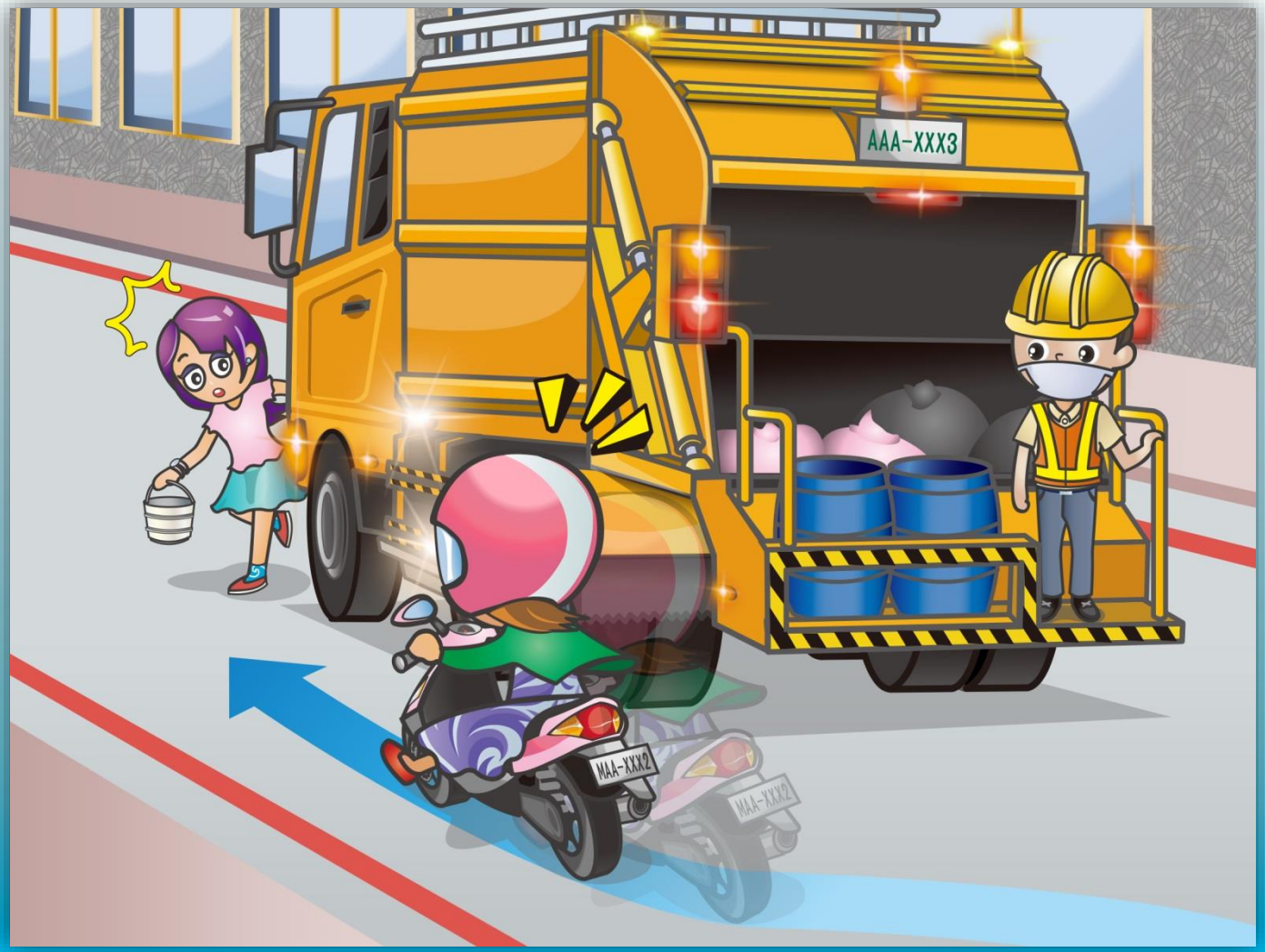

依據圖示，當機車駕駛人遇此情形，應該如何行駛？

（1）應減速慢行，小心通過。
（2）猛按喇叭，加速通過。
（3）維持原速行駛，變換燈光警告。

答案：1

59.

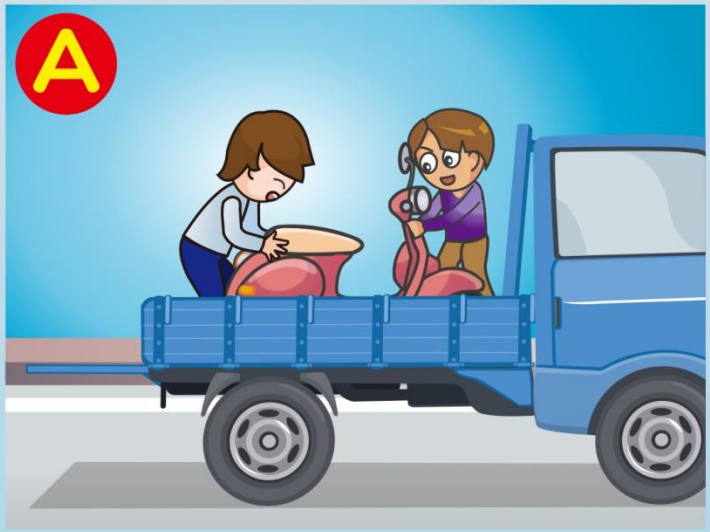

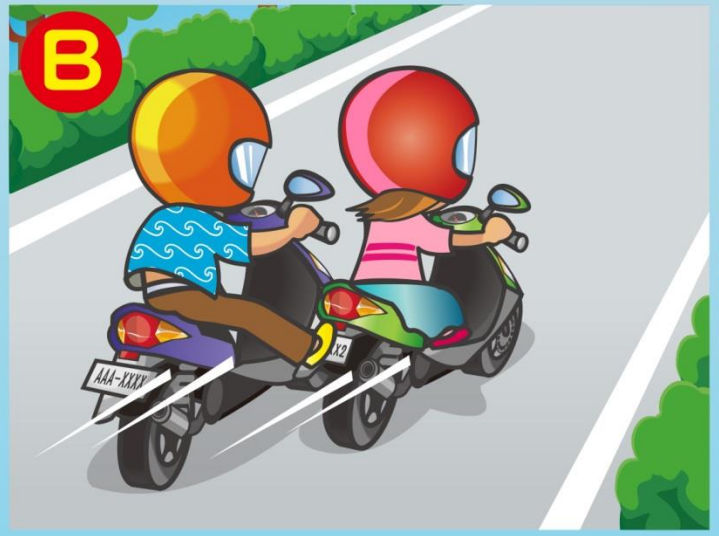

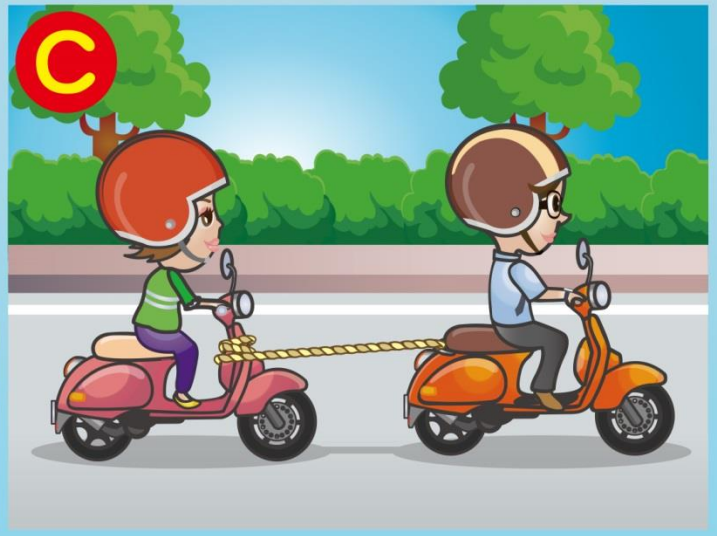

依據圖示，當機車故障時，駕駛人應該如何處理？

(1)A　(2)B　(3)C

答案：1

60.

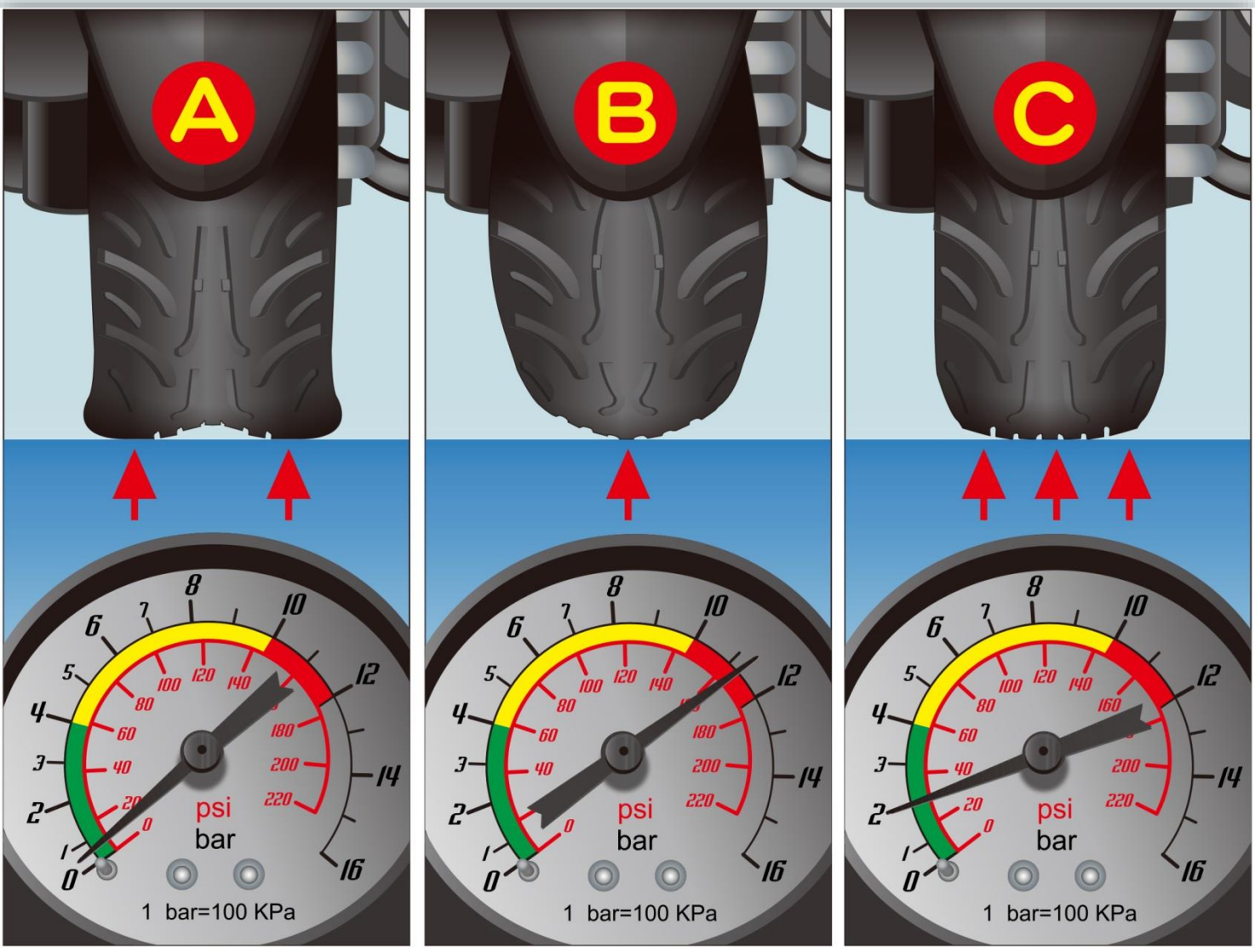

依據圖示，哪個輪胎之胎壓是正常的？

（1）A　（2）B　（3）C

答案：3